Series JBB/1

SET-1

कोड नं.
Code No. **32/1/1**

रोल नं.
Roll No

परीक्षार्थी कोड को उत्तर-पुस्तिका के मुख-पृष्ठ पर अवश्य लिखें।
Candidates must write the Code on the title page of the answer-book.

नोट	**Note**
(I) कृपया जाँच कर लें कि इस प्रश्न-पत्र में मुद्रित पृष्ठ **22** हैं।	(I) Please check that this question paper contains **22** printed pages.
(II) प्रश्न-पत्र में दाहिने हाथ की ओर दिए गए कोड नम्बर को छात्र उत्तर-पुस्तिका के मुख-पृष्ठ पर लिखें।	(II) Code number given on the right hand side of the question paper should be written on the title page of the answer-book by the candidate.
(III) कृपया जाँच कर लें कि इस प्रश्न-पत्र में **35** प्रश्न हैं।	(III) Please check that this question paper contains **35** questions.
(IV) **कृपया प्रश्न का उत्तर लिखना शुरू करने से पहले, उत्तर-पुस्तिका में प्रश्न का क्रमांक अवश्य लिखें।**	(IV) **Please write down the Serial Number of the question in the answer-book before attempting it.**
(V) इस प्रश्न-पत्र को पढ़ने के लिए 15 मिनट का समय दिया गया है। प्रश्न-पत्र का वितरण पूर्वाह्न में 10.15 बजे किया जाएगा। 10.15 बजे से 10.30 बजे तक छात्र केवल प्रश्न-पत्र को पढ़ेंगे और इस अवधि के दौरान वे उत्तर-पुस्तिका में कोई उत्तर नहीं लिखेंगे।	(V) 15 minute time has been allotted to read this question paper. The question paper will be distributed at 10.15 a.m. From 10.15 a.m. to 10.30 a.m., the students will read the question paper only and will not write any answer on the answer-book during this period.

सामाजिक विज्ञान

SOCIAL SCIENCE

निर्धारित समय : 3 घण्टे — *अधिकतम अंक : 80*

Time allowed : 3 hours — *Maximum marks : 80*

सामान्य निर्देश:

निम्नलिखित निर्देशों को बहुत सावधानी से पढ़िए और उनका पालन कीजिए:

(i) *प्रश्न-पत्र* ***चार*** *खंडों में विभाजित किया गया है –* ***क, ख, ग*** *एवं* ***घ*** *। इस प्रश्न-पत्र में प्रश्नों की संख्या* ***35*** *है। सभी प्रश्न अनिवार्य हैं।*

(ii) ***खंड क*** *में प्रश्न संख्या 1 से 20 तक अतिलघूत्तरीय प्रकार के प्रश्न हैं, प्रत्येक प्रश्न 1 अंक का है।*

(iii) ***खंड ख*** *में प्रश्न संख्या 21 से 28 तक लघूत्तरीय प्रकार के प्रश्न हैं। प्रत्येक प्रश्न 3 अंक का है। प्रत्येक प्रश्न का उत्तर लगभग 80 शब्दों में लिखिए।*

(iv) ***खंड ग*** *में प्रश्न संख्या 29 से 34 तक दीर्घ उत्तरीय प्रकार के प्रश्न हैं। प्रत्येक प्रश्न 5 अंक का है। प्रत्येक प्रश्न का उत्तर लगभग 120 शब्दों में लिखिए।*

(v) ***खंड घ*** *में प्रश्न संख्या 35 मानचित्र आधारित है, यह प्रश्न 6 अंक का है जो कि इतिहास से 35(a) - (दो अंक) तथा भूगोल 35(b) - (चार अंक) से संबंधित है।*

(vi) *उत्तर संक्षिप्त तथा बिंदुवार होना चाहिए और साथ ही उपरोक्त शब्द-सीमा का यथासंभव पालन कीजिए।*

(vii) *प्रश्न-पत्र में समग्र पर कोई विकल्प नहीं है। तथापि कुछ प्रश्नों में आंतरिक विकल्प दिए गए हैं। ऐसे प्रश्नों में से* ***केवल एक ही विकल्प का उत्तर*** *लिखिए।*

(viii) *मानचित्र को अपनी उत्तर-पुस्तिका के साथ नत्थी करें।*

(ix) *इसके अतिरिक्त, आवश्यकतानुसार, प्रत्येक खंड और प्रश्न के साथ यथोचित निर्देश दिए गए हैं।*

खंड–क

1. निम्नलिखित क्रांतियों में से किसे 'राष्ट्रवाद' की पहली अभिव्यक्ति कहा गया है? 1

A. फ्राँसीसी क्रांति

B. रूसी क्रांति

C. गौरवशाली क्रांति

D. उदारवादियों की क्रांति

2. 1859 का इनलैंड इमिग्रेशन एक्ट बागानों में काम करने वाले मजदूरों के लिए कष्टदायक क्यों था? 1

General Instructions :

Read the following instructions very carefully and strictly follow them :

*(i) Question paper comprises **four** sections – **A, B, C** and **D**. There are **35** questions in the question paper. All questions are compulsory.*

*(ii) **Section A** – Question No. 1 to 20 are very short answer type questions, carrying 1 mark each.*

*(iii) **Section B** – Question No. 21 to 28 are short answer type questions, carrying 3 marks each. Answer to each question should not exceed 80 words.*

*(iv) **Section C** – Question No. 29 to 34 are long answer type questions, carrying 5 marks each. Answer to each question should not exceed 120 words.*

*(v) **Section D** – Question No. 35 is map based carrying 6 marks with two parts 35(a) from History (2 marks) and 35(b) from Geography (4 marks).*

(vi) Answer should be brief and to the point also the above word limit be adhered to as far as possible.

(vii) There is no overall choice in the question paper. However, an internal choice has been provided in few questions. Only one of the choices in such questions have to be attempted.

(viii) Attach MAP along with your answer-book.

(ix) In addition to this, separate instructions are given with each section and question, wherever necessary.

SECTION - A

1. Which of the following revolutions is called as the first expression of 'Nationalism'? 1

A. French Revolution

B. Russian Revolution

C. Glorious Revolution

D. The Revolution of the liberals

2. Why was the Inland Emigration Act of 1859 troublesome for plantation workers? 1

3. 1878 में वर्नाक्यूलर प्रेस एक्ट क्यों लागू किया गया था? 1

अथवा

'गुलामगिरी' पुस्तक 1871 में ज्योतिबा फूले ने क्यों लिखी थी? 1

4. 'निषेधाधिकार' शब्द को परिभाषित कीजिए। 1

अथवा

'कार्डिंग' शब्द को परिभाषित कीजिए। 1

5. रिक्त स्थान की पूर्ति कीजिए।

चीनी बौद्ध प्रचारक 768–770 ई. के आस-पास हाथ की छपाई की तकनीक लेकर ——— आए। 1

अथवा

गुटेन्बर्ग ने 1448 तक अपना छापने का यंत्र मुकम्मल कर लिया। उसने जो पहली किताब छापी वह थी ———। 1

6. भारत में पांडुलिपियों को पढ़ना आसान क्यों नहीं था? निम्नलिखित में से सही विकल्प चुनिए : 1

A. पांडुलिपियाँ बहुत सस्ती थीं।

B. पांडुलिपियों का व्यापक उपयोग था।

C. पांडुलिपियाँ अंग्रेजी और हिन्दी में लिखी गई थीं।

D. पांडुलिपियाँ नाज़ुक होती थीं।

7. 'चैपमेन' किनको कहा जाता था? 1

A. पुस्तक बेचने वालों को

B. कागज बेचने वालों को

C. छापेखाने में काम करने वालों को

D. 'पैनी चैप बुक्स' बेचने वालों को

3. Why was the Vernacular Press Act passed in 1878? 1

Or

Why was 'Gulamgiri' book written by Jyotiba Phule in 1871? 1

4. Define the term 'Veto.' 1

Or

Define the term 'Carding.' 1

5. Fill in the blank.

Buddhist missionaries from China introduced hand-printing technology into _____ around A.D. 768-770. 1

Or

By 1448, Gutenberg perfected the system of printing. The first book he printed was the _____. 1

6. Why was reading of manuscript not easy in India? Choose the appropriate reason from the following options : 1

A. Manuscripts were highly cheap.

B. Manuscripts were widely spread out.

C. Manuscripts were written in English and Hindi.

D. Manuscripts were fragile.

7. Who were called 'Chapmen'? 1

A. Book seller

B. Paper seller

C. Workers of printing press

D. Seller of 'penny chap books'

8. रिक्त स्थानों को पूर्ण कीजिए। ½+½=1

संसाधनों के प्रकार	**उदाहरण**
A-?	जैव और अजैव
B-?	नवीकरण योग्य व अनवीकरण योग्य

9. भारत का सबसे प्राचीनतम कृत्रिम समुद्री पत्तन कौन सा है? 1

अथवा

भारत का सबसे गहरा, स्थल से घिरा व सुरक्षित समुद्री पत्तन कौन सा है? 1

10. कलपक्कम आणविक ऊर्जा संयंत्र निम्न में से किस राज्य में स्थित है? 1

A. गुजरात

B. ओडिशा

C. केरल

D. तमिलनाडु

11. स्तम्भ A और B में से सही विकल्प का चयन कीजिए। 1

A	**B**
(a) चन्द्रपुर तापीय ऊर्जा संयंत्र	(i) ओडिशा
(b) मयूरभंज लौह अयस्क की खान	(ii) अमरकंटक
(c) कलोल तेल क्षेत्र	(iii) गुजरात
(d) बॉक्साइट खदान	(iv) झारखण्ड

12. रिक्त स्थान की पूर्ति कीजिए :

_____ उद्योग का उपयोग हवाई जहाज बनाने में, बर्तन तथा तार बनाने में किया जाता है। 1

8. Fill in the blanks. ½+½=1

Types of Resources	**Examples**
A-?	Biotic and Abiotic
B-?	Renewable and non-renewable

9. Which is the oldest artificial sea port of India? 1

Or

Which is the deepest, landlocked and well protected sea port of India? 1

10. In which of the following States is Kalpakkam Nuclear Power Plant located? 1

A. Gujarat

B. Odisha

C. Kerala

D. Tamil Nadu

11. Choose the correct option from columns A and B. 1

A	**B**
(a) Chandrapur thermal power plant	(i) Odisha
(b) Mayurbhanj iron ore mines	(ii) Amarkantak
(c) Kalol oil fields	(iii) Gujarat
(d) Bauxite mines	(iv) Jharkhand

12. Fill in the blank :

_____ industry is used for manufacturing aircraft, utensils and wires. 1

13. श्रीलंका के जातीय समूह में निम्न में से कौन से प्रमुख हैं: 1

A. ईसाई व तमिल

B. बौद्ध व हिन्दू

C. सिंहली व तमिल

D. सिंहली व ईसाई

14. बेल्जियम में क्षेत्रीय अंतर एवं सांस्कृतिक विविधता की समस्या के समाधान हेतु उठाए गए किसी एक कदम का उल्लेख कीजिए। 1

15. आधुनिक लोकतांत्रिक व्यवस्थाएँ नियंत्रण और संतुलन बनाए रखती हैं। क्षैतिज सत्ता की साझेदारी के आधार पर सही विकल्प की पहचान कीजिए। 1

A. केंद्र सरकार, राज्य सरकार, स्थानीय निकाय।

B. विधायिका, कार्यपालिका, न्यायपालिका।

C. विभिन्न सामाजिक समूहों के मध्य।

D. विभिन्न दबाव समूहों के मध्य।

16. महिलाओं को घरेलू उत्पीड़न से बचाने के लिए कोई एक तरीका सुझाइए। 1

अथवा

भारत में विभिन्न समुदायों के बीच सांप्रदायिक सद्भाव बनाने का कोई एक तरीका सुझाएँ। 1

17. स्तम्भ A तथा स्तम्भ B में से गलत विकल्प का चयन कीजिए। 1

स्तम्भ A **व्यक्ति की श्रेणी**	**स्तम्भ B** **विकास के लक्ष्य/आकांक्षाएँ**
(a) भूमिहीन ग्रामीण मजदूर	(i) काम करने के अधिक दिन तथा बेहतर मजदूरी
(b) पंजाब के समृद्ध किसान	(ii) सिंचाई के लिए अतिरिक्त साधनों की उपलब्धता
(c) किसान जो खेती के लिए केवल वर्षा पर निर्भर हैं	(iii) किसानों को उनकी उपज के लिए ज्यादा समर्थन मूल्य
(d) भूस्वामी परिवार की एक ग्रामीण महिला	(iv) नियमित नौकरी और बेहतर मजदूरी अपनी आय बढ़ाने के लिए

13. Which one of the following is a major caste group of Sri Lanka : 1

A. Christian and Tamil

B. Buddhist and Hindu

C. Sinhali and Tamil

D. Sinhali and Christian

14. State any one step taken in Belgium to rule out the problem of regional differences and cultural diversities. 1

15. Modern democracies maintain check and balance system. Identify the correct option based on the horizontal power sharing arrangement. 1

A. Central government, state government, local bodies.

B. Legislature, executive, judiciary.

C. Among different social groups.

D. Among different pressure groups.

16. Suggest any one way to protect women from domestic oppression. 1

Or

Suggest any one way to create communal harmony among various communities of India. 1

17. Choose the incorrect option from column A and column B. 1

Column A **Category of person**	**Column B** **Developmental goals/Aspirations**
(a) Landless rural labourers	(i) More days of work and better wages
(b) Prosperous farmers from Punjab	(ii) Availability of other sources of irrigation
(c) Farmers who depend only on rain for growing crops	(iii) Assured a higher support prices for their crops
(d) A rural woman from a land owning family	(iv) Regular job and high wages to increase her income

18. तालिका का अध्ययन कीजिए तथा नीचे दिए प्रश्न का उत्तर लिखिए। 1

हरियाणा, केरल और बिहार के कुछ तुलनात्मक आँकड़े			
राज्य	शिशु मृत्यु दर प्रति 1,000 व्यक्ति (2016)	साक्षरता दर % (2011)	निवल उपस्थिति अनुपात (प्रति 100 व्यक्ति) उच्चतर (आयु 14 तथा 15 वर्ष) 2013-14
हरियाणा	33	82	61
केरल	10	94	83
बिहार	38	62	43

स्रोत : आर्थिक सर्वेक्षण, 2017–18 वॉल्यूम 2, भारत सरकार, राष्ट्रीय नमूना सर्वेक्षण संगठन (रिपोर्ट संख्या 575)

प्रश्न : केरल की तुलना में किस राज्य की शिशु मृत्यु दर सबसे अधिक है?

19. अर्ध ग्रामीण क्षेत्रों में रोजगार सृजन के लिए कोई एक तरीका सुझाइए। 1

20. सकल घरेलू उत्पाद की गणना किस प्रकार की जाती है? 1

अथवा

सार्वजनिक क्षेत्रक, निजी क्षेत्रक से किस प्रकार भिन्न है? 1

खंड–ख

21. दिए गए स्रोत को पढ़िए और नीचे दिए गए प्रश्नों के उत्तर लिखिए :

स्रोत : **शहरों में आंदोलन**

आंदोलन की शुरुआत शहरी मध्यवर्ग की हिस्सेदारी के साथ हुई। हज़ारों विद्यार्थियों ने स्कूल–कॉलेज छोड़ दिए। हेडमास्टरों और शिक्षकों ने इस्तीफ़े सौंप दिए। वकीलों ने मुक़दमे लड़ना बंद कर दिया। मद्रास के अलावा ज़्यादातर प्रांतों में परिषद् चुनावों का बहिष्कार किया गया। मद्रास में ग़ैर–ब्राह्मणों द्वारा बनाई गई जस्टिस पार्टी का मानना था कि काउंसिल में प्रवेश के ज़रिए उन्हें वे अधिकार मिल सकते हैं जो सामान्य रूप से केवल ब्राह्मणों को मिल पाते हैं इसलिए इस पार्टी ने चुनावों का बहिष्कार नहीं किया।

18. Study the table and answer the question given below. 1

Some comparative data on Haryana, Kerala and Bihar			
State	Infant Mortality Rate per 1,000 live births (2016)	Literacy Rate % 2011	Net Attendance Ratio (per 100 persons) secondary stage (age 14 and 15 years) 2013-14
Haryana	33	82	61
Kerala	10	94	83
Bihar	38	62	43

Sources : Economic Survey, 2017-18 Vol. 2, Government of India; National Sample Survey Organisation (Report No. 575)

Question : In comparison to Kerala which state has the highest infant mortality rate.

19. Suggest any one way to create employment in semi-rural areas. 1

20. How is GDP calculated? 1

Or

How is Public sector different from Private sector? 1

Section-B

21. Read the source given below and answer the questions that follows:

Source : **The Movement in the Towns**

The movement started with middle-class participation in the cities. Thousands of students left government-controlled schools and colleges, headmasters and teachers resigned, and lawyers gave up their legal practices. The council elections were boycotted in most provinces except Madras, where the Justice Party, the party of the non-Brahmans, felt that entering the council was one way of gaining some power–something that usually only Brahmans had access to.

आर्थिक मोर्चे पर असहयोग का असर और भी ज़्यादा नाटकीय रहा। विदेशी सामानों का बहिष्कार किया गया, शराब की दुकानों की **पिकेटिंग** की गई, और विदेशी कपड़ों की होली जलाई जाने लगी। 1921 से 1922 के बीच विदेशी कपड़ों का आयात आधा रह गया था। उसकी क़ीमत 102 करोड़ से घटकर 57 करोड़ रह गई। बहुत सारे स्थानों पर व्यापारियों ने विदेशी चीजों का व्यापार करने या विदेशी व्यापार में पैसा लगाने से इनकार कर दिया। जब बहिष्कार आंदोलन फैला और लोग आयातित कपड़े को छोड़कर केवल भारतीय कपड़े पहनने लगे तो भारतीय कपड़ा मिलों और हथकरघों का उत्पादन भी बढ़ने लगा।

21.1 परिषद् चुनावों के बहिष्कार के संबंध में 'जस्टिस पार्टी' की भूमिका को स्पष्ट कीजिए। 1

21.2 'आर्थिक मोर्चे पर असहयोग आंदोलन' का असर नाटकीय क्यों रहा? 1

21.3 'विदेशी कपड़ा व्यापार' पर 'बहिष्कार' आंदोलन से पड़े प्रभाव को स्पष्ट कीजिए। 1

22. अठारहवीं सदी के आखिरी दशक में ब्रिटेन की तेजी से बढ़ती हुई आबादी के किन्हीं तीन प्रभावों को स्पष्ट कीजिए। 1×3=3

अथवा

उन्नीसवीं सदी की शुरुआत में भारत के कपड़ा निर्यात में कमी क्यों आने लगी? किन्हीं तीन कारणों को स्पष्ट कीजिए। 1×3=3

23. संसाधनों के विवेकपूर्ण उपयोग के महत्त्व का वर्णन कीजिए। 3

अथवा

संसाधन नियोजन के विविध सोपानों का वर्णन कीजिए। 3

24. ''सक्षम परिवहन के साधन देश के तीव्र विकास हेतु पूर्व अपेक्षित हैं।'' इस कथन की उदाहरणों सहित पुष्टि कीजिए। 3

The effects of non-cooperation on the economic front were more dramatic. Foreign goods were boycotted, liquor shops **picketed**, and foreign cloth burnt in huge bonfires. The import of foreign cloth halved between 1921 and 1922, its value dropping from Rs. 102 crore to Rs. 57 crore. In many places merchants and traders refused to trade in foreign goods or finance foreign trade. As the boycott movement spread, and people began discarding imported clothes and wearing only Indian ones, production of Indian textile mills and handlooms went up.

21.1 Explain the role of 'Justice Party' in boycotting of council elections. 1

21.2 How was the effects of 'non-cooperation on the economic front' dramatic? 1

21.3 Explain the effect of 'Boycott' movement on 'foreign textile trade.' 1

22. Explain any three effects of population growth in England in the late eighteenth century. 1×3=3

Or

Why did the export of Indian textile decline at the beginning of the nineteenth century? Explain any three reasons. 1×3=3

23. Describe the importance of judicious use of resources. 3

Or

Describe the different steps of 'resource planning.' 3

24. "Efficient means of transport are pre-requisites for fast development of the country." Support the statement with examples. 3

25. 'संघीय शासन' की किन्हीं तीन विशेषताओं का वर्णन कीजिए। 1×3=3

अथवा

'एकात्मक शासन' की किन्हीं तीन विशेषताओं का वर्णन कीजिए। 1×3=3

26. भारतीय संविधान में वर्णित 'धर्मनिरपेक्षता' के किन्हीं तीन लक्षणों का उल्लेख कीजिए। 1×3=3

अथवा

भारतीय राजनीति में 'जातिवाद' की प्रमुख समस्याओं का उल्लेख कीजिए। 1×3=3

27. शरीर द्रव्यमान सूचकांक (बी.एम.आई.) को बनाए रखने के लिए कोई तीन संतुलित उपाय सुझाइये। 1×3=3

28. ''तृतीयक क्षेत्रक की गतिविधियाँ, प्राथमिक एवं द्वितीयक क्षेत्रकों के विकास में सहायता करती हैं।'' इस कथन का मूल्यांकन कीजिए। 3

अथवा

''विकास की प्रारंभिक अवस्थाओं में 'प्राथमिक क्षेत्रक' ही आर्थिक सक्रियता का सबसे महत्त्वपूर्ण क्षेत्रक रहा है।'' इस कथन का मूल्यांकन कीजिए। 3

खंड–ग

29. यूरोप में उन्नीसवीं सदी के शुरुआती दशकों में राष्ट्रीय एकता के विचार उदारवाद से किस प्रकार जुड़े थे? स्पष्ट कीजिए। 5

अथवा

यूनान के स्वतंत्रता संग्राम ने किस प्रकार यूरोप के शिक्षित अभिजात वर्ग में राष्ट्रीय भावनाओं का संचार किया? व्याख्या कीजिए। 5

30. कृषि को भारतीय अर्थव्यवस्था की रीढ़ क्यों कहा जाता है? स्पष्ट कीजिए। 5

25. Describe any three features of 'federal government.' 1×3=3

Or

Describe any three features of 'unitary government.' 1×3=3

26. Mention any three features of 'secularism' described in the Indian Constitution. 1×3=3

Or

Mention the problem of 'Casteism' in Indian politics. 1×3=3

27. Suggest any three ways to maintain Body Mass Index (BMI). 1×3=3

28. "Tertiary sector activities help in the development of the primary and secondary sectors." Evaluate the statement. 3

Or

" 'Primary sector' was the most important sector of economic activity at initial stages of development." Evaluate the statement. 3

Section-C

29. How did ideas of national unity in early nineteenth century Europe allied to the ideology of liberalism? Explain. 5

Or

How did Greek war of independence mobilise nationalist feelings among the educated elite across Europe? Explain. 5

30. Why is agriculture called the backbone of Indian economy? Explain. 5

31. राजनीतिक दल के किन्हीं पाँच कार्यों का वर्णन कीजिए। 1×5=5

32. 'लोकतांत्रिक शासन व्यवस्था शासन की अन्य व्यवस्थाओं से बेहतर है।' उदाहरणों सहित इस कथन की पुष्टि कीजिए। 5

33. ''बैंक, देश के आर्थिक विकास में महत्त्वपूर्ण भूमिका निभाते हैं।'' कथन की उदाहरणों सहित पुष्टि कीजिए। 5

अथवा

''ऋण कभी-कभी कर्जदारों को ऐसी परिस्थिति में धकेल देता है जहाँ से निकलना काफी कष्टदायक होता है।'' कथन की उदाहरणों सहित पुष्टि कीजिए। 5

34. नीचे दिए गए स्रोतों को पढ़िए और उनके नीचे दिए प्रश्नों के उत्तर लिखिए:

स्रोत क – अन्तरदेशीय उत्पादन

बीसवीं शताब्दी के मध्य तक उत्पादन मुख्यतः देशों की सीमाओं के अंदर ही सीमित था। इन देशों की सीमाओं को लांघने वाली वस्तुओं में केवल कच्चा माल, खाद्य पदार्थ और तैयार उत्पाद ही थे। भारत जैसे उपनिवेशों से कच्चा माल एवं खाद्य पदार्थ निर्यात होते थे और तैयार वस्तुओं का आयात होता था। व्यापार ही दूरस्थ देशों को आपस में जोड़ने का मुख्य जरिया था। यह बड़ी कंपनियाँ थीं, जिन्हें **बहुराष्ट्रीय कंपनियाँ** कहते हैं।

स्रोत ख – विदेशी व्यापार और बाज़ारों का एकीकरण

सरल शब्दों में कहा जाए, तो विदेश व्यापार घरेलू बाज़ारों अर्थात् अपने देश के बाज़ारों से बाहर के बाज़ारों में पहुँचने के लिए उत्पादकों को एक अवसर प्रदान करता है। उत्पादक केवल अपने देश के बाज़ारों में ही अपने उत्पाद नहीं बेच सकते हैं, बल्कि विश्व के अन्य देशों के बाज़ारों में भी प्रतिस्पर्धा कर सकते हैं। इसी प्रकार, दूसरे देशों में उत्पादित वस्तुओं के आयात से खरीददारों के समक्ष उन वस्तुओं के घरेलू उत्पादन के अन्य विकल्पों का विस्तार होता है।

31. Describe any five functions of political party. 1×5=5

32. 'Democratic system is better than any other form of governments.' Support the statement with examples. 5

33. "Bank plays an important role in the economic development of the country." Support the statement with examples. 5

Or

"Credit sometimes pushes the borrower into a situation from which recovery is very painful." Support the statement with examples. 5

34. Read the sources given below and answer the questions that follow :

Source A - Production across countries

Until the middle of the twentieth century, production was largely organised within countries. What crossed the boundaries of these countries were raw material, food stuff and finished products. Colonies such as India exported raw materials and food stuff and imported finished goods. Trade was the main channel connecting distant countries. This was before large companies called multinational corporations (MNCs) emerged on the scene.

Source B - Foreign trade and integration of markets

Foreign trade creates an opportunity for the producers to reach beyond the domestic markets, i.e., markets of their own countries. Producers can sell their produce not only in markets located within the country but can also compete in markets located in other countries of the world. Similarly, for the buyers, import of goods produced in another country is one way of expanding the choice of goods beyond what is domestically produced.

स्रोत ग – भारत में वैश्वीकरण का प्रभाव

वैश्वीकरण और उत्पादकों – स्थानीय एवं विदेशी दोनों, के बीच वृहतर प्रतिस्पर्धा से उपभोक्ताओं, विशेषकर शहरी क्षेत्र में धनी वर्ग के उपभोक्ताओं को लाभ हुआ है। इन उपभोक्ताओं के समक्ष पहले से अधिक विकल्प हैं और वे अब अनेक उत्पादों की उत्कृष्ट गुणवत्ता और कम कीमत से लाभान्वित हो रहे हैं। परिणामतः ये लोग पहले की तुलना में आज अपेक्षाकृत उच्चतर जीवन स्तर का आनन्द ले रहे हैं। उत्पादकों और श्रमिकों पर वैश्वीकरण का एकसमान प्रभाव नहीं पड़ा है।

स्रोत क – अन्तरदेशीय उत्पादन

34.1 बहुराष्ट्रीय कंपनियाँ किस प्रकार संसार के देशों को जोड़ रही हैं? 1

स्रोत ख – विदेशी व्यापार और बाज़ारों का एकीकरण

34.2 विदेशी व्यापार किस प्रकार देशों को जोड़ने का प्रमुख मार्ग है? 2

स्रोत ग – भारत में वैश्वीकरण का प्रभाव

34.3 वैश्वीकरण किस प्रकार उपभोक्ताओं के लिए लाभकारी है? 2

खंड–घ

मानचित्र कौशल आधारित प्रश्न

35. (a) दो लक्षण 'A' और 'B' दिए गए भारत के राजनीतिक रेखा–मानचित्र में अंकित किए गए हैं। इन लक्षणों को निम्नलिखित जानकारी की सहायता से पहचानिए और उनके सही नाम मानचित्र पर खींची गई रेखाओं पर लिखिए। 1×2=2

(A) वह स्थान जहाँ भारतीय राष्ट्रीय कांग्रेस का अधिवेशन हुआ।

(B) वह स्थान जहाँ से नील की खेती करने वाले किसानों का आंदोलन प्रारंभ हुआ।

Source C - Impact of globalisation in India

Globalisation and greater competition among producers – both local and foreign producers – has been of advantage to consumers, particularly the well-off sections in the urban areas. There is greater choice before these consumers who now enjoy improved quality and lower prices for several products. As a result, these people today, enjoy much higher standards of living than was possible earlier.

Source A - Production across countries

34.1 How are MNCs a major force in connecting the countries of the world? 1

Source B - Foreign trade and integration of markets

34.2 How does foreign trade become a main channel in connecting countries? 2

Source C - Impact of globalisation in India

34.3 How is globalisation beneficial for consumers? 2

Section-D
Map Skill Based Question

35. (a) Two features 'A' and 'B' are marked on the given political outline map of India. Identify these features with the help of the following informations and write their correct names on the lines marked near them. 1×2=2

(A) The place where the Indian National Congress Session was held.

(B) The place where the movement of Indigo planters was started.

(b) इसी दिए गए भारत के राजनीतिक रेखा–मानचित्र में निम्नलिखित में से किन्हीं **चार** को उपयुक्त चिह्नों से दर्शाइए और उनके नाम लिखिए। 1×4=4

(i) सरदार सरोवर	बाँध
(ii) भिलाई	लोहा और इस्पात संयंत्र
(iii) पुणे	सॉफ्टवेयर टेक्नोलॉजी पार्क
(iv) कोच्चि	प्रमुख समुद्री पत्तन
(v) इंदौर	सूती वस्त्र उद्योग
(vi) नरोरा	आणविक ऊर्जा संयंत्र

नोट : निम्नलिखित प्रश्न **केवल दृष्टिबाधित परीक्षार्थियों के लिए** प्रश्न संख्या 35 के स्थान पर हैं। किन्हीं **छः** प्रश्नों के उत्तर लिखने हैं।

35.1 उस राज्य का नाम लिखिए, जहाँ भारतीय राष्ट्रीय कांग्रेस ने अपना अधिवेशन 1920 में आयोजित किया। 1

35.2 उस राज्य का नाम लिखिए, जहाँ से नील की खेती करने वाले किसानों का आंदोलन प्रारंभ हुआ। 1

35.3 उस राज्य का नाम लिखिए, जहाँ जलियांवाला बाग घटना घटित हुई। 1

35.4 उस राज्य का नाम लिखिए, जहाँ सरदार सरोवर बाँध स्थित है। 1

35.5 उस राज्य का नाम लिखिए, जहाँ भिलाई लोहा और इस्पात संयंत्र स्थित है। 1

35.6 उस राज्य का नाम लिखिए, जहाँ पुणे सॉफ्टवेयर टेक्नोलॉजी पार्क स्थित है। 1

35.7 उस राज्य का नाम लिखिए, जहाँ कोच्चि 'समुद्री पत्तन' स्थित है। 1

35.8 उस राज्य का नाम लिखिए, जहाँ इंदौर सूती वस्त्र उद्योग स्थित है। 1

(b)

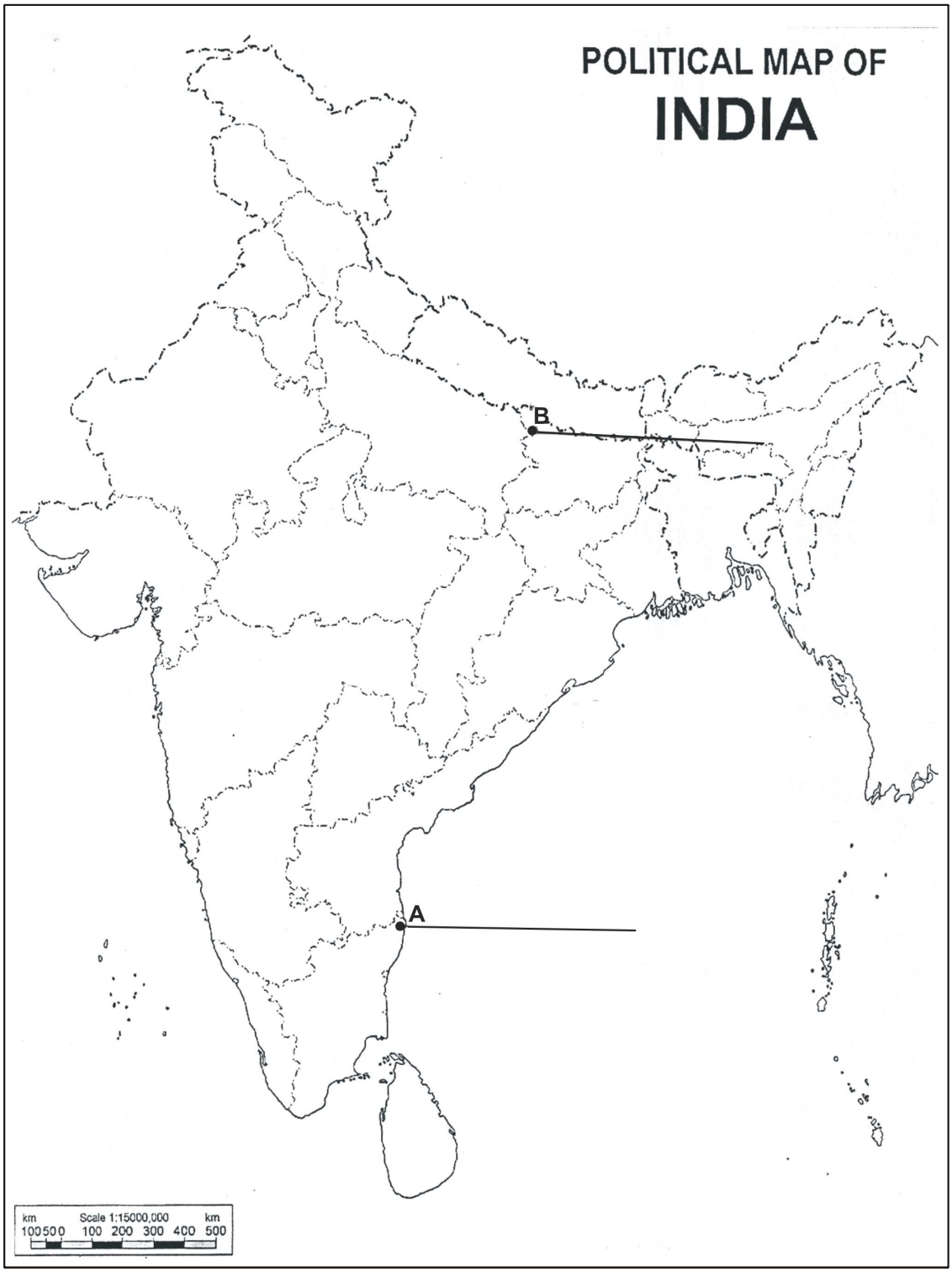

Locate and label any **four** of the following with appropriate symbols on the same given political outline map of India. 1×4=4

(i) Sardar Sarovar	Dam
(ii) Bhilai	Iron and Steel Plant
(iii) Pune	Software Technology Park
(iv) Kochi	Major Sea Port
(v) Indore	Cotton Textile Industry
(vi) Naraura	Nuclear Power Plant

Note : The following questions are for **Visually Impaired Candidates only** in lieu of Q. No. 35. Attempt any **six** questions.

35.1 Name the State where the session of Indian National Congress was held in 1920. 1

35.2 Name the State where the movement of Indigo planters was started. 1

35.3 Name the State where the Jallianwala Bagh massacre occured. 1

35.4 Name the State where Sardar Sarovar Dam is located. 1

35.5 Name the State where Bhilai Iron and Steel plant is located. 1

35.6 Name the State where Pune Software Technology Park is located. 1

35.7 Name the State where Kochi 'Sea Port' is located. 1

35.8 Name the State where Indore cotton textile industry is located. 1

Map for Q. No. 35

नक्शा प्रश्न संख्या 35 के लिए

Cut Here यहाँ से काटें

Cut Here यहाँ से काटें

Series JBB/1

SET-2

कोड नं.
Code No. **32/1/2**

रोल नं.
Roll No

परीक्षार्थी कोड को उत्तर-पुस्तिका के मुख-पृष्ठ पर अवश्य लिखें।
Candidates must write the Code on the title page of the answer-book.

नोट	**Note**
(I) कृपया जाँच कर लें कि इस प्रश्न-पत्र में मुद्रित पृष्ठ **22** हैं।	(I) Please check that this question paper contains **22** printed pages.
(II) प्रश्न-पत्र में दाहिने हाथ की ओर दिए गए कोड नम्बर को छात्र उत्तर-पुस्तिका के मुख-पृष्ठ पर लिखें।	(II) Code number given on the right hand side of the question paper should be written on the title page of the answer-book by the candidate.
(III) कृपया जाँच कर लें कि इस प्रश्न-पत्र में **35** प्रश्न हैं।	(III) Please check that this question paper contains **35** questions.
(IV) **कृपया प्रश्न का उत्तर लिखना शुरू करने से पहले, उत्तर-पुस्तिका में प्रश्न का क्रमांक अवश्य लिखें।**	(IV) **Please write down the Serial Number of the question in the answer-book before attempting it.**
(V) इस प्रश्न-पत्र को पढ़ने के लिए 15 मिनट का समय दिया गया है। प्रश्न-पत्र का वितरण पूर्वाह्न में 10.15 बजे किया जाएगा। 10.15 बजे से 10.30 बजे तक छात्र केवल प्रश्न-पत्र को पढ़ेंगे और इस अवधि के दौरान वे उत्तर-पुस्तिका में कोई उत्तर नहीं लिखेंगे।	(V) 15 minute time has been allotted to read this question paper. The question paper will be distributed at 10.15 a.m. From 10.15 a.m. to 10.30 a.m., the students will read the question paper only and will not write any answer on the answer-book during this period.

सामाजिक विज्ञान

SOCIAL SCIENCE

निर्धारित समय : 3 घण्टे — *अधिकतम अंक : 80*

Time allowed : 3 hours — *Maximum marks : 80*

सामान्य निर्देश:

निम्नलिखित निर्देशों को बहुत सावधानी से पढ़िए और उनका पालन कीजिए:

(i) *प्रश्न-पत्र* ***चार*** *खंडों में विभाजित किया गया है - क, ख, ग एवं घ। इस प्रश्न-पत्र में प्रश्नों की संख्या* ***35*** *है। सभी प्रश्न अनिवार्य हैं।*

(ii) ***खंड क*** *में प्रश्न संख्या 1 से 20 तक अतिलघूत्तरीय प्रकार के प्रश्न हैं, प्रत्येक प्रश्न 1 अंक का है।*

(iii) ***खंड ख*** *में प्रश्न संख्या 21 से 28 तक लघूत्तरीय प्रकार के प्रश्न हैं। प्रत्येक प्रश्न 3 अंक का है। प्रत्येक प्रश्न का उत्तर लगभग 80 शब्दों में लिखिए।*

(iv) ***खंड ग*** *में प्रश्न संख्या 29 से 34 तक दीर्घ उत्तरीय प्रकार के प्रश्न हैं। प्रत्येक प्रश्न 5 अंक का है। प्रत्येक प्रश्न का उत्तर लगभग 120 शब्दों में लिखिए।*

(v) ***खंड घ*** *में प्रश्न संख्या 35 मानचित्र आधारित है, यह प्रश्न 6 अंक का है जो कि इतिहास से 35(a) - (दो अंक) तथा भूगोल 35(b) - (चार अंक) से संबंधित है।*

(vi) *उत्तर संक्षिप्त तथा बिंदुवार होना चाहिए और साथ ही उपरोक्त शब्द-सीमा का यथासंभव पालन कीजिए।*

(vii) *प्रश्न-पत्र में समग्र पर कोई विकल्प नहीं है। तथापि कुछ प्रश्नों में आंतरिक विकल्प दिए गए हैं। ऐसे प्रश्नों में से* ***केवल एक ही विकल्प का उत्तर*** *लिखिए।*

(viii) *मानचित्र को अपनी उत्तर-पुस्तिका के साथ नत्थी करें।*

(ix) *इसके अतिरिक्त, आवश्यकतानुसार, प्रत्येक खंड और प्रश्न के साथ यथोचित निर्देश दिए गए हैं।*

खंड-क

1. सकल घरेलू उत्पाद की गणना किस प्रकार की जाती है? 1

अथवा

सार्वजनिक क्षेत्रक, निजी क्षेत्रक से किस प्रकार भिन्न है? 1

2. गाँधीजी ने 1922 में असहयोग आंदोलन वापस लेने का फैसला क्यों लिया? 1

General Instructions :

Read the following instructions very carefully and strictly follow them :

*(i) Question paper comprises **four** sections – A, B, C and D. There are **35** questions in the question paper. All questions are compulsory.*

*(ii) **Section A –** Question No. 1 to 20 are very short answer type questions, carrying 1 mark each.*

*(iii) **Section B –** Question No. 21 to 28 are short answer type questions, carrying 3 marks each. Answer to each question should not exceed 80 words.*

*(iv) **Section C –** Question No. 29 to 34 are long answer type questions, carrying 5 marks each. Answer to each question should not exceed 120 words.*

*(v) **Section D –** Question No. 35 is map based carrying 6 marks with two parts 35(a) from History (2 marks) and 35(b) from Geography (4 marks).*

(vi) Answer should be brief and to the point also the above word limit be adhered to as far as possible.

(vii) There is no overall choice in the question paper. However, an internal choice has been provided in few questions. Only one of the choices in such questions have to be attempted.

(viii) Attach MAP along with your answer-book.

(ix) In addition to this, separate instructions are given with each section and question, wherever necessary.

SECTION - A

1. How is GDP calculated? 1

Or

How is Public sector different from Private sector? 1

2. Why did Gandhiji decide to withdraw the Non-Cooperation Movement in 1922? 1

3. 1878 में वर्नाक्यूलर प्रेस एक्ट क्यों लागू किया गया था? 1

अथवा

'गुलामगिरी' पुस्तक 1871 में ज्योतिबा फूले ने क्यों लिखी थी? 1

4. तालिका का अध्ययन कीजिए तथा नीचे दिए प्रश्न का उत्तर लिखिए। 1

हरियाणा, केरल और बिहार के कुछ तुलनात्मक आँकड़े			
राज्य	शिशु मृत्यु दर प्रति 1,000 व्यक्ति (2016)	साक्षरता दर % (2011)	निवल उपस्थिति अनुपात (प्रति 100 व्यक्ति) उच्चतर (आयु 14 तथा 15 वर्ष) 2013-14
हरियाणा	33	82	61
केरल	10	94	83
बिहार	38	62	43

स्रोत : आर्थिक सर्वेक्षण, 2017–18 वॉल्यूम 2, भारत सरकार, राष्ट्रीय नमूना सर्वेक्षण संगठन (रिपोर्ट संख्या 575)

प्रश्न : केरल की तुलना में किस राज्य की शिशु मृत्यु दर सबसे अधिक है?

5. स्तम्भ A तथा स्तम्भ B में से गलत विकल्प का चयन कीजिए। 1

स्तम्भ A **व्यक्ति की श्रेणी**	**स्तम्भ B** **विकास के लक्ष्य/आकांक्षाएँ**
(a) भूमिहीन ग्रामीण मजदूर	(i) काम करने के अधिक दिन तथा बेहतर मजदूरी
(b) पंजाब के समृद्ध किसान	(ii) सिंचाई के लिए अतिरिक्त साधनों की उपलब्धता
(c) किसान जो खेती के लिए केवल वर्षा पर निर्भर हैं	(iii) किसानों को उनकी उपज के लिए ज्यादा समर्थन मूल्य
(d) भूस्वामी परिवार की एक ग्रामीण महिला	(iv) नियमित नौकरी और बेहतर मजदूरी अपनी आय बढ़ाने के लिए

3. Why was the Vernacular Press Act passed in 1878? 1

Or

Why was 'Gulamgiri' book written by Jyotiba Phule in 1871? 1

4. Study the table and answer the question given below. 1

Some comparative data on Haryana, Kerala and Bihar			
State	Infant Mortality Rate per 1,000 live births (2016)	Literacy Rate % 2011	Net Attendance Ratio (per 100 persons) secondary stage (age 14 and 15 years) 2013-14
Haryana	33	82	61
Kerala	10	94	83
Bihar	38	62	43

Sources : Economic Survey, 2017-18 Vol. 2, Government of India; National Sample Survey Organisation (Report No. 575)

Question : In comparison to Kerala which state has the highest infant mortality rate.

5. Choose the incorrect option from column A and column B. 1

Column A **Category of person**	**Column B** **Developmental goals/Aspirations**
(a) Landless rural labourers	(i) More days of work and better wages
(b) Prosperous farmers from Punjab	(ii) Availability of other sources of irrigation
(c) Farmers who depend only on rain for growing crops	(iii) Assured a higher support prices for their crops
(d) A rural woman from a land owning family	(iv) Regular job and high wages to increase her income

6. भारत में पांडुलिपियों को पढ़ना आसान क्यों नहीं था? निम्नलिखित में से सही विकल्प चुनिए : 1

A. पांडुलिपियाँ बहुत सस्ती थीं।

B. पांडुलिपियों का व्यापक उपयोग था।

C. पांडुलिपियाँ अंग्रेजी और हिन्दी में लिखी गई थीं।

D. पांडुलिपियाँ नाज़ुक होती थीं।

7. निम्नलिखित में से 'पंजाब केसरी' का प्रकाशन किसने किया? 1

A. बाल गंगाधर तिलक

B. महात्मा गाँधी

C. भगत सिंह

D. बी.आर. अंबेडकर

8. महिलाओं को घरेलू उत्पीड़न से बचाने के लिए कोई एक तरीका सुझाइए। 1

अथवा

भारत में विभिन्न समुदायों के बीच सांप्रदायिक सद्भाव बनाने का कोई एक तरीका सुझाएँ। 1

9. आधुनिक लोकतांत्रिक व्यवस्थाएँ नियंत्रण और संतुलन बनाए रखती हैं। क्षैतिज सत्ता की साझेदारी के आधार पर सही विकल्प की पहचान कीजिए। 1

A. केंद्र सरकार, राज्य सरकार, स्थानीय निकाय।

B. विधायिका, कार्यपालिका, न्यायपालिका।

C. विभिन्न सामाजिक समूहों के मध्य।

D. विभिन्न दबाव समूहों के मध्य।

10. रावतभाटा आणविक ऊर्जा संयंत्र निम्न में से किस राज्य में स्थित है? 1

A. गुजरात

B. केरल

C. पंजाब

D. राजस्थान

6. Why was reading of manuscript not easy in India? Choose the appropriate reason from the following options : 1

A. Manuscripts were highly cheap.

B. Manuscripts were widely spread out.

C. Manuscripts were written in English and Hindi.

D. Manuscripts were fragile.

7. Who among the following published 'Punjab Kesri'? 1

A. Balgangadhar Tilak

B. Mahatma Gandhi

C. Bhagat Singh

D. B.R. Ambedkar

8. Suggest any one way to protect women from domestic oppression. 1

Or

Suggest any one way to create communal harmony among various communities of India. 1

9. Modern democracies maintain check and balance system. Identify the correct option based on the horizontal power sharing arrangement. 1

A. Central government, state government, local bodies.

B. Legislature, executive, judiciary.

C. Among different social groups.

D. Among different pressure groups.

10. In which one of the following States is Rawatbhata Nuclear Energy Plant located? 1

A. Gujarat

B. Kerala

C. Punjab

D. Rajasthan

11. बेल्जियम में क्षेत्रीय अंतर एवं सांस्कृतिक विविधता की समस्या के समाधान हेतु उठाए गए किसी एक कदम का उल्लेख कीजिए। 1

12. रिक्त स्थान की पूर्ति कीजिए:

_____ पटसन व पटसन निर्मित सामान का सबसे बड़ा उत्पादक है तथा बांग्लादेश के पश्चात् दूसरा बड़ा निर्यातक भी है। 1

13. 'निषेधाधिकार' शब्द को परिभाषित कीजिए। 1

अथवा

'कार्डिंग' शब्द को परिभाषित कीजिए। 1

14. रिक्त स्थान की पूर्ति कीजिए।

चीनी बौद्ध प्रचारक 768–770 ई. के आस-पास हाथ की छपाई की तकनीक लेकर _____ आए। 1

अथवा

गुटेन्बर्ग ने 1448 तक अपना छापने का यंत्र मुकम्मल कर लिया। उसने जो पहली किताब छापी वह थी _____। 1

15. रिक्त स्थानों को पूर्ण कीजिए। ½+½=1

संसाधनों के प्रकार	**उदाहरण**
A-?	जैव और अजैव
B-?	नवीकरण योग्य व अनवीकरण योग्य

16. भारत का सबसे प्राचीनतम कृत्रिम समुद्री पत्तन कौन सा है? 1

अथवा

भारत का सबसे गहरा, स्थल से घिरा व सुरक्षित समुद्री पत्तन कौन सा है? 1

11. State any one step taken in Belgium to rule out the problem of regional differences and cultural diversities. 1

12. Fill in the blank :

..... is the largest producer of raw jute and jute goods and stands at second place as an exporter after Bangladesh. 1

13. Define the term 'Veto.' 1

Or

Define the term 'Carding.' 1

14. Fill in the blank.

Buddhist missionaries from China introduced hand-printing technology into _____ around A.D. 768-770. 1

Or

By 1448, Gutenberg perfected the system of printing. The first book he printed was the _____. 1

15. Fill in the blanks. ½+½=1

Types of Resources	**Examples**
A-?	Biotic and Abiotic
B-?	Renewable and non-renewable

16. Which is the oldest artificial sea port of India? 1

Or

Which is the deepest, landlocked and well protected sea port of India? 1

17. श्रीलंका के जातीय समूह में निम्न में से कौन से प्रमुख हैं: 1

A. ईसाई व तमिल

B. बौद्ध व हिन्दू

C. सिंहली व तमिल

D. सिंहली व ईसाई

18. रिक्त स्थान की पूर्ति कीजिए :

_____ उद्योग का उपयोग हवाई जहाज बनाने में, बर्तन तथा तार बनाने में किया जाता है। 1

19. ग्रामीण क्षेत्रों में रोजगार सृजन के लिए कोई एक तरीका सुझाइये। 1

20. स्तम्भ A और B में से सही विकल्प का चयन कीजिए। 1

A	**B**
(a) चन्द्रपुर तापीय ऊर्जा संयंत्र	(i) ओडिशा
(b) मयूरभंज लौह अयस्क की खान	(ii) अमरकंटक
(c) कलोल तेल क्षेत्र	(iii) गुजरात
(d) बॉक्साइट खदान	(iv) झारखण्ड

खंड–ख

21. ''तृतीयक क्षेत्रक की गतिविधियाँ, प्राथमिक एवं द्वितीयक क्षेत्रकों के विकास में सहायता करती हैं।'' इस कथन का मूल्यांकन कीजिए। 3

अथवा

''विकास की प्रारंभिक अवस्थाओं में 'प्राथमिक क्षेत्रक' ही आर्थिक सक्रियता का सबसे महत्त्वपूर्ण क्षेत्रक रहा है।'' इस कथन का मूल्यांकन कीजिए। 3

17. Which one of the following is a major caste group of Sri Lanka. 1

A. Christian and Tamil

B. Buddhist and Hindu

C. Sinhali and Tamil

D. Sinhali and Christian

18. Fill in the blank :

_____ industry is used for manufacturing aircraft, utensils and wires. 1

19. Suggest any one way to create employment in rural areas. 1

20. Choose the correct option from columns A and B. 1

A	B
(a) Chandrapur thermal power plant	(i) Odisha
(b) Mayurbhanj iron ore mines	(ii) Amarkantak
(c) Kalol oil fields	(iii) Gujarat
(d) Bauxite mines	(iv) Jharkhand

Section-B

21. "Tertiary sector activities help in the development of the primary and secondary sectors." Evaluate the statement. 3

Or

" 'Primary sector' was the most important sector of economic activity at initial stages of development." Evaluate the statement. 3

22. भारतीय संविधान में वर्णित 'धर्मनिरपेक्षता' के किन्हीं तीन लक्षणों का उल्लेख कीजिए। 1×3=3

अथवा

भारतीय राजनीति में 'जातिवाद' की प्रमुख समस्याओं का उल्लेख कीजिए। 1×3=3

23. 'संघीय शासन' की किन्हीं तीन विशेषताओं का वर्णन कीजिए। 1×3=3

अथवा

'एकात्मक शासन' की किन्हीं तीन विशेषताओं का वर्णन कीजिए। 1×3=3

24. ''सक्षम परिवहन के साधन देश के तीव्र विकास हेतु पूर्व अपेक्षित हैं।'' इस कथन की उदाहरणों सहित पुष्टि कीजिए। 3

25. अठारहवीं सदी के आखिरी दशक में ब्रिटेन की तेजी से बढ़ती हुई आबादी के किन्हीं तीन प्रभावों को स्पष्ट कीजिए। 1×3=3

अथवा

उन्नीसवीं सदी की शुरुआत में भारत के कपड़ा निर्यात में कमी क्यों आने लगी? किन्हीं तीन कारणों को स्पष्ट कीजिए। 1×3=3

26. दिए गए स्रोत को पढ़िए और नीचे दिए गए प्रश्नों के उत्तर लिखिए।

स्रोत : **शहरों में आंदोलन**

आंदोलन की शुरुआत शहरी मध्यवर्ग की हिस्सेदारी के साथ हुई। हज़ारों विद्यार्थियों ने स्कूल-कॉलेज छोड़ दिए। हेडमास्टरों और शिक्षकों ने इस्तीफ़े सौंप दिए। वकीलों ने मुक़दमे लड़ना बंद कर दिया। मद्रास के अलावा ज़्यादातर प्रांतों में परिषद् चुनावों का बहिष्कार किया गया। मद्रास में ग़ैर-ब्राह्मणों द्वारा बनाई गई जस्टिस पार्टी का मानना था कि काउंसिल में प्रवेश के ज़रिए उन्हें वे अधिकार मिल सकते हैं जो सामान्य रूप से केवल ब्राह्मणों को मिल पाते हैं इसलिए इस पार्टी ने चुनावों का बहिष्कार नहीं किया।

22. Mention any three features of 'secularism' described in the Indian Constitution. 1×3=3

Or

Mention the problem of 'Casteism' in Indian politics. 1×3=3

23. Describe any three features of 'federal government.' 1×3=3

Or

Describe any three features of 'unitary government.' 1×3=3

24. "Efficient means of transport are pre-requisites for fast development of the country." Support the statement with examples. 3

25. Explain any three effects of population growth in England in the late eighteenth century. 1×3=3

Or

Why did the export of Indian textile decline at the beginning of the nineteenth century? Explain any three reasons. 1×3=3

26. Read the source given below and answer the questions that follows:

Source : **The Movement in the Towns**

The movement started with middle-class participation in the cities. Thousands of students left government-controlled schools and colleges, headmasters and teachers resigned, and lawyers gave up their legal practices. The council elections were boycotted in most provinces except Madras, where the Justice Party, the party of the non-Brahmans, felt that entering the council was one way of gaining some power–something that usually only Brahmans had access to.

आर्थिक मोर्चे पर असहयोग का असर और भी ज़्यादा नाटकीय रहा। विदेशी सामानों का बहिष्कार किया गया, शराब की दुकानों की **पिकेटिंग** की गई, और विदेशी कपड़ों की होली जलाई जाने लगी। 1921 से 1922 के बीच विदेशी कपड़ों का आयात आधा रह गया था। उसकी क़ीमत 102 करोड़ से घटकर 57 करोड़ रह गई। बहुत सारे स्थानों पर व्यापारियों ने विदेशी चीजों का व्यापार करने या विदेशी व्यापार में पैसा लगाने से इनकार कर दिया। जब बहिष्कार आंदोलन फैला और लोग आयातित कपड़े को छोड़कर केवल भारतीय कपड़े पहनने लगे तो भारतीय कपड़ा मिलों और हथकरघों का उत्पादन भी बढ़ने लगा।

26.1 परिषद् चुनावों के बहिष्कार के संबंध में 'जस्टिस पार्टी' की भूमिका को स्पष्ट कीजिए। 1

26.2 'आर्थिक मोर्चे पर असहयोग आंदोलन' का असर नाटकीय क्यों रहा? 1

26.3 'विदेशी कपड़ा व्यापार' पर 'बहिष्कार' आंदोलन से पड़े प्रभाव को स्पष्ट कीजिए। 1

27. भारत में लोगों के स्वास्थ्य और पोषण स्तर को बेहतर बनाने के लिए कोई तीन सुझाव दीजिए। 3

28. संसाधनों के विवेकपूर्ण उपयोग के महत्त्व का वर्णन कीजिए। 3

अथवा

संसाधन नियोजन के विविध सोपानों का वर्णन कीजिए। 3

खंड–ग

29. नीचे दिए गए स्रोतों को पढ़िए और उनके नीचे दिए प्रश्नों के उत्तर लिखिए :

स्रोत क – अन्तरदेशीय उत्पादन

बीसवीं शताब्दी के मध्य तक उत्पादन मुख्यतः देशों की सीमाओं के अंदर ही सीमित था। इन देशों की सीमाओं को लांघने वाली वस्तुओं में केवल कच्चा माल, खाद्य पदार्थ और तैयार उत्पाद ही थे। भारत जैसे उपनिवेशों से कच्चा माल एवं खाद्य पदार्थ निर्यात होते थे और तैयार वस्तुओं का आयात होता था। व्यापार ही दूरस्थ देशों को आपस में जोड़ने का मुख्य जरिया था। यह बड़ी कंपनियाँ थीं, जिन्हें **बहुराष्ट्रीय कंपनियाँ** कहते हैं।

The effects of non-cooperation on the economic front were more dramatic. Foreign goods were boycotted, liquor shops **picketed**, and foreign cloth burnt in huge bonfires. The import of foreign cloth halved between 1921 and 1922, its value dropping from Rs. 102 crore to Rs. 57 crore. In many places merchants and traders refused to trade in foreign goods or finance foreign trade. As the boycott movement spread, and people began discarding imported clothes and wearing only Indian ones, production of Indian textile mills and handlooms went up.

26.1 Explain the role of 'Justice Party' in boycotting of council elections. 1

26.2 How was the effects of 'non-cooperation on the economic front' dramatic? 1

26.3 Explain the effect of 'Boycott' movement on 'foreign textile trade'. 1

27. Suggest any three ways to improve health and nutritional status of people in India. 3

28. Describe the importance of judicious use of resources. 3

Or

Describe the different steps of 'resource planning'. 3

Section-C

29. Read the sources given below and answer the questions that follow :

Source A - Production across countries

Until the middle of the twentieth century, production was largely organised within countries. What crossed the boundaries of these countries were raw material, food stuff and finished products. Colonies such as India exported raw materials and food stuff and imported finished goods. Trade was the main channel connecting distant countries. This was before large companies called multinational corporations (MNCs) emerged on the scene.

स्रोत ख – विदेशी व्यापार और बाज़ारों का एकीकरण

सरल शब्दों में कहा जाए, तो विदेश व्यापार घरेलू बाज़ारों अर्थात् अपने देश के बाज़ारों से बाहर के बाज़ारों में पहुँचने के लिए उत्पादकों को एक अवसर प्रदान करता है। उत्पादक केवल अपने देश के बाज़ारों में ही अपने उत्पाद नहीं बेच सकते हैं, बल्कि विश्व के अन्य देशों के बाज़ारों में भी प्रतिस्पर्धा कर सकते हैं। इसी प्रकार, दूसरे देशों में उत्पादित वस्तुओं के आयात से खरीददारों के समक्ष उन वस्तुओं के घरेलू उत्पादन के अन्य विकल्पों का विस्तार होता है।

स्रोत ग – भारत में वैश्वीकरण का प्रभाव

वैश्वीकरण और उत्पादकों – स्थानीय एवं विदेशी दोनों, के बीच वृहतर प्रतिस्पर्धा से उपभोक्ताओं, विशेषकर शहरी क्षेत्र में धनी वर्ग के उपभोक्ताओं को लाभ हुआ है। इन उपभोक्ताओं के समक्ष पहले से अधिक विकल्प हैं और वे अब अनेक उत्पादों की उत्कृष्ट गुणवत्ता और कम कीमत से लाभान्वित हो रहे हैं। परिणामतः ये लोग पहले की तुलना में आज अपेक्षाकृत उच्चतर जीवन स्तर का आनन्द ले रहे हैं। उत्पादकों और श्रमिकों पर वैश्वीकरण का एकसमान प्रभाव नहीं पड़ा है।

स्रोत क – अन्तरदेशीय उत्पादन

29.1 बहुराष्ट्रीय कंपनियाँ किस प्रकार संसार के देशों को जोड़ रही हैं? 1

स्रोत ख – विदेशी व्यापार और बाज़ारों का एकीकरण

29.2 विदेशी व्यापार किस प्रकार देशों को जोड़ने का प्रमुख मार्ग है? 2

स्रोत ग – भारत में वैश्वीकरण का प्रभाव

29.3 वैश्वीकरण किस प्रकार उपभोक्ताओं के लिए लाभकारी है? 2

Source B - Foreign trade and integration of markets

Foreign trade creates an opportunity for the producers to reach beyond the domestic markets i.e., markets of their own countries. Producers can sell their produce not only in markets located within the country but can also compete in markets located in other countries of the world. Similarly, for the buyers, import of goods produced in another country is one way of expanding the choice of goods beyond what is domestically produced.

Source C - Impact of globalisation in India

Globalisation and greater competition among producers – both local and foreign producers - has been of advantage to consumers, particularly the well-off sections in the urban areas. There is greater choice before these consumers who now enjoy improved quality and lower prices for several products. As a result, these people today, enjoy much higher standards of living than was possible earlier.

Source A - Production across countries

29.1 How are MNCs a major force in connecting the countries of the world? 1

Source B - Foreign trade and integration of markets

29.2 How does foreign trade become a main channel in connecting countries? 2

Source C - Impact of globalisation in India

29.3 How is globalisation beneficial for consumers? 2

30. रोपण कृषि की किन्हीं पाँच विशेषताओं को स्पष्ट कीजिए। 1×5=5

31. आधुनिक लोकतंत्र में राजनीतिक दलों की भूमिका का वर्णन कीजिए। 5

32. ''लोकतंत्र सामाजिक विविधताओं के सामंजस्य में महत्त्वपूर्ण भूमिका अदा करता है।'' उदाहरणों सहित कथन को स्पष्ट कीजिए। 5

33. यूरोप में उन्नीसवीं सदी के शुरुआती दशकों में राष्ट्रीय एकता के विचार उदारवाद से किस प्रकार जुड़े थे? स्पष्ट कीजिए। 5

अथवा

यूनान के स्वतंत्रता संग्राम ने किस प्रकार यूरोप के शिक्षित अभिजात वर्ग में राष्ट्रीय भावनाओं का संचार किया? व्याख्या कीजिए। 5

34. ''बैंक, देश के आर्थिक विकास में महत्त्वपूर्ण भूमिका निभाते हैं।'' कथन की उदाहरणों सहित पुष्टि कीजिए। 5

अथवा

''ऋण कभी-कभी कर्जदारों को ऐसी परिस्थिति में धकेल देता है जहाँ से निकलना काफी कष्टदायक होता है।'' कथन की उदाहरणों सहित पुष्टि कीजिए। 5

खंड-घ

मानचित्र कौशल आधारित प्रश्न

35. (a) दो लक्षण 'A' और 'B' दिए गए भारत के राजनीतिक रेखा-मानचित्र में अंकित किए गए हैं। इन लक्षणों को निम्नलिखित जानकारी की सहायता से पहचानिए और उनके सही नाम मानचित्र पर खींची गई रेखाओं पर लिखिए। 1×2=2

(A) वह स्थान जहाँ भारतीय राष्ट्रीय कांग्रेस का अधिवेशन हुआ।

(B) वह स्थान जहाँ से नील की खेती करने वाले किसानों का आंदोलन प्रारंभ हुआ।

30. Explain any five features of plantation farming. 1×5=5

31. Describe the role of political parties in modern democracy. 5

32. "Democracy plays an important role to accommodate social diversity." Support the statement with examples. 5

33. How did ideas of national unity in early nineteenth century Europe allied to the ideology of liberalism? Explain. 5

Or

How did Greek war of independence mobilise nationalist feelings among the educated elite across Europe? Explain. 5

34. "Bank plays an important role in the economic development of the country." Support the statement with examples. 5

Or

"Credit sometimes pushes the borrower into a situation from which recovery is very painful." Support the statement with examples. 5

Section-D
Map Skill Based Question

35. (a) Two features 'A' and 'B' are marked on the given political outline map of India. Identify these features with the help of the following informations and write their correct names on the lines marked near them. 1×2=2

(A) The place where the Indian National Congress Session was held.

(B) The place where the movement of Indigo planters was started.

(b) इसी दिए गए भारत के राजनीतिक रेखा–मानचित्र में निम्नलिखित में से किन्हीं **चार** को उपयुक्त चिह्नों से दर्शाइए और उनके नाम लिखिए। 1×4=4

(i) सरदार सरोवर	बाँध
(ii) भिलाई	लोहा और इस्पात संयंत्र
(iii) पुणे	सॉफ्टवेयर टेक्नोलॉजी पार्क
(iv) कोच्चि	प्रमुख समुद्री पत्तन
(v) इंदौर	सूती वस्त्र उद्योग
(vi) नरोरा	आणविक ऊर्जा संयंत्र

नोट : निम्नलिखित प्रश्न **केवल दृष्टिबाधित परीक्षार्थियों के लिए** प्रश्न संख्या 35 के स्थान पर हैं। किन्हीं **छः** प्रश्नों के उत्तर लिखने हैं।

35.1 उस राज्य का नाम लिखिए, जहाँ भारतीय राष्ट्रीय कांग्रेस ने अपना अधिवेशन 1920 में आयोजित किया। 1

35.2 उस राज्य का नाम लिखिए, जहाँ से नील की खेती करने वाले किसानों का आंदोलन प्रारंभ हुआ। 1

35.3 उस राज्य का नाम लिखिए, जहाँ जलियांवाला बाग घटना घटित हुई। 1

35.4 उस राज्य का नाम लिखिए, जहाँ सरदार सरोवर बाँध स्थित है। 1

35.5 उस राज्य का नाम लिखिए, जहाँ भिलाई लोहा और इस्पात संयंत्र स्थित है। 1

35.6 उस राज्य का नाम लिखिए, जहाँ पुणे सॉफ्टवेयर टेक्नोलॉजी पार्क स्थित है। 1

35.7 उस राज्य का नाम लिखिए, जहाँ कोच्चि 'समुद्री पत्तन' स्थित है। 1

35.8 उस राज्य का नाम लिखिए, जहाँ इंदौर सूती वस्त्र उद्योग स्थित है। 1

(b)

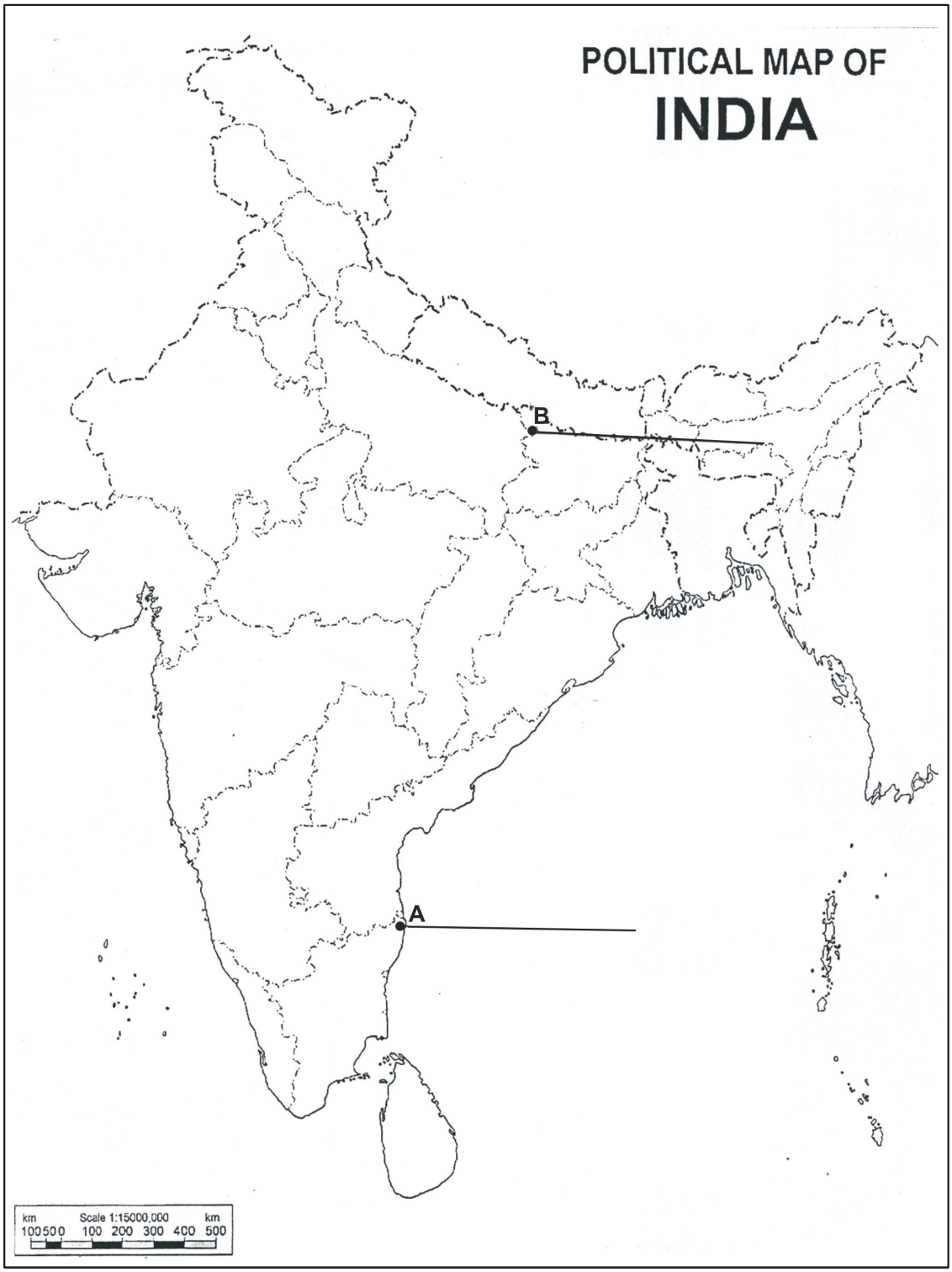

Locate and label any **four** of the following with appropriate symbols on the same given political outline map of India. 1×4=4

(i) Sardar Sarovar	Dam
(ii) Bhilai	Iron and Steel Plant
(iii) Pune	Software Technology Park
(iv) Kochi	Major Sea Port
(v) Indore	Cotton Textile Industry
(vi) Naraura	Nuclear Power Plant

Note : The following questions are for **Visually Impaired Candidates only** in lieu of Q. No. 35. Attempt any **six** questions.

35.1 Name the State where the session of Indian National Congress was held in 1920. 1

35.2 Name the State where the movement of Indigo planters was started. 1

35.3 Name the State where the Jallianwala Bagh massacre occured. 1

35.4 Name the State where Sardar Sarovar Dam is located. 1

35.5 Name the State where Bhilai Iron and Steel plant is located. 1

35.6 Name the State where Pune Software Technology Park is located. 1

35.7 Name the State where Kochi 'Sea Port' is located. 1

35.8 Name the State where Indore cotton textile industry is located. 1

Map for Q. No. 35

नक्शा प्रश्न संख्या 35 के लिए

Cut Here यहाँ से काटें

Cut Here यहाँ से काटें

Series JBB/1

SET-3

कोड नं.
Code No. **32/1/3**

रोल नं.
Roll No

परीक्षार्थी कोड को उत्तर-पुस्तिका के मुख-पृष्ठ पर अवश्य लिखें।
Candidates must write the Code on the title page of the answer-book.

नोट	**Note**
(I) कृपया जाँच कर लें कि इस प्रश्न-पत्र में मुद्रित पृष्ठ **22** हैं।	(I) Please check that this question paper contains **22** printed pages.
(II) प्रश्न-पत्र में दाहिने हाथ की ओर दिए गए कोड नम्बर को छात्र उत्तर-पुस्तिका के मुख-पृष्ठ पर लिखें।	(II) Code number given on the right hand side of the question paper should be written on the title page of the answer-book by the candidate.
(III) कृपया जाँच कर लें कि इस प्रश्न-पत्र में **35** प्रश्न हैं।	(III) Please check that this question paper contains **35** questions.
(IV) **कृपया प्रश्न का उत्तर लिखना शुरू करने से पहले, उत्तर-पुस्तिका में प्रश्न का क्रमांक अवश्य लिखें।**	(IV) **Please write down the Serial Number of the question in the answer-book before attempting it.**
(V) इस प्रश्न-पत्र को पढ़ने के लिए 15 मिनट का समय दिया गया है। प्रश्न-पत्र का वितरण पूर्वाह्न में 10.15 बजे किया जाएगा। 10.15 बजे से 10.30 बजे तक छात्र केवल प्रश्न-पत्र को पढ़ेंगे और इस अवधि के दौरान वे उत्तर-पुस्तिका में कोई उत्तर नहीं लिखेंगे।	(V) 15 minute time has been allotted to read this question paper. The question paper will be distributed at 10.15 a.m. From 10.15 a.m. to 10.30 a.m., the students will read the question paper only and will not write any answer on the answer-book during this period.

सामाजिक विज्ञान

SOCIAL SCIENCE

निर्धारित समय : 3 घण्टे — *अधिकतम अंक : 80*

Time allowed : 3 hours — *Maximum marks : 80*

सामान्य निर्देश:

निम्नलिखित निर्देशों को बहुत सावधानी से पढ़िए और उनका पालन कीजिए:

(i) *प्रश्न-पत्र* ***चार*** *खंडों में विभाजित किया गया है - क, ख, ग एवं घ। इस प्रश्न-पत्र में प्रश्नों की संख्या* ***35*** *है। सभी प्रश्न अनिवार्य हैं।*

(ii) ***खंड क*** *में प्रश्न संख्या 1 से 20 तक अतिलघूत्तरीय प्रकार के प्रश्न हैं, प्रत्येक प्रश्न 1 अंक का है।*

(iii) ***खंड ख*** *में प्रश्न संख्या 21 से 28 तक लघूत्तरीय प्रकार के प्रश्न हैं। प्रत्येक प्रश्न 3 अंक का है। प्रत्येक प्रश्न का उत्तर लगभग 80 शब्दों में लिखिए।*

(iv) ***खंड ग*** *में प्रश्न संख्या 29 से 34 तक दीर्घ उत्तरीय प्रकार के प्रश्न हैं। प्रत्येक प्रश्न 5 अंक का है। प्रत्येक प्रश्न का उत्तर लगभग 120 शब्दों में लिखिए।*

(v) ***खंड घ*** *में प्रश्न संख्या 35 मानचित्र आधारित है, यह प्रश्न 6 अंक का है जो कि इतिहास से 35(a) - (दो अंक) तथा भूगोल 35(b) - (चार अंक) से संबंधित है।*

(vi) *उत्तर संक्षिप्त तथा बिंदुवार होना चाहिए और साथ ही उपरोक्त शब्द-सीमा का यथासंभव पालन कीजिए।*

(vii) *प्रश्न-पत्र में समग्र पर कोई विकल्प नहीं है। तथापि कुछ प्रश्नों में आंतरिक विकल्प दिए गए हैं। ऐसे प्रश्नों में से* ***केवल एक ही विकल्प का उत्तर*** *लिखिए।*

(viii) *मानचित्र को अपनी उत्तर-पुस्तिका के साथ नत्थी करें।*

(ix) *इसके अतिरिक्त, आवश्यकतानुसार, प्रत्येक खंड और प्रश्न के साथ यथोचित निर्देश दिए गए हैं।*

General Instructions :

Read the following instructions very carefully and strictly follow them :

*(i) Question paper comprises **four** sections – A, B, C and D. There are **35** questions in the question paper. All questions are compulsory.*

*(ii) **Section A –** Question No. 1 to 20 are very short answer type questions, carrying 1 mark each.*

*(iii) **Section B –** Question No. 21 to 28 are short answer type questions, carrying 3 marks each. Answer to each question should not exceed 80 words.*

*(iv) **Section C –** Question No. 29 to 34 are long answer type questions, carrying 5 marks each. Answer to each question should not exceed 120 words.*

*(v) **Section D –** Question No. 35 is map based carrying 6 marks with two parts 35(a) from History (2 marks) and 35(b) from Geography (4 marks).*

(vi) Answer should be brief and to the point also the above word limit be adhered to as far as possible.

(vii) There is no overall choice in the question paper. However, an internal choice has been provided in few questions. Only one of the choices in such questions have to be attempted.

(viii) Attach MAP along with your answer-book.

(ix) In addition to this, separate instructions are given with each section and question, wherever necessary.

खंड–क

1. तालिका का अध्ययन कीजिए तथा नीचे दिए प्रश्न का उत्तर लिखिए। 1

हरियाणा, केरल और बिहार के कुछ तुलनात्मक आँकड़े			
राज्य	शिशु मृत्यु दर प्रति 1,000 व्यक्ति (2016)	साक्षरता दर % (2011)	निवल उपस्थिति अनुपात (प्रति 100 व्यक्ति) उच्चतर (आयु 14 तथा 15 वर्ष) 2013-14
हरियाणा	33	82	61
केरल	10	94	83
बिहार	38	62	43

स्रोत : आर्थिक सर्वेक्षण, 2017–18 वॉल्यूम 2, भारत सरकार, राष्ट्रीय नमूना सर्वेक्षण संगठन (रिपोर्ट संख्या 575)

प्रश्न : केरल की तुलना में किस राज्य की शिशु मृत्यु दर सबसे अधिक है?

2. भारतीयों ने 'साइमन कमीशन' का विरोध क्यों किया? 1

3. 1878 में वर्नाक्यूलर प्रेस एक्ट क्यों लागू किया गया था? 1

अथवा

'गुलामगिरी' पुस्तक 1871 में ज्योतिबा फूले ने क्यों लिखी थी? 1

4. निम्नलिखित क्रांतियों में से किसे 'राष्ट्रवाद' की पहली अभिव्यक्ति कहा गया है? 1

A. फ्राँसीसी क्रांति

B. रूसी क्रांति

C. गौरवशाली क्रांति

D. उदारवादियों की क्रांति

5. सकल घरेलू उत्पाद की गणना किस प्रकार की जाती है? 1

अथवा

सार्वजनिक क्षेत्रक, निजी क्षेत्रक से किस प्रकार भिन्न है? 1

SECTION - A

1. Study the table and answer the question given below. 1

Some comparative data on Haryana, Kerala and Bihar			
State	Infant Mortality Rate per 1,000 live births (2016)	Literacy Rate % 2011	Net Attendance Ratio (per 100 persons) secondary stage (age 14 and 15 years) 2013-14
Haryana	33	82	61
Kerala	10	94	83
Bihar	38	62	43

Sources : Economic Survey, 2017-18 Vol. 2, Government of India; National Sample Survey Organisation (Report No. 575)

Question : In comparison to Kerala which state has the highest infant mortality rate.

2. Why did Indians oppose the 'Simon Commission'? 1

3. Why was the Vernacular Press Act passed in 1878? 1

Or

Why was 'Gulamgiri' book written by Jyotiba Phule in 1871? 1

4. Which of the following revolutions is called as the first expression of 'Nationalism'? 1

A. French Revolution

B. Russian Revolution

C. Glorious Revolution

D. The Revolution of the liberals

5. How is GDP calculated? 1

Or

How is Public sector different from Private sector? 1

6. राजा राममोहन राय ने निम्नलिखित में से किस का प्रकाशन किया? 1

A. संवाद कौमुदी

B. शम्सुल अख़बार

C. पंजाब केसरी

D. चंद्रिका

7. 'चैपमेन' किनको कहा जाता था? 1

A. पुस्तक बेचने वालों को

B. कागज बेचने वालों को

C. छापेखाने में काम करने वालों को

D. 'पैनी चैप बुक्स' बेचने वालों को

8. स्तम्भ A तथा स्तम्भ B में से गलत विकल्प का चयन कीजिए। 1

स्तम्भ A **व्यक्ति की श्रेणी**	**स्तम्भ B** **विकास के लक्ष्य/आकांक्षाएँ**
(a) भूमिहीन ग्रामीण मजदूर	(i) काम करने के अधिक दिन तथा बेहतर मजदूरी
(b) पंजाब के समृद्ध किसान	(ii) सिंचाई के लिए अतिरिक्त साधनों की उपलब्धता
(c) किसान जो खेती के लिए केवल वर्षा पर निर्भर हैं	(iii) किसानों को उनकी उपज के लिए ज्यादा समर्थन मूल्य
(d) भूस्वामी परिवार की एक ग्रामीण महिला	(iv) नियमित नौकरी और बेहतर मजदूरी अपनी आय बढ़ाने के लिए

9. महिलाओं को घरेलू उत्पीड़न से बचाने के लिए कोई एक तरीका सुझाइए। 1

अथवा

भारत में विभिन्न समुदायों के बीच सांप्रदायिक सद्भाव बनाने का कोई एक तरीका सुझाएँ। 1

10. कैगा आणविक ऊर्जा संयंत्र निम्नलिखित में से किस राज्य में स्थित है? 1

A. गुजरात

B. कर्नाटक

C. पंजाब

D. केरल

6. Which one of the following was published by Raja Ram Mohan Roy? 1

A. Sambad Kaumudi
B. Shamsul Akhbar
C. Punjab Kesri
D. Chandrika

7. Who were called 'Chapmen'? 1

A. Book seller
B. Paper seller
C. Workers of printing press
D. Seller of 'penny chap books'

8. Choose the incorrect option from column A and column B. 1

Column A **Category of person**	**Column B** **Developmental goals/Aspirations**
(a) Landless rural labourers	(i) More days of work and better wages
(b) Prosperous farmers from Punjab	(ii) Availability of other sources of irrigation
(c) Farmers who depend only on rain for growing crops	(iii) Assured a higher support prices for their crops
(d) A rural woman from a land owning family	(iv) Regular job and high wages to increase her income

9. Suggest any one way to protect women from domestic oppression. 1

Or

Suggest any one way to create communal harmony among various communities of India. 1

10. In which one of the following States is Kaiga Nuclear Energy Plant located? 1

A. Gujarat
B. Karnataka
C. Punjab
D. Kerala

11. आधुनिक लोकतांत्रिक व्यवस्थाएँ नियंत्रण और संतुलन बनाए रखती हैं। क्षैतिज सत्ता की साझेदारी के आधार पर सही विकल्प की पहचान कीजिए। 1

A. केंद्र सरकार, राज्य सरकार, स्थानीय निकाय।

B. विधायिका, कार्यपालिका, न्यायपालिका।

C. विभिन्न सामाजिक समूहों के मध्य।

D. विभिन्न दबाव समूहों के मध्य।

12. रिक्त स्थान की पूर्ति कीजिए:

_____ उद्योग एक आधारभूत उद्योग है क्योंकि अन्य सभी भारी, मध्यम और हल्के उद्योग इनसे बनी मशीनरी पर निर्भर हैं। 1

13. 'निषेधाधिकार' शब्द को परिभाषित कीजिए। 1

अथवा

'कार्डिंग' शब्द को परिभाषित कीजिए। 1

14. रिक्त स्थान की पूर्ति कीजिए :

चीनी बौद्ध प्रचारक 768-770 ई. के आस-पास हाथ की छपाई की तकनीक लेकर _____ आए। 1

अथवा

गुटेन्बर्ग ने 1448 तक अपना छापने का यंत्र मुकम्मल कर लिया। उसने जो पहली किताब छापी वह थी _____। 1

15. बेल्जियम में क्षेत्रीय अंतर एवं सांस्कृतिक विविधता की समस्या के समाधान हेतु उठाए गए किसी एक कदम का उल्लेख कीजिए। 1

16. श्रीलंका के जातीय समूह में निम्न में से कौन से प्रमुख हैं: 1

A. ईसाई व तमिल

B. बौद्ध व हिन्दू

C. सिंहली व तमिल

D. सिंहली व ईसाई

11. Modern democracies maintain check and balance system. Identify the correct option based on the horizontal power sharing arrangement. 1

A. Central government, state government, local bodies.

B. Legislature, executive, judiciary.

C. Among different social groups.

D. Among different pressure groups.

12. Fill in the blank :

..... Industry is the basic industry since all the other industries heavy, medium and light, depend on it for machinery. 1

13. Define the term 'Veto.' 1

Or

Define the term 'Carding.' 1

14. Fill in the blank :

Buddhist missionaries from China introduced hand-printing technology into _____ around A.D. 768-770. 1

Or

By 1448, Gutenberg perfected the system of printing. The first book he printed was the _____. 1

15. State any one step taken in Belgium to rule out the problem of regional differences and cultural diversities. 1

16. Which one of the following is a major caste group of Sri Lanka : 1

A. Christian and Tamil

B. Buddhist and Hindu

C. Sinhali and Tamil

D. Sinhali and Christian

17. रिक्त स्थान की पूर्ति कीजिए :

——— उद्योग का उपयोग हवाई जहाज बनाने में, बर्तन तथा तार बनाने में किया जाता है। 1

18. स्तम्भ A और B में से सही विकल्प का चयन कीजिए। 1

A	B
(a) चन्द्रपुर तापीय ऊर्जा संयंत्र	(i) ओडिशा
(b) मयूरभंज लौह अयस्क की खान	(ii) अमरकंटक
(c) कलोल तेल क्षेत्र	(iii) गुजरात
(d) बॉक्साइट खदान	(iv) झारखण्ड

19. शहरी क्षेत्रों में रोजगार सृजन के लिए कोई एक तरीका सुझाइये। 1

20. भारत का सबसे प्राचीनतम कृत्रिम समुद्री पत्तन कौन सा है? 1

अथवा

भारत का सबसे गहरा, स्थल से घिरा व सुरक्षित समुद्री पत्तन कौन सा है? 1

खंड–ख

21. 'संघीय शासन' की किन्हीं तीन विशेषताओं का वर्णन कीजिए। 1×3=3

अथवा

'एकात्मक शासन' की किन्हीं तीन विशेषताओं का वर्णन कीजिए। 1×3=3

22. ''तृतीयक क्षेत्रक की गतिविधियाँ, प्राथमिक एवं द्वितीयक क्षेत्रकों के विकास में सहायता करती हैं।'' इस कथन का मूल्यांकन कीजिए। 3

अथवा

''विकास की प्रारंभिक अवस्थाओं में 'प्राथमिक क्षेत्रक' ही आर्थिक सक्रियता का सबसे महत्त्वपूर्ण क्षेत्रक रहा है।'' इस कथन का मूल्यांकन कीजिए। 3

17. Fill in the blank :

_____ industry is used for manufacturing aircraft, utensils and wires. 1

18. Choose the correct option from columns A and B. 1

A	B
(a) Chandrapur thermal power plant	(i) Odisha
(b) Mayurbhanj iron ore mines	(ii) Amarkantak
(c) Kalol oil fields	(iii) Gujarat
(d) Bauxite mines	(iv) Jharkhand

19. Suggest any one way to create employment in urban areas. 1

20. Which is the oldest artificial sea port of India? 1

Or

Which is the deepest, landlocked and well protected sea port of India? 1

Section-B

21. Describe any three features of 'federal government.' 1×3=3

Or

Describe any three features of 'unitary government.' 1×3=3

22. "Tertiary sector activities help in the development of the primary and secondary sectors." Evaluate the statement. 3

Or

" 'Primary sector' was the most important sector of economic activity at initial stages of development." Evaluate the statement. 3

23. भारतीय संविधान में वर्णित 'धर्मनिरपेक्षता' के किन्हीं तीन लक्षणों का उल्लेख कीजिए। 1×3=3

अथवा

भारतीय राजनीति में 'जातिवाद' की प्रमुख समस्याओं का उल्लेख कीजिए। 1×3=3

24. ''सक्षम परिवहन के साधन देश के तीव्र विकास हेतु पूर्व अपेक्षित हैं।'' इस कथन की उदाहरणों सहित पुष्टि कीजिए। 3

25. संसाधनों के विवेकपूर्ण उपयोग के महत्त्व का वर्णन कीजिए। 3

अथवा

संसाधन नियोजन के विविध सोपानों का वर्णन कीजिए। 3

26. अठारहवीं सदी के आखिरी दशक में ब्रिटेन की तेजी से बढ़ती हुई आबादी के किन्हीं तीन प्रभावों को स्पष्ट कीजिए। 1×3=3

अथवा

उन्नीसवीं सदी की शुरुआत में भारत के कपड़ा निर्यात में कमी क्यों आने लगी? किन्हीं तीन कारणों को स्पष्ट कीजिए। 1×3=3

27. भारत में सार्वजनिक सुविधाओं को बेहतर बनाने के लिए कोई तीन सुझाव लिखिए। 1×3=3

28. दिए गए स्रोत को पढ़िए और नीचे दिए गए प्रश्नों के उत्तर लिखिए।

स्रोत : **शहरों में आंदोलन**

आंदोलन की शुरुआत शहरी मध्यवर्ग की हिस्सेदारी के साथ हुई। हज़ारों विद्यार्थियों ने स्कूल-कॉलेज छोड़ दिए। हेडमास्टरों और शिक्षकों ने इस्तीफ़े सौंप दिए। वकीलों ने मुक़दमे लड़ना बंद कर दिया। मद्रास के अलावा ज़्यादातर प्रांतों में परिषद् चुनावों का बहिष्कार किया गया। मद्रास में ग़ैर-ब्राह्मणों द्वारा बनाई गई जस्टिस पार्टी का मानना था कि काउंसिल में प्रवेश के ज़रिए उन्हें वे अधिकार मिल सकते हैं जो सामान्य रूप से केवल ब्राह्मणों को मिल पाते हैं इसलिए इस पार्टी ने चुनावों का बहिष्कार नहीं किया।

23. Mention any three features of 'secularism' described in the Indian Constitution. 1×3=3

Or

Mention the problem of 'Casteism' in Indian politics. 1×3=3

24. "Efficient means of transport are pre-requisites for fast development of the country." Support the statement with examples. 3

25. Describe the importance of judicious use of resources. 3

Or

Describe the different steps of 'resource planning.' 3

26. Explain any three effects of population growth in England in the late eighteenth century. 1×3=3

Or

Why did the export of Indian textile decline at the beginning of the nineteenth century? Explain any three reasons. 1×3=3

27. Suggest any three ways to improve public facilities in India. 1×3=3

28. Read the source given below and answer the questions that follows:

Source : **The Movement in the Towns**

The movement started with middle-class participation in the cities. Thousands of students left government-controlled schools and colleges, headmasters and teachers resigned, and lawyers gave up their legal practices. The council elections were boycotted in most provinces except Madras, where the Justice Party, the party of the non-Brahmans, felt that entering the council was one way of gaining some power–something that usually only Brahmans had access to.

आर्थिक मोर्चे पर असहयोग का असर और भी ज़्यादा नाटकीय रहा। विदेशी सामानों का बहिष्कार किया गया, शराब की दुकानों की **पिकेटिंग** की गई, और विदेशी कपड़ों की होली जलाई जाने लगी। 1921 से 1922 के बीच विदेशी कपड़ों का आयात आधा रह गया था। उसकी क़ीमत 102 करोड़ से घटकर 57 करोड़ रह गई। बहुत सारे स्थानों पर व्यापारियों ने विदेशी चीजों का व्यापार करने या विदेशी व्यापार में पैसा लगाने से इनकार कर दिया। जब बहिष्कार आंदोलन फैला और लोग आयातित कपड़े को छोड़कर केवल भारतीय कपड़े पहनने लगे तो भारतीय कपड़ा मिलों और हथकरघों का उत्पादन भी बढ़ने लगा।

28.1 परिषद् चुनावों के बहिष्कार के संबंध में 'जस्टिस पार्टी' की भूमिका को स्पष्ट कीजिए। 1

28.2 'आर्थिक मोर्चे पर असहयोग आंदोलन' का असर नाटकीय क्यों रहा? 1

28.3 'विदेशी कपड़ा व्यापार' पर 'बहिष्कार' आंदोलन से पड़े प्रभाव को स्पष्ट कीजिए। 1

खंड–ग

29. ''बैंक, देश के आर्थिक विकास में महत्त्वपूर्ण भूमिका निभाते हैं।'' कथन की उदाहरणों सहित पुष्टि कीजिए। 5

अथवा

''ऋण कभी–कभी कर्जदारों को ऐसी परिस्थिति में धकेल देता है जहाँ से निकलना काफी कष्टदायक होता है।'' कथन की उदाहरणों सहित पुष्टि कीजिए। 5

30. प्रारंभिक जीविका निर्वाह कृषि की किन्हीं पाँच विशेषताओं का वर्णन कीजिए। 1×5=5

31. लोकतंत्र में प्रतिपक्ष की भूमिका का वर्णन कीजिए। 5

32. ''लोकतांत्रिक शासन व्यवस्थाएँ शांति और सद्भाव का जीवन जीने में नागरिकों के लिए मददगार होती हैं।'' उदाहरणों सहित कथन की पुष्टि कीजिए। 5

The effects of non-cooperation on the economic front were more dramatic. Foreign goods were boycotted, liquor shops **picketed**, and foreign cloth burnt in huge bonfires. The import of foreign cloth halved between 1921 and 1922, its value dropping from Rs. 102 crore to Rs. 57 crore. In many places merchants and traders refused to trade in foreign goods or finance foreign trade. As the boycott movement spread, and people began discarding imported clothes and wearing only Indian ones, production of Indian textile mills and handlooms went up.

28.1 Explain the role of 'Justice Party' in boycotting of council elections. 1

28.2 How was the effects of 'non-cooperation on the economic front' dramatic? 1

28.3 Explain the effect of 'Boycott' movement on 'foreign textile trade'. 1

Section-C

29. "Bank plays an important role in the economic development of the country." Support the statement with examples. 5

Or

"Credit sometimes pushes the borrower into a situation from which recovery is very painful." Support the statement with examples. 5

30. Describe any five features of primitive subsistence farming. 1×5=5

31. Describe the role of opposition party in democracy. 5

32. "Democracies lead to peaceful and harmonious life among citizens." Support the statement with examples. 5

33. नीचे दिए गए स्रोतों को पढ़िए और उनके नीचे दिए प्रश्नों के उत्तर लिखिए:

स्रोत क – अन्तरदेशीय उत्पादन

बीसवीं शताब्दी के मध्य तक उत्पादन मुख्यतः देशों की सीमाओं के अंदर ही सीमित था। इन देशों की सीमाओं को लांघने वाली वस्तुओं में केवल कच्चा माल, खाद्य पदार्थ और तैयार उत्पाद ही थे। भारत जैसे उपनिवेशों से कच्चा माल एवं खाद्य पदार्थ निर्यात होते थे और तैयार वस्तुओं का आयात होता था। व्यापार ही दूरस्थ देशों को आपस में जोड़ने का मुख्य जरिया था। यह बड़ी कंपनियाँ थीं, जिन्हें **बहुराष्ट्रीय कंपनियाँ** कहते हैं।

स्रोत ख – विदेशी व्यापार और बाज़ारों का एकीकरण

सरल शब्दों में कहा जाए, तो विदेश व्यापार घरेलू बाज़ारों अर्थात् अपने देश के बाज़ारों से बाहर के बाज़ारों में पहुँचने के लिए उत्पादकों को एक अवसर प्रदान करता है। उत्पादक केवल अपने देश के बाज़ारों में ही अपने उत्पाद नहीं बेच सकते हैं, बल्कि विश्व के अन्य देशों के बाज़ारों में भी प्रतिस्पर्धा कर सकते हैं। इसी प्रकार, दूसरे देशों में उत्पादित वस्तुओं के आयात से खरीददारों के समक्ष उन वस्तुओं के घरेलू उत्पादन के अन्य विकल्पों का विस्तार होता है।

स्रोत ग – भारत में वैश्वीकरण का प्रभाव

वैश्वीकरण और उत्पादकों – स्थानीय एवं विदेशी दोनों, के बीच वृहतर प्रतिस्पर्धा से उपभोक्ताओं, विशेषकर शहरी क्षेत्र में धनी वर्ग के उपभोक्ताओं को लाभ हुआ है। इन उपभोक्ताओं के समक्ष पहले से अधिक विकल्प हैं और वे अब अनेक उत्पादों की उत्कृष्ट गुणवत्ता और कम कीमत से लाभान्वित हो रहे हैं। परिणामतः ये लोग पहले की तुलना में आज अपेक्षाकृत उच्चतर जीवन स्तर का आनन्द ले रहे हैं। उत्पादकों और श्रमिकों पर वैश्वीकरण का एकसमान प्रभाव नहीं पड़ा है।

स्रोत क – अन्तरदेशीय उत्पादन

33.1 बहुराष्ट्रीय कंपनियाँ किस प्रकार संसार के देशों को जोड़ रही हैं? 1

33. Read the sources given below and answer the questions that follow :

Source A - Production across countries

Until the middle of the twentieth century, production was largely organised within countries. What crossed the boundaries of these countries were raw material, food stuff and finished products. Colonies such as India exported raw materials and food stuff and imported finished goods. Trade was the main channel connecting distant countries. This was before large companies called multinational corporations (MNCs) emerged on the scene.

Source B - Foreign trade and integration of markets

Foreign trade creates an opportunity for the producers to reach beyond the domestic markets, i.e., markets of their own countries. Producers can sell their produce not only in markets located within the country but can also compete in markets located in other countries of the world. Similarly, for the buyers, import of goods produced in another country is one way of expanding the choice of goods beyond what is domestically produced.

Source C - Impact of globalisation in India

Globalisation and greater competition among producers – both local and foreign producers - has been of advantage to consumers, particularly the well-off sections in the urban areas. There is greater choice before these consumers who now enjoy improved quality and lower prices for several products. As a result, these people today, enjoy much higher standards of living than was possible earlier.

Source A - Production across countries

33.1 How are MNCs a major force in connecting the countries of the world? 1

स्रोत ख – विदेशी व्यापार और बाज़ारों का एकीकरण

33.2 विदेशी व्यापार किस प्रकार देशों को जोड़ने का प्रमुख मार्ग है? 2

स्रोत ग – भारत में वैश्वीकरण का प्रभाव

33.3 वैश्वीकरण किस प्रकार उपभोक्ताओं के लिए लाभकारी है? 2

34. यूरोप में उन्नीसवीं सदी के शुरुआती दशकों में राष्ट्रीय एकता के विचार उदारवाद से किस प्रकार जुड़े थे? स्पष्ट कीजिए। 5

अथवा

यूनान के स्वतंत्रता संग्राम ने किस प्रकार यूरोप के शिक्षित अभिजात वर्ग में राष्ट्रीय भावनाओं का संचार किया? व्याख्या कीजिए। 5

खंड–घ

मानचित्र कौशल आधारित प्रश्न

35. (a) दो लक्षण 'A' और 'B' दिए गए भारत के राजनीतिक रेखा–मानचित्र में अंकित किए गए हैं। इन लक्षणों को निम्नलिखित जानकारी की सहायता से पहचानिए और उनके सही नाम मानचित्र पर खींची गई रेखाओं पर लिखिए। 1×2=2

(A) वह स्थान जहाँ भारतीय राष्ट्रीय कांग्रेस का अधिवेशन हुआ।

(B) वह स्थान जहाँ से नील की खेती करने वाले किसानों का आंदोलन प्रारंभ हुआ।

(b) इसी दिए गए भारत के राजनीतिक रेखा–मानचित्र में निम्नलिखित में से किन्हीं **चार** को उपयुक्त चिह्नों से दर्शाइए और उनके नाम लिखिए। 1×4=4

(i) सरदार सरोवर	बाँध
(ii) भिलाई	लोहा और इस्पात संयंत्र
(iii) पुणे	सॉफ्टवेयर टेक्नोलॉजी पार्क
(iv) कोच्चि	प्रमुख समुद्री पत्तन
(v) इंदौर	सूती वस्त्र उद्योग
(vi) नरोरा	आणविक ऊर्जा संयंत्र

Source B - Foreign trade and integration of markets

33.2 How does foreign trade become a main channel in connecting countries? 2

Source C - Impact of globalisation in India

33.3 How is globalisation beneficial for consumers? 2

34. How did ideas of national unity in early nineteenth century Europe allied to the ideology of liberalism? Explain. 5

Or

How did Greek war of independence mobilise nationalist feelings among the educated elite across Europe? Explain. 5

Section-D

Map Skill Based Question

35. (a) Two features 'A' and 'B' are marked on the given political outline map of India. Identify these features with the help of the following informations and write their correct names on the lines marked near them. 1×2=2

(A) The place where the Indian National Congress Session was held.

(B) The place where the movement of Indigo planters was started.

(b) Locate and label any **four** of the following with appropriate symbols on the same given political outline map of India. 1×4=4

(i) Sardar Sarovar	Dam
(ii) Bhilai	Iron and Steel Plant
(iii) Pune	Software Technology Park
(iv) Kochi	Major Sea Port
(v) Indore	Cotton Textile Industry
(vi) Naraura	Nuclear Power Plant

नोट : निम्नलिखित प्रश्न **केवल दृष्टिबाधित परीक्षार्थियों के लिए** प्रश्न संख्या 35 के स्थान पर हैं। किन्हीं **छः** प्रश्नों के उत्तर लिखने हैं।

35.1 उस राज्य का नाम लिखिए, जहाँ भारतीय राष्ट्रीय कांग्रेस ने अपना अधिवेशन 1920 में आयोजित किया। 1

35.2 उस राज्य का नाम लिखिए, जहाँ से नील की खेती करने वाले किसानों का आंदोलन प्रारंभ हुआ। 1

35.3 उस राज्य का नाम लिखिए, जहाँ जलियांवाला बाग घटना घटित हुई। 1

35.4 उस राज्य का नाम लिखिए, जहाँ सरदार सरोवर बाँध स्थित है। 1

35.5 उस राज्य का नाम लिखिए, जहाँ भिलाई लोहा और इस्पात संयंत्र स्थित है। 1

35.6 उस राज्य का नाम लिखिए, जहाँ पुणे सॉफ्टवेयर टेक्नोलॉजी पार्क स्थित है। 1

35.7 उस राज्य का नाम लिखिए, जहाँ कोच्चि 'समुद्री पत्तन' स्थित है। 1

35.8 उस राज्य का नाम लिखिए, जहाँ इंदौर सूती वस्त्र उद्योग स्थित है। 1

Note : The following questions are for **Visually Impaired Candidates only** in lieu of Q. No. 35. Attempt any **six** questions.

35.1 Name the State where the session of Indian National Congress was held in 1920. 1

35.2 Name the State where the movement of Indigo planters was started. 1

35.3 Name the State where the Jallianwala Bagh massacre occured. 1

35.4 Name the State where Sardar Sarovar Dam is located. 1

35.5 Name the State where Bhilai Iron and Steel plant is located. 1

35.6 Name the State where Pune Software Technology Park is located. 1

35.7 Name the State where Kochi 'Sea Port' is located. 1

35.8 Name the State where Indore cotton textile industry is located. 1

Map for Q. No. 35

नक्शा प्रश्न संख्या 35 के लिए

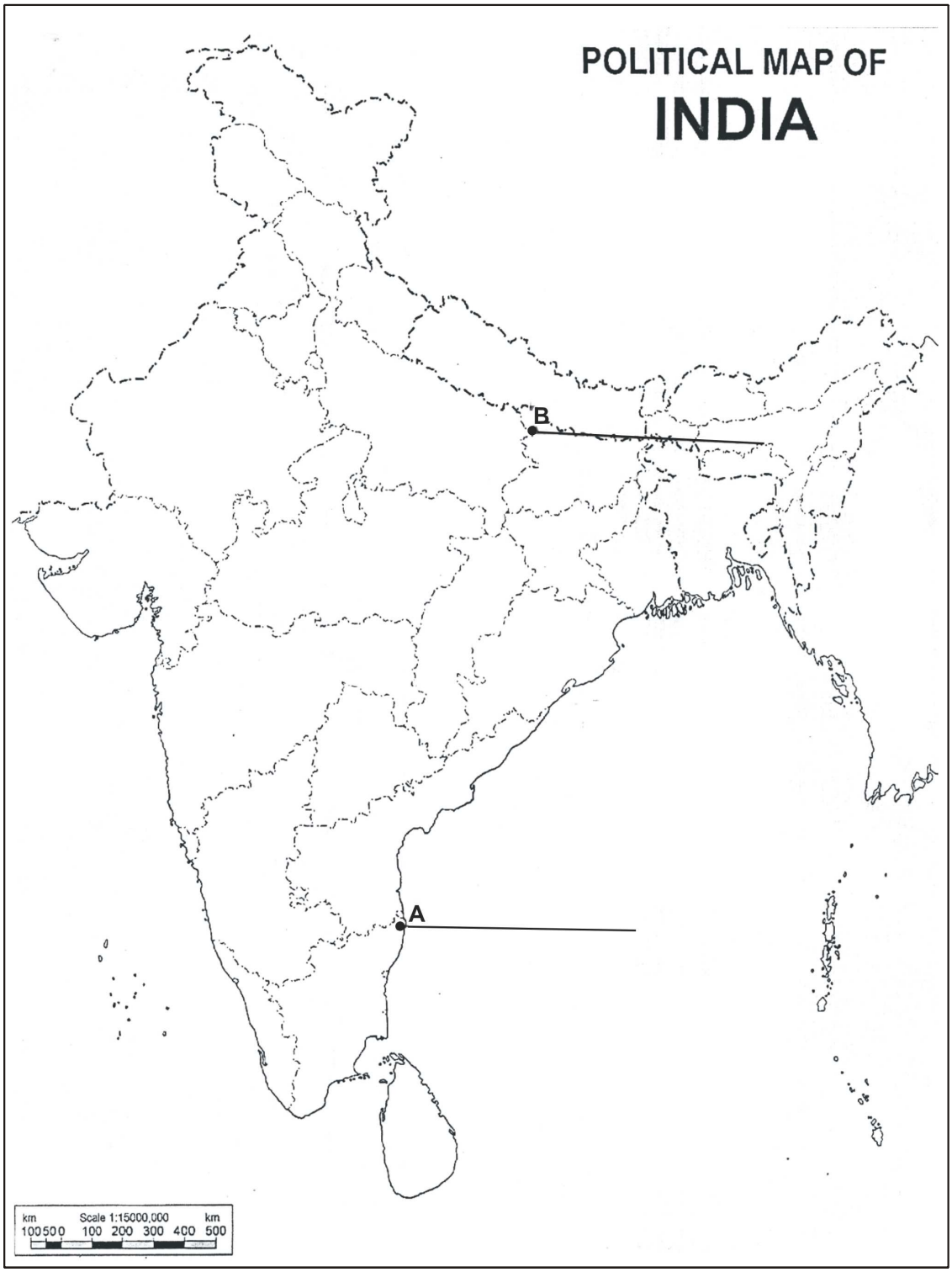

✂ Cut Here यहाँ से काटें ---

✂ Cut Here यहाँ से काटें ---

Series : JBB/2

SET – 1

कोड नं.
Code No. 32/2/1

रोल नं.
Roll No.

परीक्षार्थी कोड को उत्तर-पुस्तिका के मुख-पृष्ठ पर अवश्य लिखें ।
Candidates must write the Code on the title page of the answer-book.

	नोट		NOTE
(I)	कृपया जाँच कर लें कि इस प्रश्न-पत्र में मुद्रित पृष्ठ **13 + मानचित्र** हैं ।	(I)	Please check that this question paper contains **13 + Map** printed pages.
(II)	प्रश्न-पत्र में दाहिनें हाथ की ओर दिए गए कोड नम्बर को छात्र उत्तर-पुस्तिका के मुख-पृष्ठ पर लिखें ।	(II)	Code number given on the right hand side of the question paper should be written on the title page of the answer-book by the candidate.
(III)	कृपया जाँच कर लें कि इस प्रश्न-पत्र में **35** प्रश्न हैं ।	(III)	Please check that this question paper contains **35** questions.
(IV)	**कृपया प्रश्न का उत्तर लिखना शुरू करने से पहले, प्रश्न का क्रमांक अवश्य लिखें ।**	(IV)	**Please write down the Serial Number of the question in the answer-book before attempting it.**
(V)	इस प्रश्न-पत्र को पढ़ने के लिए 15 मिनट का समय दिया गया है । प्रश्न-पत्र का वितरण पूर्वाह्न में 10.15 बजे किया जाएगा । 10.15 बजे से 10.30 बजे तक छात्र केवल प्रश्न-पत्र को पढ़ेंगे और इस अवधि के दौरान वे उत्तर-पुस्तिका पर कोई उत्तर नहीं लिखेंगे ।	(V)	15 minute time has been allotted to read this question paper. The question paper will be distributed at 10.15 a.m. From 10.15 a.m. to 10.30 a.m., the students will read the question paper only and will not write any answer on the answer-book during this period.

सामाजिक विज्ञान

SOCIAL SCIENCE

*निर्धारित समय : **3** घण्टे* — *अधिकतम अंक : **80***

*Time allowed : **3** hours* — *Maximum Marks : **80***

सामान्य निर्देश :

निम्नलिखित निर्देशों को बहुत सावधानी से पढ़िए और उनका पालन कीजिए :

(i) *प्रश्न–पत्र* ***चार*** *खण्डों में विभाजित किया गया है – क, ख, ग एवं घ ।*
इस प्रश्नपत्र में प्रश्नों की संख्या ***35*** *है ।* ***सभी*** *प्रश्न अनिवार्य हैं ।*

(ii) ***खण्ड–क*** *में प्रश्न संख्या* ***1*** *से* ***20*** *तक अतिलघुउत्तरीय प्रकार के प्रश्न हैं । प्रत्येक प्रश्न* ***1*** *अंक का है ।*

(iii) ***खण्ड–ख*** *में प्रश्न संख्या* ***21*** *से* ***28*** *तक लघुउत्तरीय प्रकार के प्रश्न हैं । प्रत्येक प्रश्न* ***3*** *अंक का है । प्रत्येक प्रश्न का उत्तर लगभग* ***80*** *शब्दों में लिखिए ।*

(iv) ***खण्ड–ग*** *में प्रश्न संख्या* ***29*** *से* ***34*** *तक दीर्घ उत्तरीय प्रकार के प्रश्न हैं । प्रत्येक प्रश्न* ***5*** *अंक का है । प्रत्येक प्रश्न का उत्तर लगभग* ***120*** *शब्दों में लिखिए ।*

(v) ***खण्ड–घ*** *प्रश्न संख्या* ***35*** *मानचित्र आधारित है , यह प्रश्न 6 अंक का है । जो कि इतिहास से (****35*** *अ –* ***दो*** *अंक) तथा भूगोल (****35*** *ब –* ***चार*** *अंक) से संबंधित है ।*

(vi) *उत्तर संक्षिप्त तथा बिंदुवार होना चाहिए और साथ ही उपरोक्त शब्द सीमा का यथासंभव पालन कीजिए ।*

(vii) *प्रश्न–पत्र में समग्र पर कोई विकल्प नहीं है । तथापि कुछ प्रश्नों में आंतरिक विकल्प दिए गए हैं । ऐसे प्रश्नों में* ***केवल एक ही विकल्प का उत्तर*** *लिखिए ।*

(viii) *मानचित्र को अपनी उत्तर पुस्तिका के साथ नत्थी करें ।*

(ix) *इसके अतिरिक्त, आवश्यकतानुसार, प्रत्येक खंड और प्रश्न के साथ यथोचित निर्देश दिए गए हैं ।*

खण्ड – क

1. निम्नलिखित में से कौन सा वियना संधि 1815 की परिणाम नहीं था ?
   (a) उत्तर में नीदरलैंडस का राज्य स्थापित किया गया ।
   (b) ऑस्ट्रिया को उत्तरी इटली का नियंत्रण सौंपा गया ।
   (c) प्रशा को उसकी पश्चिमी सीमा पर महत्त्वपूर्ण नए इलाके दिए गए ।
   (d) रूस को जर्मन महासंघ के 39 राज्य सौंपे गये । **1**

2. गाँधीजी ने 'खिलाफत' के मुद्दे का समर्थन क्यों किया ? एक प्रमुख कारण लिखिए । **1**

3. किस देश ने 868 ई. में बौद्ध डायमंड सूत्र को मुद्रित किया ? **1**

4. 'आयात शुल्क' शब्द को परिभाषित कीजिए । **1**

   अथवा

   'फ्लाई शटल' क्या है ? **1**

General Instructions :

Read the following instructions very carefully and strictly follow them :

(i) *Question paper comprises* ***four*** *Sections,* ***A, B C*** *and* ***D****.*
There are ***35*** *questions in the question paper.* ***All*** *questions are compulsory.*

(ii) ***Section A*** *– question no.* ***1*** *to* ***20*** *are very short answer type questions, carrying* ***1*** *mark each.*

(iii) ***Section B*** *– question no.* ***21*** *to* ***28*** *are short answer type questions, carrying* ***3*** *marks each. Answer to each question should not exceed* ***80*** *words.*

(iv) ***Section C*** *– question no.* ***29*** *to* ***34*** *are long answer type questions, carrying* ***5*** *marks each. Answer to each question should not exceed* ***120*** *words.*

(v) ***Section D*** *– question no.* ***35*** *is map based carrying 6 marks with two parts* ***35 a*** *from History (****2*** *marks) and* ***35 b*** *from Geography (****4*** *marks).*

(vi) *Answer should be brief and to the point. Also the above word limit be adhered to as far as possible.*

(vii) *There is no overall choice in the question paper. However, an internal choice has been provided in few questions. Only one of the choices in such questions have to be attempted.*

(viii) *Attach MAP along with your answer book.*

(ix) *In addition to this, separate instructions are given with each section and question, wherever necessary.*

Section – A

1. Which one of the following was NOT the result of the Treaty of Vienna 1815 ?
   (a) The Kingdom of the Netherlands was setup in the North.
   (b) Austria was given control of Northern Italy.
   (c) Prussia was given important new territories on its western frontiers.
   (d) Russia was given German confederation of 39 states. **1**

2. Why did Gandhiji support the 'Khilafat' issue ? Write main reason. **1**

3. Which country printed the Buddhist Diamond Sutra in 868 A.D. ? **1**

4. Define the term 'Tariff'. **1**

   OR

   What is a 'Fly Shuttle' ? **1**

5. रिक्त स्थान की पूर्ति कीजिए :

प्रिंटिंग प्रेस पहले पहल गोवा में _____ धर्म सुधारकों के साथ आया । **1**

अथवा

कैथलिक पुजारियों ने 1579 में कोचीन में पहली _____ किताब छापी । **1**

6. बिब्लियोथीक ब्ल्यू का फ्रांस में चलन अधिक क्यों था ? निम्नलिखित में से सही विकल्प का चयन कीजिए :

(a) ये सस्ती और छोटे आकार की थीं । (b) इन्हें सरकार द्वारा प्रोन्नत किया गया ।

(c) ये बड़े आकार की रंगीन पुस्तकें थीं । (d) ये अच्छे कागज पर छपी थीं । **1**

7. "मुद्रण संस्कृति ने फ्रांसीसी क्रांति के लिए अनुकूल परिस्थितियाँ रची ।" निम्नलिखित में से कौन सा विकल्प कथन की पुष्टि करता है ?

(a) छपाई के चलते ज्ञानोदय के चिंतकों के विचारों का प्रसार हुआ ।

(b) लेखन ने आधुनिकता और निरंकुशवाद की आलोचना पेश की ।

(c) छपाई ने पादरियों की संवाद व वाद-विवाद की नयी संस्कृति को जन्म दिया ।

(d) मुद्रण संस्कृति ने केवल कुलीन वर्ग के विचारों का प्रसार किया । **1**

8. उपयुक्त सूचना से निम्नलिखित तालिका को पूरा कीजिए :

स्वामित्व के आधार पर संसाधनों के प्रकार

संसाधन	**उदाहरण / प्रकार**
A ?	चारागाह, तालाब आदि
B ?	किसान की खेती की जमीन

½ + ½ = 1

9. स्वतंत्रता प्राप्ति के तुरंत बाद पश्चिमी तट पर विकसित किए गए प्रमुख समुद्री पत्तन का नाम लिखिए । **1**

अथवा

भारत के अन्तःस्थलीय नदीय प्रमुख समुद्री पत्तन का नाम लिखिए । **1**

10. कैगा आणविक ऊर्जा संयंत्र निम्न में से किस राज्य में स्थित है ?

(a) कर्नाटक (b) केरल (c) तमिलनाडु (d) तेलंगाना **1**

11. स्तम्भ A व स्तम्भ B में से सही विकल्प का चयन कीजिए ।

	स्तम्भ A		**स्तम्भ B**
(a)	मयूरभंज लोह अयस्क की खान	(i)	गुजरात
(b)	चन्द्रपुरा तापीय ऊर्जा संयंत्र	(ii)	झारखंड
(c)	बॉक्साइट की खदान	(iii)	ओडिशा
(d)	कलोल तेल क्षेत्र	(iv)	अमरकंटक

1

5. Fill in the blanks :
The printing press first came to Goa with _____ missionaries. **1**

OR

Catholic priests printed the first _____ book in 1579 at Cochin. **1**

6. Why were the 'Bibliotheque Bleue' popular in France ? Choose the correct option from the following :
(a) They were cheap and small books.
(b) They were promoted by the State.
(c) They were voluminous and colourful.
(d) They were printed on good quality of paper. **1**

7. "Print culture created the conditions within which French Revolution occurred." Which one of the following option support this statement ?
(a) Print popularized the ideas of the enlightened thinkers.
(b) Provided a critical commentary on modernity and despotism.
(c) Print created a new culture of dialogue and debate of clergies.
(d) Print culture spread the views of Nobility only. **1**

8. Fill in the blanks of the following table with suitable information.
Type of Resources : On the basis of Ownership

Resource	Examples / Type
A ?	Grazing grounds, ponds etc.
B ?	Cultivated land of farmer.

½ + ½ = 1

9. Name the first major sea port developed soon after Independence on the Western Coast. **1**

OR

Name the inland riverine major sea port of India. **1**

10. In which of the following states Kaiga Nuclear Power plant is located ?
(a) Karnataka (b) Kerala (c) Tamil Nadu (d) Telangana **1**

11. Choose correct option from Column A and Column B.

	Column A		Column B
(a)	Mayurbhanj Iron Ore Mines	(i)	Gujarat
(b)	Chandrapura Thermal Power Plant	(ii)	Jharkhand
(c)	Bauxite Mines	(iii)	Odisha
(d)	Kalol Oil Fields	(iv)	Amarkantak

1

12. रिक्त स्थान की पूर्ति कीजिए :
राजस्थान में स्थित _____ पवन ऊर्जा के प्रभावी प्रयोग के लिए जाना जाता है । **1**

13. बेल्जियम के निवासी प्रमुख रूप से निम्नलिखित में से कौन सी दो भाषाएँ बोलते हैं ?
(a) फ्रेंच व अंग्रेजी (b) डच व फ्रेंच (c) रूसी व डच (d) रूसी व फ्रेंच **1**

14. श्रीलंका में तमिलों के अलगाव का प्रमुख कारण स्पष्ट कीजिए । **1**

15. सरकार के विभिन्न स्तरों के आधार पर सत्ता के बँटवारे का सही विकल्प चुनिए ।
(a) विभिन्न दबाव समूहों के मध्य
(b) विभिन्न सामाजिक समूहों के मध्य
(c) विधायिका, कार्यपालिका एवं न्यायपालिका के मध्य
(d) संघ सरकार, राज्य सरकार एवं स्थानीय निकाय के मध्य **1**

16. महिलाओं को पुरुषों के समान हर कार्य क्षेत्र में समान वेतन पाने के लिए कोई एक सुझाव लिखिए । **1**

अथवा

सभी धर्मों में वर्णित परिवार कानून में बदलाव करने के लिए कोई एक सुझाव लिखिए । **1**

17. स्तम्भ A व स्तम्भ B में से सही विकल्प का चयन कीजिए :

स्तम्भ A	**स्तम्भ B**
(a) पंजाब के समृद्ध किसान	(i) काम करने के अधिक दिन तथा बेहतर मजदूरी
(b) भूमिहीन ग्रामीण मजदूर	(ii) सिंचाई के लिए अतिरिक्त साधनों की उपलब्धता
(c) किसान जो खेती के लिए केवल वर्षा पर निर्भर है ।	(iii) किसानों को उनकी उपज के लिए ज्यादा समर्थन मूल्य
(d) शहर के अमीर परिवार की एक लड़की	(iv) उसे अपने भाई के समान आजादी मिलती है । **1**

18. तालिका का अध्ययन कीजिए तथा नीचे दिए गए प्रश्न का उत्तर दीजिए :

हरियाणा, केरल और बिहार के कुछ तुलनात्मक आँकड़े

राज्य	**शिशु मृत्यु दर प्रति 1,000 जीवित जन्में (2016)**	**साक्षरता दर % (2011)**	**निवल उपस्थिति अनुपात (प्रति 100 व्यक्ति) उच्चतर (आयु 14 तथा 15 वर्ष) 2013-14**
हरियाणा	33	82	61
केरल	10	94	83
बिहार	38	62	43

स्रोत : आर्थिक सर्वेक्षण, 2017-18 वॉल्यूम 2, भारत सरकार, राष्ट्रीय नमूना सर्वेक्षण संगठन (रिपोर्ट संख्या 575)

किस राज्य की साक्षरता दर सबसे अधिक है ? **1**

19. 'द्वितीयक क्षेत्रक' की किसी एक गतिविधि के विकास के लिए कोई एक उपाय सुझाइए । **1**

20. संगठित एवं असंगठित क्षेत्र में अंतर स्पष्ट कीजिए । **1**

अथवा

'प्रच्छन बेरोजगारी' के अर्थ को स्पष्ट कीजिए । **1**

12. Fill in the blank :
_____ is well known for effective use of wind energy in Rajasthan. **1**

13. Which two languages among the following are prominently spoken by Belgium Nationals ?
(a) French and English (b) Dutch and French
(c) Russian and Dutch (d) Russian and French **1**

14. Explain the main reason for the alienation of Tamils in Sri Lanka. **1**

15. Identify the correct option of power sharing on the basis of different levels of government.
(a) Among different pressure groups.
(b) Among different social groups.
(c) Legislature, Executive and Judiciary.
(d) Union Government, State Government and Local bodies. **1**

16. Suggest any one way to pay equal wages to women in all areas of work as equal to men. **1**

OR

Suggest any one way to change 'family laws' of all religions. **1**

17. Match Column A with Column B and choose the correct option given below :

Column A	Column B
(a) Prosperous farmers from Punjab.	(i) More days of work and better wages.
(b) Landless rural labourers.	(ii) Availability of additional sources of irrigation facilities.
(c) Farmers who depend only on rain for growing crops.	(iii) Higher support prices for their crops for farmers.
(d) A girl from a rich urban family.	(iv) She gets as much freedom as her brother.

1

18. Study the table and answer the question that follow :

Some comparative data on Haryana, Kerala and Bihar

State	Infant Mortality Rate per 1,000 live births (2016)	Literacy Rate % (2011)	Net Attendance Ratio (per 100 persons) secondary stage (age 14 and 15 years) 2013-14
Haryana	33	82	61
Kerala	10	94	83
Bihar	38	62	43

Sources : Economic Survey 2017-18 Vol. 2. Government of India ; National Sample Survey Organisation. (Report No. 575).

Which State has the highest literacy rate ? **1**

19. Suggest any one measure for the development of any activity of 'Secondary Sector'. **1**

20. Distinguish between 'Organised' and 'Unorganised Sector'. **1**

OR

Explain the meaning of Disguised Unemployment. **1**

खण्ड – ख

21. दिए गए स्रोत को पढ़िए और उसके नीचे दिए गए प्रश्नों का उत्तर लिखिए :

असहयोग ही क्यों ?

अपनी प्रसिद्ध पुस्तक हिंद स्वराज (1909) में महात्मा गांधी ने कहा था कि भारत में ब्रिटिश शासन भारतीयों के सहयोग से ही स्थापित हुआ था और यह शासन इसी सहयोग के कारण चल पा रहा है । अगर भारत के लोग अपना सहयोग वापस ले लें तो साल भर के भीतर ब्रिटिश शासन ढह जाएगा और स्वराज की स्थापना हो जाएगी ।

असहयोग का विचार आंदोलन कैसे बन सकता था ? गांधीजी का सुझाव था कि यह आंदोलन चरणबद्ध तरीके से आगे बढ़ना चाहिए । सबसे पहले लोगों को सरकार द्वारा दी गई पदवियाँ लौटा देनी चाहिए और सरकारी नौकरियों, सेना, पुलिस, अदालतों, विधायी परिषदों, स्कूलों और विदेशी वस्तुओं का **बहिष्कार** करना चाहिए । अगर सरकार दमन का रास्ता अपनाती है तो व्यापक सविनय अवज्ञा अभियान भी शुरू किया जाए । 1920 की गर्मियों में गांधीजी और शौकत अली आंदोलन के लिए समर्थन जुटाते हुए देश भर में यात्राएँ करते रहे ।

(21.1) गाँधीजी ने भारत में ब्रिटिश साम्राज्य से लड़ने के लिए किसे हथियार बनाया ?

(21.2) अंग्रेज भारत में कैसे जमे ?

(21.3) असहयोग को आंदोलन बनाने के लिए गाँधीजी के विचारों को स्पष्ट कीजिए । **1 × 3 = 3**

22. ब्रिटेन में कार्न लॉ के समाप्त करने के किन्हीं तीन प्रभावों को स्पष्ट कीजिए । **1 × 3 = 3**

अथवा

मशीन उद्योगों के युग से पहले अंतर्राष्ट्रीय बाजार में भारत के रेशमी और सूती उत्पादों के प्रभावशाली होने के किन्हीं तीन कारणों को स्पष्ट कीजिए । **1 × 3 = 3**

23. भारत में जूट (पटसन) उद्योग के समक्ष आईं किन्हीं तीन प्रमुख समस्याओं का वर्णन कीजिए । **1 × 3 = 3**

अथवा

किसी क्षेत्र में उद्योग को प्रभावित करने वाले किन्हीं तीन कारकों का वर्णन कीजिए । **1 × 3 = 3**

24. "भारत में सड़कों का वितरण समान नहीं है ।" इस कथन की उदाहरणों सहित पुष्टि कीजिए । **1 × 3 = 3**

25. भारतीय संविधान में वर्णित 'संघ सूची' की किन्हीं तीन विशेषताओं का वर्णन कीजिए । **1 × 3 = 3**

26. भारतीय राजनीति में सांप्रदायिकता की किन्हीं तीन समस्याओं का वर्णन कीजिए । **1 × 3 = 3**

अथवा

भारत की विधायिका में महिलाओं के कम प्रतिनिधित्व की समस्या का वर्णन कीजिए । **3**

27. पर्यावरण में गिरावट के सुधार के लिए कोई तीन उपाय सुझाइए । **3**

Section – B

21. **Read the source given below and answer the questions that follows :**

Why Non-cooperation ?

In his famous book Hind Swaraj (1909) Mahatma Gandhi declared that British rule was established in India with the cooperation of Indians, and had survived only because of this cooperation. If Indians refused to cooperate, British rule in India would collapse within a year, and swaraj would come.

How could non-cooperation become a movement ? Gandhiji proposed that the movement should unfold in stages. It should begin with the surrender of titles that the government awarded, and a boycott of civil services, army, police, courts and legislative councils, schools, and foreign goods. Then, in case the government used repression, a full civil disobedience campaign would be launched. Through the summer of 1920 Mahatma Gandhi and Shaukat Ali toured extensively, mobilizing popular support for the movement.

(21.1) What was the weapon of Gandhiji to fight against British Empire in India ?

(21.2) How did the British survive in India ?

(21.3) Explain Gandhiji's idea for making non-cooperation as movement.

1 × 3 = 3

22. Explain any three effects of scraping Corn laws in Britain. **1 × 3 = 3**

OR

Explain any three reasons for the domination of silk and cotton goods of India in the International market, before the age of machine industries. **1 × 3 = 3**

23. Describe any three major problems faced by the Jute industry in India. **1 × 3 = 3**

OR

Describe any three factors affecting location of industry in a region. **1 × 3 = 3**

24. "Distribution of roads is not uniform in India." Support the statement with examples. **1 × 3 = 3**

25. Describe any three characteristics of 'Union List' mentioned in the Indian Constitution. **1 × 3 = 3**

26. Describe any three problems of communalism in Indian politics. **1 × 3 = 3**

OR

Describe the problems of low representation of women in Indian legislature. **3**

27. Suggest any three measures to improve environmental degradation. **3**

28. "संगठित क्षेत्रक के कर्मचारियों को 'रोजगार सुरक्षा' के लाभ मिलते हैं ।" इस कथन का मूल्यांकन कीजिए । **3**

अथवा

"भारत में सेवा क्षेत्रक की सभी सेवाओं में समान रूप से संवृद्धि नहीं हो रही है ।" इस कथन का मूल्यांकन कीजिए । **3**

खण्ड – ग

29. जर्मनी के एकीकरण में ऑटोवॉन बिस्मार्क की भूमिका को स्पष्ट कीजिए । **5**

अथवा

इटली के एकीकरण में ज्युत्सेपे मेत्सनी की भूमिका को स्पष्ट कीजिए । **5**

30. भारतीय कृषि में किन्हीं पाँच प्रौद्योगिकीय और संस्थागत सुधारों को स्पष्ट कीजिए । **1 × 5 = 5**

31. 'राजनीतिक दल' को परिभाषित कीजिए । भारत में राजनीतिक दलों के समक्ष किन्हीं चार चुनौतियों का वर्णन कीजिए । **1 + 4 = 5**

32. निम्नलिखित स्रोतों को पढ़िए और उनके नीचे दिए गए प्रश्नों के उत्तर लिखिए :

स्रोत – A उत्तरदायी, जिम्मेवार और वैध शासन

लोकतंत्र में सबसे बड़ी चिंता यह होती है कि लोगों का अपना शासक चुनने का अधिकार और शासकों पर नियंत्रण बरकरार रहे । वक्त–जरूरत और यथासंभव इन चीज़ों के लिए लोगों को निर्णय प्रक्रिया में भागीदारी करने में सक्षम होना चाहिए ताकि लोगों के प्रति ज़िम्मेवार सरकार बन सके और सरकार लोगों की जरूरतों और उम्मीदों पर ध्यान दे ।

स्रोत – B आर्थिक संवृद्धि और विकास

तानाशाही वाले कम विकसित देशों और लोकतांत्रिक व्यवस्था वाले कम विकसित देशों के बीच का अंतर नगण्य सा है । पर हम उम्मीद कर सकते हैं कि इस मामले में लोकतांत्रिक व्यवस्था तानाशाही से नहीं पिछड़े ।

स्रोत – C नागरिकों की गरिमा और आज़ादी

भारत में लोकतांत्रिक व्यवस्था ने कमज़ोर और भेदभाव का शिकार हुई जातियों के लोगों के समान दर्जे और समान अवसर के दावे को बल दिया है । आज भी जातिगत भेदभाव और दमन के उदाहरण देखने को मिलते हैं पर इनके पक्ष में कानूनी या नैतिक बल नहीं होता । संभवतः इसी अहसास के चलते आम लोग अपने लोकतांत्रिक अधिकारों के प्रति ज़्यादा चौकस हुए हैं ।

स्रोत – A उत्तरदायी, जिम्मेवार और वैध शासन

(32.1) लोकतांत्रिक सरकार नागरिकों को राजनीतिक निर्णय लेने का हिस्सा कैसे बनाती है ? **1**

28. "Workers in the organized sector enjoy security of employment." Evaluate the statement. **3**

OR

"All the services of the 'service sector' are not growing equally well." Evaluate the statement. **3**

Section – C

29. Explain the role of Otto Von Bismarck in the Unification of Germany. **5**

OR

Explain the role of Giuseppe Mazzini in the Unification of Italy. **5**

30. Explain any five technological and institutional reforms in the Indian agriculture. **1 × 5 = 5**

31. Define 'Political Party'. Describe any four main challenges faced by the Indian political parties. **1 + 4 = 5**

32. Read the following sources and answer the questions that follows :

Source A – Accountable, responsive and legitimate government

In a democracy, we are most concerned with ensuring that people will have the right to choose their rulers and people will have control over the rulers. Whenever possible and necessary, citizens should be able to participate in decision making that affects them all. Therefore, the most basic outcome of democracy should be that it produces a government that is accountable to the citizens, and responsive to the needs and expectations of the citizens.

Source B – Economic growth and development

The difference in the rates of economic development between less developed countries with dictatorships and democracies is negligible. Overall, we cannot say that democracy is a guarantee of economic development. But we can expect democracy not to lag behind dictatorships in this respect.

Source C – Dignity and freedom of the citizens

Democracy in India has strengthened the claims of the disadvantaged and discriminated castes for equal status and equal opportunity. There are instances still of caste-based inequalities and atrocities, but these lack the moral and legal foundations. Perhaps it is the recognition that makes ordinary citizens value their democratic rights.

Source A – Accountable, responsive and legitimate government

(32.1) How does democratic government develop mechanism for citizens to be the part of political decision making ? **1**

स्रोत – B आर्थिक संवृद्धि और विकास

(32.2) किस हद तक हम कह सकते हैं कि लोकतंत्र आर्थिक विकास के लिए काम करता है ? अपने उत्तर को दो बिंदुओं से स्पष्ट कीजिए । **2**

स्रोत – C नागरिकों की गरिमा और आज़ादी

(32.3) किस हद तक लोकतंत्र व्यक्ति की गरिमा और स्वतंत्रता को बढ़ावा देता है ? एक उदाहरण के साथ स्पष्ट कीजिए । **2**

33. "भारतीय रिजर्व बैंक ऋणों के औपचारिक स्रोतों की कार्यप्रणाली पर नजर रखता है ।" इस कथन की उदाहरणों सहित पुष्टि कीजिए । **5 × 1 = 5**

अथवा

"स्वयं सहायता समूह कर्जदारों को ऋणाधार की कमी की समस्या से उबारने में मदद करते हैं ।" इस कथन की उदाहरणों सहित पुष्टि कीजिए । **5**

34. विश्व व्यापार संगठन किस प्रकार सभी देशों में मुक्त व्यापार की सुविधा देता है ? उदाहरणों सहित विश्लेषण कीजिए । **5 × 1 = 5**

खण्ड – घ
मानचित्र आधारित प्रश्न

35. (a) दो लक्षण 'A' और 'B' दिए गए भारत के राजनीतिक रेखा–मानचित्र में अंकित किए गए हैं । इन लक्षणों को निम्नलिखित जानकारी की सहायता से पहचानिए और उनके सही नाम मानचित्र पर खींची गई रेखाओं पर लिखिए :

(A) वह स्थान जहाँ जलियाँवाला बाग हत्याकांड हुआ ।

(B) वह स्थान जहाँ गांधीजी ने सूती मिल मजदूरों के पक्ष में सत्याग्रह किया । **1 × 2 = 2**

(b) इसी दिए गए भारत के राजनीतिक रेखा–मानचित्र में निम्नलिखित में से किन्हीं चार को उपयुक्त चिह्नों से दर्शाइए और उनके नाम लिखिए :

(i) टिहरी – बाँध

(ii) इंदौर – सूती वस्त्र उद्योग केन्द्र

(iii) विजयनगर – लोहा और इस्पात संयंत्र

(iv) नोएडा – सॉफ्टवेयर टेक्नोलॉजी पार्क

(v) चेन्नई – प्रमुख समुद्री पत्तन

(vi) तारापुर – आणविक ऊर्जा संयंत्र **4**

नोट : निम्नलिखित प्रश्न केवल दृष्टिबाधित परीक्षार्थियों के लिए प्रश्न संख्या 35 के स्थान पर, किन्हीं छः का उत्तर दीजिए :

(35.1) उस राज्य का नाम लिखिए जहाँ जलियाँवाला बाग हत्याकांड हुआ ।

(35.2) उस स्थान का नाम लिखिए जहाँ गाँधीजी ने सूती मिल मजदूरों के पक्ष में सत्याग्रह किया ।

(35.3) उस स्थान का नाम लिखिए जहाँ भारतीय राष्ट्रीय कांग्रेस का अधिवेशन 1927 में हुआ था ।

(35.4) उस राज्य का नाम लिखिए जहाँ टिहरी बाँध स्थित है ।

(35.5) उस राज्य का नाम लिखिए जहाँ दुर्ग लौह अयस्क खान है ।

(35.6) उस राज्य का नाम लिखिए जहाँ विजयनगर लौह इस्पात संयंत्र स्थित है ।

(35.7) उस राज्य का नाम लिखिए जहाँ नोएडा सॉफ्टवेयर टेक्नोलॉजी पार्क स्थित है ।

(35.8) उस राज्य का नाम लिखिए जहाँ चेन्नई समुद्री पत्तन स्थित है । **1 × 6 = 6**

Source B – Economic growth and development

(32.2) To what extent we can say democracy work for economic development ? Elucidate your answer in two points. **2**

Source C – Dignity and freedom of the citizens

(32.3) To what extent democracy promote dignity and freedom of individual ? Elucidate with an example. **2**

33. "The Reserve Bank of India supervises the functioning of formal sources of loans." Support the statement with examples. **5 × 1 = 5**

OR

"The Self-Help Groups help borrowers to overcome the problem of lack of collateral security." Support the statement with examples. **5**

34. How does World Trade Organisation facilitate free trade for all countries ? Analyse with examples. **5 × 1 = 5**

Section – D

Map Based Question

35. (a) Two features A and B are marked on the given political outline map of India. Identify these features with the help of the following informations and write their correct names on the lines marked near them.

(A) The place where Jallianwalla Bagh incident took place.

(B) The place where Gandhiji organized 'Satyagraha' in favour of cotton mill workers. **1 × 2 = 2**

(b) Locate and label any four of the following with appropriate symbols on the same given political outline map of India.

(i) Tehri – Dam

(ii) Indore – Cotton Textile Industrial Centre

(iii) Vijaynagar – Iron and Steel Plant

(iv) Noida – Software Technology Park

(v) Chennai – Major Sea Port

(vi) Tarapur – Nuclear Power Plant **4**

Note : The following questions are for visually impaired candidates only in lieu of Q. No. 35. Attempt <u>any six</u> questions.

(35.1) Name the State where Jallianwalla Bagh incident took place.

(35.2) Name the place where Gandhiji organized 'Satyagraha' in favour of cotton mill workers.

(35.3) Name the place where Indian National Congress Session of 1927 took place.

(35.4) Name the State where 'Tehri Dam' located.

(35.5) Name the State where Durg iron ore mines located.

(35.6) Name the State where Vijaynagar Iron and Steel Plant located.

(35.7) Name the State where Noida Software Technology Park located.

(35.8) Name the State where Chennai sea port located. **1 × 6 = 6**

प्रश्न सं. **35** के लिए मानचित्र

Map for Q. No. **35**

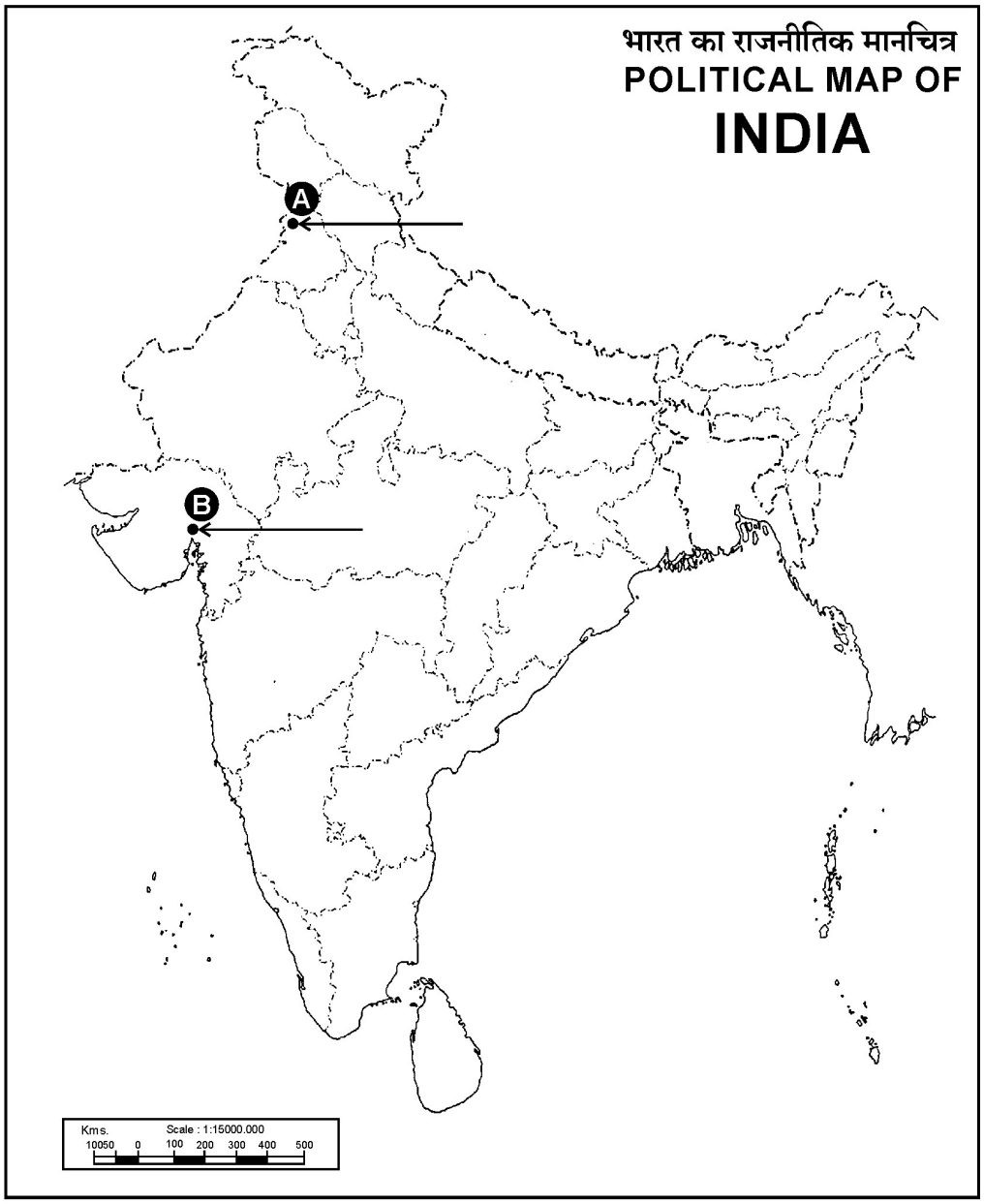

यहाँ से काटें Cut Here

यहाँ से काटें Cut Here

Series : JBB/2

SET – 2

कोड नं.
Code No. 32/2/2

रोल नं.
Roll No.

परीक्षार्थी कोड को उत्तर-पुस्तिका के मुख-पृष्ठ पर अवश्य लिखें ।
Candidates must write the Code on the title page of the answer-book.

नोट		NOTE	
(I)	कृपया जाँच कर लें कि इस प्रश्न-पत्र में मुद्रित पृष्ठ **13 + मानचित्र** हैं ।	(I)	Please check that this question paper contains **13 + Map** printed pages.
(II)	प्रश्न-पत्र में दाहिनें हाथ की ओर दिए गए कोड नम्बर को छात्र उत्तर-पुस्तिका के मुख-पृष्ठ पर लिखें ।	(II)	Code number given on the right hand side of the question paper should be written on the title page of the answer-book by the candidate.
(III)	कृपया जाँच कर लें कि इस प्रश्न-पत्र में **35** प्रश्न हैं ।	(III)	Please check that this question paper contains **35** questions.
(IV)	**कृपया प्रश्न का उत्तर लिखना शुरू करने से पहले, प्रश्न का क्रमांक अवश्य लिखें ।**	(IV)	**Please write down the Serial Number of the question in the answer-book before attempting it.**
(V)	इस प्रश्न-पत्र को पढ़ने के लिए 15 मिनट का समय दिया गया है । प्रश्न-पत्र का वितरण पूर्वाह्न में 10.15 बजे किया जाएगा । 10.15 बजे से 10.30 बजे तक छात्र केवल प्रश्न-पत्र को पढ़ेंगे और इस अवधि के दौरान वे उत्तर-पुस्तिका पर कोई उत्तर नहीं लिखेंगे ।	(V)	15 minute time has been allotted to read this question paper. The question paper will be distributed at 10.15 a.m. From 10.15 a.m. to 10.30 a.m., the students will read the question paper only and will not write any answer on the answer-book during this period.

सामाजिक विज्ञान

SOCIAL SCIENCE

निर्धारित समय : 3 घण्टे — *अधिकतम अंक : 80*

Time allowed : 3 hours — *Maximum Marks : 80*

सामान्य निर्देश :

निम्नलिखित निर्देशों को बहुत सावधानी से पढ़िए और उनका पालन कीजिए :

(i) *प्रश्न–पत्र* ***चार*** *खण्डों में विभाजित किया गया है – क, ख, ग एवं घ ।*
इस प्रश्नपत्र में प्रश्नों की संख्या ***35*** *है ।* ***सभी*** *प्रश्न अनिवार्य हैं ।*

(ii) ***खण्ड–क*** *में प्रश्न संख्या* ***1*** *से* ***20*** *तक अतिलघुउत्तरीय प्रकार के प्रश्न हैं । प्रत्येक प्रश्न* ***1*** *अंक का है ।*

(iii) ***खण्ड–ख*** *में प्रश्न संख्या* ***21*** *से* ***28*** *तक लघुउत्तरीय प्रकार के प्रश्न हैं । प्रत्येक प्रश्न* ***3*** *अंक का है । प्रत्येक प्रश्न का उत्तर लगभग* ***80*** *शब्दों में लिखिए ।*

(iv) ***खण्ड–ग*** *में प्रश्न संख्या* ***29*** *से* ***34*** *तक दीर्घ उत्तरीय प्रकार के प्रश्न हैं । प्रत्येक प्रश्न* ***5*** *अंक का है । प्रत्येक प्रश्न का उत्तर लगभग* ***120*** *शब्दों में लिखिए ।*

(v) ***खण्ड–घ*** *प्रश्न संख्या* ***35*** *मानचित्र आधारित है , यह प्रश्न* ***6*** *अंक का है । जो कि इतिहास से (****35*** *अ –* ***दो*** *अंक) तथा भूगोल (****35*** *ब –* ***चार*** *अंक) से संबंधित है ।*

(vi) *उत्तर संक्षिप्त तथा बिंदुवार होना चाहिए और साथ ही उपरोक्त शब्द सीमा का यथासंभव पालन कीजिए ।*

(vii) *प्रश्न–पत्र में समग्र पर कोई विकल्प नहीं है । तथापि कुछ प्रश्नों में आंतरिक विकल्प दिए गए हैं । ऐसे प्रश्नों में* ***केवल एक ही विकल्प का उत्तर*** *लिखिए ।*

(viii) *मानचित्र को अपनी उत्तर पुस्तिका के साथ नत्थी करें ।*

(ix) *इसके अतिरिक्त, आवश्यकतानुसार, प्रत्येक खंड और प्रश्न के साथ यथोचित निर्देश दिए गए हैं ।*

खण्ड – क

1. निम्नलिखित में से कौन सा वियना संधि 1815 की परिणाम नहीं था ?
   (a) उत्तर में नीदरलैंडस का राज्य स्थापित किया गया ।
   (b) ऑस्ट्रिया को उत्तरी इटली का नियंत्रण सौंपा गया ।
   (c) प्रशा को उसकी पश्चिमी सीमा पर महत्त्वपूर्ण नए इलाके दिए गए ।
   (d) रूस को जर्मन महासंघ के 39 राज्य सौंपे गये । **1**

2. बेगार का अर्थ स्पष्ट कीजिए । **1**

3. संगठित एवं असंगठित क्षेत्र में अंतर स्पष्ट कीजिए । **1**

   अथवा

   'प्रच्छन बेरोजगारी' के अर्थ को स्पष्ट कीजिए । **1**

General Instructions :

Read the following instructions very carefully and strictly follow them :

(i) *Question paper comprises* ***four*** *Sections,* ***A, B C*** *and* ***D****.*
There are ***35*** *questions in the question paper.* ***All*** *questions are compulsory.*

(ii) ***Section A*** *– question no.* ***1*** *to* ***20*** *are very short answer type questions, carrying* ***1*** *mark each.*

(iii) ***Section B*** *– question no.* ***21*** *to* ***28*** *are short answer type questions, carrying* ***3*** *marks each. Answer to each question should not exceed* ***80*** *words.*

(iv) ***Section C*** *– question no.* ***29*** *to* ***34*** *are long answer type questions, carrying* ***5*** *marks each. Answer to each question should not exceed* ***120*** *words.*

(v) ***Section D*** *– question no.* ***35*** *is map based carrying 6 marks with two parts* ***35 a*** *from History (****2*** *marks) and* ***35 b*** *from Geography (****4*** *marks).*

(vi) *Answer should be brief and to the point. Also the above word limit be adhered to as far as possible.*

(vii) *There is no overall choice in the question paper. However, an internal choice has been provided in few questions. Only one of the choices in such questions have to be attempted.*

(viii) *Attach MAP along with your answer book.*

(ix) *In addition to this, separate instructions are given with each section and question, wherever necessary.*

Section – A

1. Which one of the following was NOT the result of the Treaty of Vienna 1815 ?
   (a) The Kingdom of the Netherlands was setup in the North.
   (b) Austria was given control of Northern Italy.
   (c) Prussia was given important new territories on its western frontiers.
   (d) Russia was given German confederation of 39 states. **1**

2. Explain the meaning of 'Begar'. **1**

3. Distinguish between 'Organised' and 'Unorganised Sector'. **1**

   OR

   Explain the meaning of Disguised Unemployment. **1**

4. 'द्वितीयक क्षेत्रक' की किसी एक गतिविधि के विकास के लिए कोई एक उपाय सुझाइए । 1

5. तालिका का अध्ययन कीजिए तथा नीचे दिए गए प्रश्न का उत्तर दीजिए :

हरियाणा, केरल और बिहार के कुछ तुलनात्मक आँकड़े

राज्य	शिशु मृत्यु दर प्रति 1,000 जीवित जन्में (2016)	साक्षरता दर % (2011)	निवल उपस्थिति अनुपात (प्रति 100 व्यक्ति) उच्चतर (आयु 14 तथा 15 वर्ष) 2013-14
हरियाणा	33	82	61
केरल	10	94	83
बिहार	38	62	43

स्रोत : आर्थिक सर्वेक्षण, 2017-18 वॉल्यूम 2, भारत सरकार, राष्ट्रीय नमूना सर्वेक्षण संगठन (रिपोर्ट संख्या 575)

किस राज्य की साक्षरता दर सबसे अधिक है ? 1

6. स्तम्भ A व स्तम्भ B में से सही विकल्प का चयन कीजिए :

स्तम्भ A	स्तम्भ B
(a) पंजाब के समृद्ध किसान	(i) काम करने के अधिक दिन तथा बेहतर मजदूरी
(b) भूमिहीन ग्रामीण मजदूर	(ii) सिंचाई के लिए अतिरिक्त साधनों की उपलब्धता
(c) किसान जो खेती के लिए केवल वर्षा पर निर्भर है ।	(iii) किसानों को उनकी उपज के लिए ज्यादा समर्थन मूल्य
(d) शहर के अमीर परिवार की एक लड़की	(iv) उसे अपने भाई के समान आजादी मिलती है ।

1

7. महिलाओं को पुरुषों के समान हर कार्य क्षेत्र में समान वेतन पाने के लिए कोई एक सुझाव लिखिए । 1

अथवा

सभी धर्मों में वर्णित परिवार कानून में बदलाव करने के लिए कोई एक सुझाव लिखिए । 1

8. सरकार के विभिन्न स्तरों के आधार पर सत्ता के बँटवारे का सही विकल्प चुनिए ।

(a) विभिन्न दबाव समूहों के मध्य

(b) विभिन्न सामाजिक समूहों के मध्य

(c) विधायिका, कार्यपालिका एवं न्यायपालिका के मध्य

(d) संघ सरकार, राज्य सरकार एवं स्थानीय निकाय के मध्य 1

9. स्वतंत्रता प्राप्ति के तुरंत बाद पश्चिमी तट पर विकसित किए गए प्रमुख समुद्री पत्तन का नाम लिखिए । 1

अथवा

भारत के अन्तःस्थलीय नदीय प्रमुख समुद्री पत्तन का नाम लिखिए । 1

4. Suggest any one measure for the development of any activity of 'Secondary Sector'. **1**

5. Study the table and answer the question that follow :

Some comparative data on Haryana, Kerala and Bihar

State	Infant Mortality Rate per 1,000 live births (2016)	Literacy Rate % (2011)	Net Attendance Ratio (per 100 persons) secondary stage (age 14 and 15 years) 2013-14
Haryana	33	82	61
Kerala	10	94	83
Bihar	38	62	43

Sources : Economic Survey 2017-18 Vol. 2. Government of India ; National Sample Survey Organisation. (Report No. 575).

Which State has the highest literacy rate ? **1**

6. Match Column A with Column B and choose the correct option given below :

Column A	Column B
(a) Prosperous farmers from Punjab.	(i) More days of work and better wages.
(b) Landless rural labourers.	(ii) Availability of additional sources of irrigation facilities.
(c) Farmers who depend only on rain for growing crops.	(iii) Higher support prices for their crops for farmers.
(d) A girl from a rich urban family.	(iv) She gets as much freedom as her brother.

1

7. Suggest any one way to pay equal wages to women in all areas of work as equal to men. **1**

OR

Suggest any one way to change 'family laws' of all religions. **1**

8. Identify the correct option of power sharing on the basis of different levels of government.
   (a) Among different pressure groups.
   (b) Among different social groups.
   (c) Legislature, Executive and Judiciary.
   (d) Union Government, State Government and Local bodies. **1**

9. Name the first major sea port developed soon after Independence on the Western Coast. **1**

OR

Name the inland riverine major sea port of India. **1**

10. काकरापारा आणविक ऊर्जा संयंत्र निम्नलिखित राज्यों में से किसमें स्थित है ?

(a) गुजरात (b) कर्नाटक

(c) राजस्थान (d) मध्य प्रदेश **1**

11. किस देश ने 868 ई. में बौद्ध डायमंड सूत्र को मुद्रित किया ? **1**

12. 'आयात शुल्क' शब्द को परिभाषित कीजिए । **1**

अथवा

'फ्लाई शटल' क्या है ? **1**

13. बेल्जियम के निवासी प्रमुख रूप से निम्नलिखित में से कौन सी दो भाषाएँ बोलते हैं ?

(a) फ्रेंच व अंग्रेजी (b) डच व फ्रेंच

(c) रूसी व डच (d) रूसी व फ्रेंच **1**

14. 'बहु-संख्यकवाद' शब्द की व्याख्या कीजिए । **1**

15. रिक्त स्थान की पूर्ति कीजिए :

प्रिंटिंग प्रेस पहले पहल गोवा में _____ धर्म सुधारकों के साथ आया । **1**

अथवा

कैथलिक पुजारियों ने 1579 में कोचीन में पहली _____ किताब छापी । **1**

16. बिब्लियोथीक ब्ल्यू का फ्रांस में चलन अधिक क्यों था ? निम्नलिखित में से सही विकल्प का चयन कीजिए :

(a) ये सस्ती और छोटे आकार की थीं । (b) इन्हें सरकार द्वारा प्रोन्नत किया गया ।

(c) ये बड़े आकार की रंगीन पुस्तकें थीं । (d) ये अच्छे कागज पर छपी थीं । **1**

17. "मुद्रण संस्कृति ने फ्रांसीसी क्रांति के लिए अनुकूल परिस्थितियाँ रचीं ।" निम्नलिखित में से कौन सा विकल्प कथन की पुष्टि करता है ?

(a) छपाई के चलते ज्ञानोदय के चिंतकों के विचारों का प्रसार हुआ ।

(b) लेखन ने आधुनिकता और निरंकुशवाद की आलोचना पेश की ।

(c) छपाई ने पादरियों की संवाद व वाद-विवाद की नयी संस्कृति को जन्म दिया ।

(d) मुद्रण संस्कृति ने केवल कुलीन वर्ग के विचारों का प्रसार किया । **1**

18. उपयुक्त सूचना से निम्नलिखित तालिका को पूरा कीजिए :

स्वामित्व के आधार पर संसाधनों के प्रकार

संसाधन	उदाहरण / प्रकार
A ?	चारागाह, तालाब आदि
B ?	किसान की खेती की जमीन

½ + ½ = 1

10. In which of the following States is Kakrapara Atomic power plant located ?
(a) Gujarat (b) Karnataka
(c) Rajasthan (d) Madhya Pradesh **1**

11. Which country printed the Buddhist Diamond Sutra in 868 A.D. ? **1**

12. Define the term 'Tariff'. **1**

OR

What is a 'Fly Shuttle' ? **1**

13. Which two languages among the following are prominently spoken by Belgium Nationals ?
(a) French and English (b) Dutch and French
(c) Russian and Dutch (d) Russian and French **1**

14. Explain the term 'majoritarianism'. **1**

15. Fill in the blanks :
The printing press first came to Goa with _____ missionaries. **1**

OR

Catholic priests printed the first _____ book in 1579 at Cochin. **1**

16. Why were the Bibliotheque Bleue popular in France ? Choose the correct option from the following :
(a) They were cheap and small books.
(b) They were promoted by the State.
(c) They were voluminous and colourful.
(d) They were printed on good quality of paper. **1**

17. "Print culture created the conditions within which French Revolution occurred." Which one of the following option support this statement ?
(a) Print popularized the ideas of the enlightened thinkers.
(b) Provided a critical commentary on modernity and despotism.
(c) Print created a new culture of dialogue and debate of clergies.
(d) Print culture spread the views of Nobility only. **1**

18. Fill in the blanks of the following table with suitable information.
Type of Resources : On the basis of Ownership

Resource	Examples / Type
A ?	Grazing grounds, ponds etc.
B ?	Cultivated land of farmer.

½ + ½ = 1

19. स्तम्भ A व स्तम्भ B में से सही विकल्प का चयन कीजिए ।

	स्तम्भ A		स्तम्भ B
(a)	मयूरभंज लोह अयस्क की खान	(i)	गुजरात
(b)	चन्द्रपुरा तापीय ऊर्जा संयंत्र	(ii)	झारखंड
(c)	बॉक्साइट की खदान	(iii)	ओडिशा
(d)	कलोल तेल क्षेत्र	(iv)	अमरकंटक

1

20. रिक्त स्थान की पूर्ति कीजिए :

राजस्थान में स्थित _____ पवन ऊर्जा के प्रभावी प्रयोग के लिए जाना जाता है । **1**

खण्ड – ख

21. "संगठित क्षेत्रक के कर्मचारियों को 'रोजगार सुरक्षा' के लाभ मिलते हैं ।" इस कथन का मूल्यांकन कीजिए । **3**

अथवा

"भारत में सेवा क्षेत्रक की सभी सेवाओं में समान रूप से संवृद्धि नहीं हो रही है ।" इस कथन का मूल्यांकन कीजिए । **3**

22. भारत में जूट (पटसन) उद्योग के समक्ष आईं किन्हीं तीन प्रमुख समस्याओं का वर्णन कीजिए । **1 × 3 = 3**

अथवा

किसी क्षेत्र के उद्योग को प्रभावित करने वाले किन्हीं तीन कारकों का वर्णन कीजिए । **1 × 3 = 3**

23. भारतीय संविधान में वर्णित 'संघ सूची' की किन्हीं तीन विशेषताओं का वर्णन कीजिए । **1 × 3 = 3**

24. "एक देश के अंतर्राष्ट्रीय व्यापार की प्रगति उसके आर्थिक वैभव का सूचक है ।" उदाहरणों सहित कथन की पुष्टि कीजिए । **1 × 3 = 3**

25. दिए गए स्रोत को पढ़िए और उसके नीचे दिए गए प्रश्नों का उत्तर लिखिए :

असहयोग ही क्यों ?

अपनी प्रसिद्ध पुस्तक हिंद स्वराज (1909) में महात्मा गांधी ने कहा था कि भारत में ब्रिटिश शासन भारतीयों के सहयोग से ही स्थापित हुआ था और यह शासन इसी सहयोग के कारण चल पा रहा है । अगर भारत के लोग अपना सहयोग वापस ले लें तो साल भर के भीतर ब्रिटिश शासन ढह जाएगा और स्वराज की स्थापना हो जाएगी ।

असहयोग का विचार आंदोलन कैसे बन सकता था ? गांधीजी का सुझाव था कि यह आंदोलन चरणबद्ध तरीके से आगे बढ़ना चाहिए । सबसे पहले लोगों को सरकार द्वारा दी गई पदवियाँ लौटा देनी चाहिए और सरकारी नौकरियों, सेना, पुलिस, अदालतों, विधायी परिषदों, स्कूलों और विदेशी वस्तुओं का **बहिष्कार** करना चाहिए । अगर सरकार दमन का रास्ता अपनाती है तो व्यापक सविनय अवज्ञा अभियान भी शुरू किया जाए । 1920 की गर्मियों में गांधीजी और शौकत अली आंदोलन के लिए समर्थन जुटाते हुए देश भर में यात्राएँ करते रहे ।

(25.1) गाँधीजी ने भारत में ब्रिटिश साम्राज्य से लड़ने के लिए किसे हथियार बनाया ?

(25.2) अंग्रेज भारत में कैसे जमे ?

(25.3) असहयोग को आंदोलन बनाने के लिए गाँधीजी के विचारों को स्पष्ट कीजिए । **1 × 3 = 3**

19. Choose correct option from Column A and Column B.

Column A		Column B	
(a)	Mayurbhanj Iron Ore Mines	(i)	Gujarat
(b)	Chandrapura Thermal Power Plant	(ii)	Jharkhand
(c)	Bauxite Mines	(iii)	Odisha
(d)	Kalol Oil Fields	(iv)	Amarkantak

1

20. Fill in the blank :

_____ is well known for effective use of wind energy in Rajasthan. **1**

Section – B

21. "Workers in the organized sector enjoy security of employment." Evaluate the statement. **3**

OR

"All the services of the 'service sector' are not growing equally well." Evaluate the statement. **3**

22. Describe any three major problems faced by the Jute industry in India. **1 × 3 = 3**

23. Describe any three characteristics of 'Union List' mentioned in the Indian Constitution. **1 × 3 = 3**

24. "Advancement of international trade of a country is an index to its economic prosperity." Support the statement with examples. **1 × 3 = 3**

25. **Read the source given below and answer the questions that follows :**

Why Non-cooperation ?

In his famous book Hind Swaraj (1909) Mahatma Gandhi declared that British rule was established in India with the cooperation of Indians, and had survived only because of this cooperation. If Indians refused to cooperate, British rule in India would collapse within a year, and swaraj would come.

How could non-cooperation become a movement ? Gandhiji proposed that the movement should unfold in stages. It should begin with the surrender of titles that the government awarded, and a boycott of civil services, army, police, courts and legislative councils, schools, and foreign goods. Then, in case the government used repression, a full civil disobedience campaign would be launched. Through the summer of 1920 Mahatma Gandhi and Shaukat Ali toured extensively, mobilizing popular support for the movement.

(25.1) What was the weapon of Gandhiji to fight against British Empire in India ?

(25.2) How did the British survive in India ?

(25.3) Explain Gandhiji's idea for making non-cooperation as movement.

1 × 3 = 3

26. ब्रिटेन में कार्न लॉ के समाप्त करने के किन्हीं तीन प्रभावों को स्पष्ट कीजिए । **1 × 3 = 3**

अथवा

मशीन उद्योगों के युग से पहले अंतर्राष्ट्रीय बाजार में भारत के रेशमी और सूती उत्पादों के प्रभावशाली होने के किन्हीं तीन कारणों को स्पष्ट कीजिए । **1 × 3 = 3**

27. पर्यावरणीय धारणीयता के सुधार के लिए कोई तीन उपाय सुझाइये । **1 × 3 = 3**

28. भारतीय राजनीति में सांप्रदायिकता की किन्हीं तीन समस्याओं का वर्णन कीजिए । **1 × 3 = 3**

अथवा

भारत की विधायिका में महिलाओं के कम प्रतिनिधित्व की समस्या का वर्णन कीजिए । **3**

खण्ड – ग

29. जर्मनी के एकीकरण में ऑटोवॉन बिस्मार्क की भूमिका को स्पष्ट कीजिए । **5**

अथवा

इटली के एकीकरण में ज्युत्सेपे मेत्सनी की भूमिका को स्पष्ट कीजिए । **5**

30. प्रारंभिक जीविका निर्वाह और वाणिज्यिक कृषि में अंतर स्पष्ट कीजिए । **5 × 1 = 5**

31. भारतीय जनता पार्टी की किन्हीं पाँच विशेषताओं का वर्णन कीजिए । **5**

32 निम्नलिखित स्रोतों को पढ़िए और उनके नीचे दिए गए प्रश्नों के उत्तर लिखिए :

स्रोत – A उत्तरदायी, जिम्मेवार और वैध शासन

लोकतंत्र में सबसे बड़ी चिंता यह होती है कि लोगों का अपना शासक चुनने का अधिकार और शासकों पर नियंत्रण बरकरार रहे । वक्त–जरूरत और यथासंभव इन चीज़ों के लिए लोगों को निर्णय प्रक्रिया में भागीदारी करने में सक्षम होना चाहिए ताकि लोगों के प्रति ज़िम्मेवार सरकार बन सके और सरकार लोगों की जरूरतों और उम्मीदों पर ध्यान दे ।

स्रोत – B आर्थिक संवृद्धि और विकास

तानाशाही वाले कम विकसित देशों और लोकतांत्रिक व्यवस्था वाले कम विकसित देशों के बीच का अंतर नगण्य सा है । पर हम उम्मीद कर सकते हैं कि इस मामले में लोकतांत्रिक व्यवस्था तानाशाही से नहीं पिछड़े ।

स्रोत – C नागरिकों की गरिमा और आज़ादी

भारत में लोकतांत्रिक व्यवस्था ने कमज़ोर और भेदभाव का शिकार हुई जातियों के लोगों के समान दर्जे और समान अवसर के दावे को बल दिया है । आज भी जातिगत भेदभाव और दमन के उदाहरण देखने को मिलते हैं पर इनके पक्ष में कानूनी या नैतिक बल नहीं होता । संभवतः इसी अहसास के चलते आम लोग अपने लोकतांत्रिक अधिकारों के प्रति ज़्यादा चौकस हुए हैं ।

स्रोत – A उत्तरदायी, जिम्मेवार और वैध शासन

(32.1) लोकतांत्रिक सरकार नागरिकों को राजनीतिक निर्णय लेने का हिस्सा कैसे बनाती है ? **1**

26. Explain any three effects of scraping Corn laws in Britain. **1 × 3 = 3**

OR

Explain any three reasons for the domination of silk and cotton goods of India in the International market, before the age of machine industries. **1 × 3 = 3**

27. Suggest any three ways to improve the environmental sustainability. **1 × 3 = 3**

28. Describe any three problems of communalism in Indian politics. **1 × 3 = 3**

OR

Describe the problems of low representation of women in Indian legislature. **3**

Section – C

29. Explain the role of Otto Von Bismarck in the Unification of Germany. **5**

OR

Explain the role of Giuseppe Mazzini in the Unification of Italy. **5**

30. Distinguish between primitive subsistence and commercial farming. **5 × 1 = 5**

31. Describe any five features of Bharatia Janata Party. **5**

32. Read the following sources and answer the questions that follows :

Source A – Accountable, responsive and legitimate government

In a democracy, we are most concerned with ensuring that people will have the right to choose their rulers and people will have control over the rulers. Whenever possible and necessary, citizens should be able to participate in decision making that affects them all. Therefore, the most basic outcome of democracy should be that it produces a government that is accountable to the citizens, and responsive to the needs and expectations of the citizens.

Source B – Economic growth and development

The difference in the rates of economic development between less developed countries with dictatorships and democracies is negligible. Overall, we cannot say that democracy is a guarantee of economic development. But we can expect democracy not to lag behind dictatorships in this respect.

Source C – Dignity and freedom of the citizens

Democracy in India has strengthened the claims of the disadvantaged and discriminated castes for equal status and equal opportunity. There are instances still of caste-based inequalities and atrocities, but these lack the moral and legal foundations. Perhaps it is the recognition that makes ordinary citizens value their democratic rights.

Source A – Accountable, responsive and legitimate government

(32.1) How does democratic government develop mechanism for citizens to be the part of political decision making ? **1**

स्रोत – B आर्थिक संवृद्धि और विकास

(32.2) किस हद तक हम कह सकते हैं कि लोकतंत्र आर्थिक विकास के लिए काम करता है ? अपने उत्तर को दो बिंदुओं से स्पष्ट कीजिए । **2**

स्रोत – C नागरिकों की गरिमा और आज़ादी

(32.3) किस हद तक लोकतंत्र व्यक्ति की गरिमा और स्वतंत्रता को बढ़ावा देता है ? एक उदाहरण के साथ स्पष्ट कीजिए । **2**

33. "भारतीय रिजर्व बैंक ऋणों के औपचारिक स्रोतों की कार्यप्रणाली पर नजर रखता है ।" इस कथन की उदाहरणों सहित पुष्टि कीजिए । **5 × 1 = 5**

अथवा

"स्वयं सहायता समूह कर्जदारों को ऋणाधार की कमी की समस्या से उबारने में मदद करते हैं ।" इस कथन की उदाहरणों सहित पुष्टि कीजिए । **5**

34. भारत में वैश्वीकरण के प्रभावों का विश्लेषण कीजिए । **5 × 1 = 5**

खण्ड – घ

मानचित्र आधारित प्रश्न

35. (a) दो लक्षण 'A' और 'B' दिए गए भारत के राजनीतिक रेखा–मानचित्र में अंकित किए गए हैं । इन लक्षणों को निम्नलिखित जानकारी की सहायता से पहचानिए और उनके सही नाम मानचित्र पर खींची गई रेखाओं पर लिखिए :

(A) वह स्थान जहाँ जलियाँवाला बाग हत्याकांड हुआ ।

(B) वह स्थान जहाँ गांधीजी ने सूती मिल मजदूरों के पक्ष में सत्याग्रह किया । **1 × 2 = 2**

(b) इसी दिए गए भारत के राजनीतिक रेखा–मानचित्र में निम्नलिखित में से किन्हीं चार को उपयुक्त चिह्नों से दर्शाइए और उनके नाम लिखिए :

(i) टिहरी – बाँध

(ii) इंदौर – सूती वस्त्र उद्योग केन्द्र

(iii) विजयनगर – लोहा और इस्पात संयंत्र

(iv) नोएडा – सॉफ्टवेयर टेक्नोलॉजी पार्क

(v) चेन्नई – प्रमुख समुद्री पत्तन

(vi) तारापुर – आणविक ऊर्जा संयंत्र **4**

नोट : निम्नलिखित प्रश्न केवल दृष्टिबाधित परीक्षार्थियों के लिए प्रश्न संख्या 35 के स्थान पर, किन्हीं छः का उत्तर दीजिए :

(35.1) उस राज्य का नाम लिखिए जहाँ जलियाँवाला बाग हत्याकांड हुआ ।

(35.2) उस स्थान का नाम लिखिए जहाँ गाँधीजी ने सूती मिल मजदूरों के पक्ष में सत्याग्रह किया ।

(35.3) उस स्थान का नाम लिखिए जहाँ भारतीय राष्ट्रीय कांग्रेस का अधिवेशन 1927 में हुआ था ।

(35.4) उस राज्य का नाम लिखिए जहाँ टिहरी बाँध स्थित है ।

(35.5) उस राज्य का नाम लिखिए जहाँ दुर्ग लौह अयस्क खान है ।

(35.6) उस राज्य का नाम लिखिए जहाँ विजयनगर लौह इस्पात संयंत्र स्थित है ।

(35.7) उस राज्य का नाम लिखिए जहाँ नोएडा सॉफ्टवेयर टेक्नोलॉजी पार्क स्थित है ।

(35.8) उस राज्य का नाम लिखिए जहाँ चेन्नई समुद्री पत्तन स्थित है । **1 × 6 = 6**

Source B – Economic growth and development

(32.2) To what extent we can say democracy work for economic development ? Elucidate your answer in two points. **2**

Source C – Dignity and freedom of the citizens

(32.3) To what extent democracy promote dignity and freedom of individual ? Elucidate with an example. **2**

33. "The Reserve Bank of India supervises the functioning of formal sources of loans." Support the statement with examples. **5 × 1 = 5**

OR

"The Self-Help Groups help borrowers to overcome the problem of lack of collateral security." Support the statement with examples. **5**

34. Analyse the effects of globalization in India. **5 × 1 = 5**

Section – D
Map Based Question

35. (a) Two features A and B are marked on the given political outline map of India. Identify these features with the help of the following informations and write their correct names on the lines marked near them.
    (A) The place where Jallianwalla Bagh incident took place.
    (B) The place where Gandhiji organized 'Satyagraha' in favour of cotton mill workers. **1 × 2 = 2**

    (b) Locate and label any four of the following with appropriate symbols on the same given political outline map of India.
    (i) Tehri – Dam
    (ii) Indore – Cotton Textile Industrial Centre
    (iii) Vijaynagar – Iron and Steel Plant
    (iv) Noida – Software Technology Park
    (v) Chennai – Major Sea Port
    (vi) Tarapur – Nuclear Power Plant **4**

Note : The following questions are for visually impaired candidates only in lieu of Q. No. 35. Attempt <u>any six</u> questions.

(35.1) Name the State where Jallianwalla Bagh incident took place.
(35.2) Name the place where Gandhiji organized 'Satyagraha' in favour of cotton mill workers.
(35.3) Name the place where Indian National Congress Session of 1927 took place.
(35.4) Name the State where 'Tehri Dam' located.
(35.5) Name the State where Durg iron ore mines located.
(35.6) Name the State where Vijaynagar Iron and Steel Plant located.
(35.7) Name the State where Noida Software Technology Park located.
(35.8) Name the State where Chennai sea port located. **1 × 6 = 6**

प्रश्न सं. **35** के लिए मानचित्र

Map for Q. No. **35**

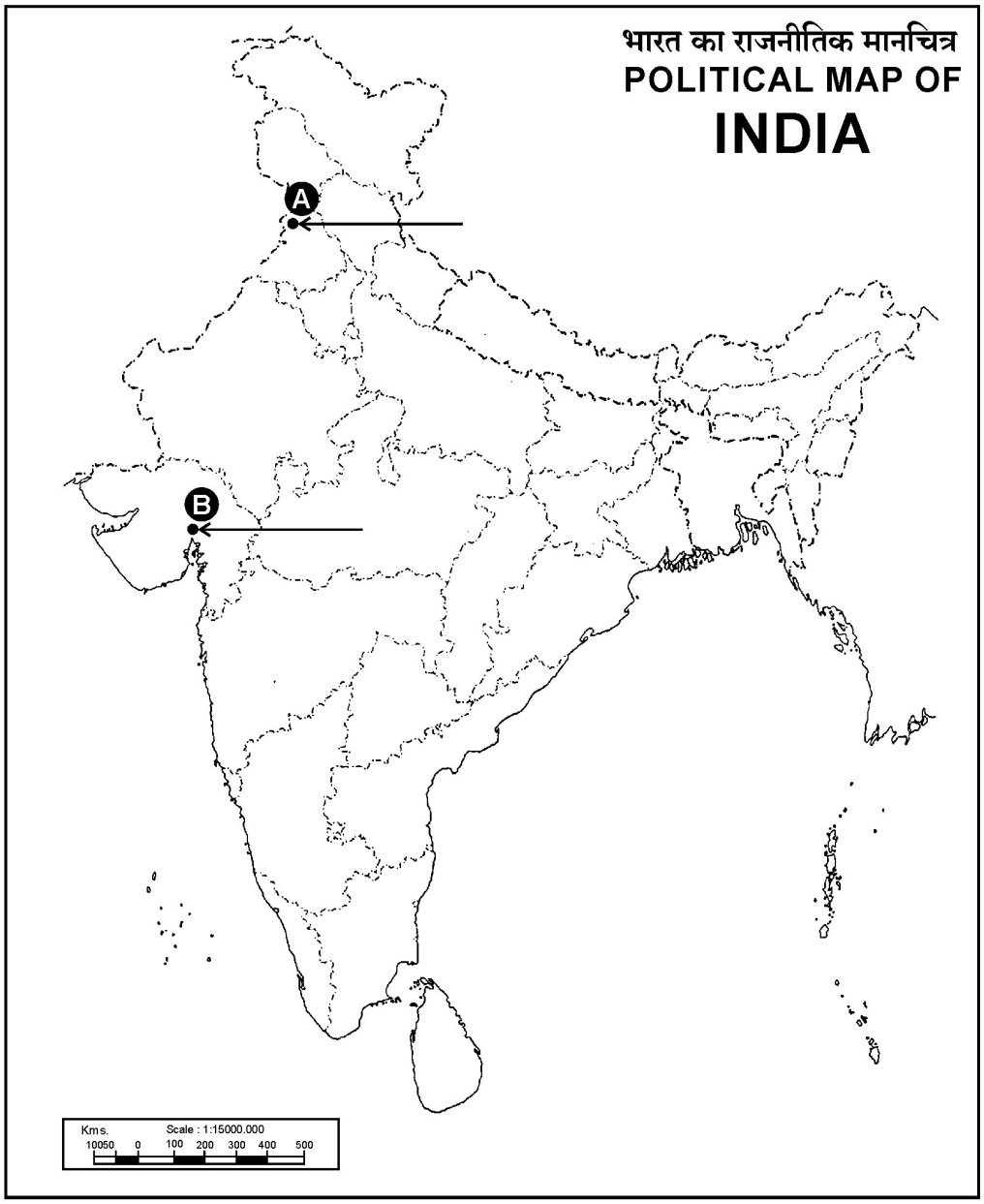

यहाँ से काटें Cut Here
यहाँ से काटें Cut Here

Series : JBB/2

SET – 3

कोड नं.
Code No. 32/2/3

रोल नं.
Roll No.

परीक्षार्थी कोड को उत्तर–पुस्तिका के मुख–पृष्ठ पर अवश्य लिखें ।
Candidates must write the Code on the title page of the answer-book.

	नोट		NOTE
(I)	कृपया जाँच कर लें कि इस प्रश्न–पत्र में मुद्रित पृष्ठ **13 + मानचित्र** हैं ।	(I)	Please check that this question paper contains **13 + Map** printed pages.
(II)	प्रश्न–पत्र में दाहिनें हाथ की ओर दिए गए कोड नम्बर को छात्र उत्तर–पुस्तिका के मुख–पृष्ठ पर लिखें ।	(II)	Code number given on the right hand side of the question paper should be written on the title page of the answer-book by the candidate.
(III)	कृपया जाँच कर लें कि इस प्रश्न–पत्र में **35** प्रश्न हैं ।	(III)	Please check that this question paper contains **35** questions.
(IV)	**कृपया प्रश्न का उत्तर लिखना शुरू करने से पहले, प्रश्न का क्रमांक अवश्य लिखें ।**	(IV)	**Please write down the Serial Number of the question in the answer-book before attempting it.**
(V)	इस प्रश्न–पत्र को पढ़ने के लिए 15 मिनट का समय दिया गया है । प्रश्न–पत्र का वितरण पूर्वाह्न में 10.15 बजे किया जाएगा । 10.15 बजे से 10.30 बजे तक छात्र केवल प्रश्न–पत्र को पढ़ेंगे और इस अवधि के दौरान वे उत्तर–पुस्तिका पर कोई उत्तर नहीं लिखेंगे ।	(V)	15 minute time has been allotted to read this question paper. The question paper will be distributed at 10.15 a.m. From 10.15 a.m. to 10.30 a.m., the students will read the question paper only and will not write any answer on the answer-book during this period.

सामाजिक विज्ञान

SOCIAL SCIENCE

*निर्धारित समय : **3** घण्टे* — *अधिकतम अंक : **80***

*Time allowed : **3** hours* — *Maximum Marks : **80***

सामान्य निर्देश :

निम्नलिखित निर्देशों को बहुत सावधानी से पढ़िए और उनका पालन कीजिए :

(i) *प्रश्न–पत्र* ***चार*** *खण्डों में विभाजित किया गया है – क, ख, ग एवं घ ।*

इस प्रश्नपत्र में प्रश्नों की संख्या ***35*** *है ।* ***सभी*** *प्रश्न अनिवार्य हैं ।*

(ii) ***खण्ड–क*** *में प्रश्न संख्या* ***1*** *से* ***20*** *तक अतिलघुउत्तरीय प्रकार के प्रश्न हैं । प्रत्येक प्रश्न* ***1*** *अंक का है ।*

(iii) ***खण्ड–ख*** *में प्रश्न संख्या* ***21*** *से* ***28*** *तक लघुउत्तरीय प्रकार के प्रश्न हैं । प्रत्येक प्रश्न* ***3*** *अंक का है । प्रत्येक प्रश्न का उत्तर लगभग* ***80*** *शब्दों में लिखिए ।*

(iv) ***खण्ड–ग*** *में प्रश्न संख्या* ***29*** *से* ***34*** *तक दीर्घ उत्तरीय प्रकार के प्रश्न हैं । प्रत्येक प्रश्न* ***5*** *अंक का है । प्रत्येक प्रश्न का उत्तर लगभग* ***120*** *शब्दों में लिखिए ।*

(v) ***खण्ड–घ*** *प्रश्न संख्या* ***35*** *मानचित्र आधारित है , यह प्रश्न 6 अंक का है । जो कि इतिहास से (****35*** *अ –* ***दो*** *अंक) तथा भूगोल (****35*** *ब –* ***चार*** *अंक) से संबंधित है ।*

(vi) *उत्तर संक्षिप्त तथा बिंदुवार होना चाहिए और साथ ही उपरोक्त शब्द सीमा का यथासंभव पालन कीजिए ।*

(vii) *प्रश्न–पत्र में समग्र पर कोई विकल्प नहीं है । तथापि कुछ प्रश्नों में आंतरिक विकल्प दिए गए हैं । ऐसे प्रश्नों में* ***केवल एक ही विकल्प का उत्तर*** *लिखिए ।*

(viii) *मानचित्र को अपनी उत्तर पुस्तिका के साथ नत्थी करें ।*

(ix) *इसके अतिरिक्त, आवश्यकतानुसार, प्रत्येक खंड और प्रश्न के साथ यथोचित निर्देश दिए गए हैं ।*

खण्ड – क

1. निम्नलिखित में से कौन सा वियना संधि 1815 की परिणाम नहीं था ?

   (a) उत्तर में नीदरलैंडस का राज्य स्थापित किया गया ।

   (b) ऑस्ट्रिया को उत्तरी इटली का नियंत्रण सौंपा गया ।

   (c) प्रशा को उसकी पश्चिमी सीमा पर महत्त्वपूर्ण नए इलाके दिए गए ।

   (d) रूस को जर्मन महासंघ के 39 राज्य सौंपा गया । **1**

2. 'गिरमिटिया मजदूर' शब्द को परिभाषित कीजिए । **1**

General Instructions :

Read the following instructions very carefully and strictly follow them :

(i) *Question paper comprises* ***four*** *Sections,* ***A, B C*** *and* ***D****.*
There are ***35*** *questions in the question paper.* ***All*** *questions are compulsory.*

(ii) ***Section A*** *– question no.* ***1*** *to* ***20*** *are very short answer type questions, carrying* ***1*** *mark each.*

(iii) ***Section B*** *– question no.* ***21*** *to* ***28*** *are short answer type questions, carrying* ***3*** *marks each. Answer to each question should not exceed* ***80*** *words.*

(iv) ***Section C*** *– question no.* ***29*** *to* ***34*** *are long answer type questions, carrying* ***5*** *marks each. Answer to each question should not exceed* ***120*** *words.*

(v) ***Section D*** *– question no.* ***35*** *is map based carrying 6 marks with two parts* ***35 a*** *from History (****2*** *marks) and* ***35 b*** *from Geography (****4*** *marks).*

(vi) *Answer should be brief and to the point. Also the above word limit be adhered to as far as possible.*

(vii) *There is no overall choice in the question paper. However, an internal choice has been provided in few questions. Only one of the choices in such questions have to be attempted.*

(viii) *Attach MAP along with your answer book.*

(ix) *In addition to this, separate instructions are given with each section and question, wherever necessary.*

Section – A

1. Which one of the following was NOT the result of the Treaty of Vienna 1815 ?
   (a) The Kingdom of the Netherlands was setup in the North.
   (b) Austria was given control of Northern Italy.
   (c) Prussia was given important new territories on its western frontiers.
   (d) Russia was given German confederation of 39 states. **1**

2. Define the terms 'indentured labourer'. **1**

3. सरकार के विभिन्न स्तरों के आधार पर सत्ता के बँटवारे का सही विकल्प चुनिए ।

(a) विभिन्न दबाव समूहों के मध्य

(b) विभिन्न सामाजिक समूहों के मध्य

(c) विधायिका, कार्यपालिका एवं न्यायपालिका के मध्य

(d) संघ सरकार, राज्य सरकार एवं स्थानीय निकाय के मध्य **1**

4. महिलाओं को पुरुषों के समान हर कार्य क्षेत्र में समान वेतन पाने के लिए कोई एक सुझाव लिखिए । **1**

अथवा

सभी धर्मों में वर्णित परिवार कानून में बदलाव करने के लिए कोई एक सुझाव लिखिए । **1**

5. स्तम्भ A व स्तम्भ B में से सही विकल्प का चयन कीजिए :

स्तम्भ A	**स्तम्भ B**
(a) पंजाब के समृद्ध किसान	(i) काम करने के अधिक दिन तथा बेहतर मजदूरी
(b) भूमिहीन ग्रामीण मजदूर	(ii) सिंचाई के लिए अतिरिक्त साधनों की उपलब्धता
(c) किसान जो खेती के लिए केवल वर्षा पर निर्भर है ।	(iii) किसानों को उनकी उपज के लिए ज्यादा समर्थन मूल्य
(d) शहर के अमीर परिवार की एक लड़की	(iv) उसे अपने भाई के समान आजादी मिलती है ।

1

6. संगठित एवं असंगठित क्षेत्र में अंतर स्पष्ट कीजिए । **1**

अथवा

'प्रच्छन बेरोजगारी' के अर्थ को स्पष्ट कीजिए । **1**

7. तालिका का अध्ययन कीजिए तथा नीचे दिए गए प्रश्न का उत्तर दीजिए :

हरियाणा, केरल और बिहार के कुछ तुलनात्मक आँकड़े

राज्य	**शिशु मृत्यु दर प्रति 1,000 जीवित जन्में (2016)**	**साक्षरता दर % (2011)**	**निवल उपस्थिति अनुपात (प्रति 100 व्यक्ति) उच्चतर (आयु 14 तथा 15 वर्ष) 2013-14**
हरियाणा	33	82	61
केरल	10	94	83
बिहार	38	62	43

स्रोत : आर्थिक सर्वेक्षण, 2017-18 वॉल्यूम 2, भारत सरकार, राष्ट्रीय नमूना सर्वेक्षण संगठन (रिपोर्ट संख्या 575)

किस राज्य की साक्षरता दर सबसे अधिक है ? **1**

3. Identify the correct option of power sharing on the basis of different levels of government.
   (a) Among different pressure groups.
   (b) Among different social groups.
   (c) Legislature, Executive and Judiciary.
   (d) Union Government, State Government and Local bodies. **1**

4. Suggest any one way to pay equal wages to women in all areas of work as equal to men. **1**

OR

Suggest any one way to change 'family laws' of all religions. **1**

5. Match Column A with Column B and choose the correct option given below :

Column A	**Column B**
(a) Prosperous farmers from Punjab.	(i) More days of work and better wages.
(b) Landless rural labourers.	(ii) Availability of additional sources of irrigation facilities.
(c) Farmers who depend only on rain for growing crops.	(iii) Higher support prices for their crops for farmers.
(d) A girl from a rich urban family.	(iv) She gets as much freedom as her brother. **1**

6. Distinguish between 'Organised' and 'Unorganised Sector'. **1**

OR

Explain the meaning of Disguised Unemployment. **1**

7. Study the table and answer the question that follow :

Some comparative data on Haryana, Kerala and Bihar

State	**Infant Mortality Rate per 1,000 live births (2016)**	**Literacy Rate % (2011)**	**Net Attendance Ratio (per 100 persons) secondary stage (age 14 and 15 years) 2013-14**
Haryana	33	82	61
Kerala	10	94	83
Bihar	38	62	43

Sources : Economic Survey 2017-18 Vol. 2. Government of India ; National Sample Survey Organisation. (Report No. 575).

Which State has the highest literacy rate ? **1**

8. 'द्वितीयक क्षेत्रक' की किसी एक गतिविधि के विकास के लिए कोई एक उपाय सुझाइए । **1**

9. स्वतंत्रता प्राप्ति के तुरंत बाद पश्चिमी तट पर विकसित किए गए प्रमुख समुद्री पत्तन का नाम लिखिए । **1**

अथवा

भारत के अन्तःस्थलीय नदीय प्रमुख समुद्री पत्तन का नाम लिखिए । **1**

10. निम्नलिखित राज्यों में से किसमें खेतड़ी ताँबे की खाने स्थित हैं ?

(a) राजस्थान (b) तमिलनाडु

(c) उत्तर प्रदेश (d) पंजाब **1**

11. 'आयात शुल्क' शब्द को परिभाषित कीजिए । **1**

अथवा

'फ्लाई शटल' क्या है ? **1**

12. किस देश ने 868 ई. में बौद्ध डायमंड सूत्र को मुद्रित किया ? **1**

13. बेल्जियम के निवासी प्रमुख रूप से निम्नलिखित में से कौन सी दो भाषाएँ बोलते हैं ?

(a) फ्रेंच व अंग्रेजी (b) डच व फ्रेंच

(c) रूसी व डच (d) रूसी व फ्रेंच **1**

14. सत्ता के क्षैतिज वितरण का अर्थ स्पष्ट कीजिए । **1**

15. रिक्त स्थान की पूर्ति कीजिए :

राजस्थान में स्थित _____ पवन ऊर्जा के प्रभावी प्रयोग के लिए जाना जाता है । **1**

16. स्तम्भ A व स्तम्भ B में से सही विकल्प का चयन कीजिए ।

	स्तम्भ A		**स्तम्भ B**
(a)	मयूरभंज लोह अयस्क की खान	(i)	गुजरात
(b)	चन्द्रपुरा तापीय ऊर्जा संयंत्र	(ii)	झारखंड
(c)	बॉक्साइट की खदान	(iii)	ओडिशा
(d)	कलोल तेल क्षेत्र	(iv)	अमरकंटक

1

17. उपयुक्त सूचना से निम्नलिखित तालिका को पूरा कीजिए :

स्वामित्व के आधार पर संसाधनों के प्रकार

संसाधन	**उदाहरण / प्रकार**
A ?	चारागाह, तालाब आदि
B ?	किसान की खेती की जमीन

½ + ½ = 1

18. "मुद्रण संस्कृति ने फ्रांसीसी क्रांति के लिए अनुकूल परिस्थितियाँ रची ।" निम्नलिखित में से कौन सा विकल्प कथन की पुष्टि करता है ?

(a) छपाई के चलते ज्ञानोदय के चिंतकों के विचारों का प्रसार हुआ ।

(b) लेखन ने आधुनिकता और निरंकुशवाद की आलोचना पेश की ।

(c) छपाई ने पादरियों की संवाद व वाद-विवाद की नयी संस्कृति को जन्म दिया ।

(d) मुद्रण संस्कृति ने केवल कुलीन वर्ग के विचारों का प्रसार किया । **1**

8. Suggest any one measure for the development of any activity of 'Secondary Sector'. **1**

9. Name the first major sea port developed soon after Independence on the Western Coast. **1**

OR

Name the inland riverine major sea port of India. **1**

10. In which of the following States is Khetri Copper Mines located ?
(a) Rajasthan (b) Tamil Nadu
(c) Uttar Pradesh (d) Punjab **1**

11. Define the term 'Tariff'. **1**

OR

What is a 'Fly Shuttle' ? **1**

12. Which country printed the Buddhist Diamond Sutra in 868 A.D. ? **1**

13. Which two languages among the following are prominently spoken by Belgium Nationals ?
(a) French and English (b) Dutch and French
(c) Russian and Dutch (d) Russian and French **1**

14. Explain the meaning of horizontal distribution of power. **1**

15. Fill in the blank :
_____ is well known for effective use of wind energy in Rajasthan. **1**

16. Choose correct option from Column A and Column B.

	Column A		**Column B**
(a)	Mayurbhanj Iron Ore Mines	(i)	Gujarat
(b)	Chandrapura Thermal Power Plant	(ii)	Jharkhand
(c)	Bauxite Mines	(iii)	Odisha
(d)	Kalol Oil Fields	(iv)	Amarkantak

1

17. Fill in the blanks of the following table with suitable information.
Type of Resources : On the basis of Ownership

Resource	**Examples / Type**
A ?	Grazing grounds, ponds etc.
B ?	Cultivated land of farmer.

½ + ½ = 1

18. "Print culture created the conditions within which French Revolution occurred." Which one of the following option support this statement ?
(a) Print popularized the ideas of the enlightened thinkers.
(b) Provided a critical commentary on modernity and despotism.
(c) Print created a new culture of dialogue and debate of clergies.
(d) Print culture spread the views of Nobility only. **1**

19. बिब्लियोथीक ब्ल्यू का फ्रांस में चलन अधिक क्यों था ? निम्नलिखित में से सही विकल्प का चयन कीजिए :

(a) ये सस्ती और छोटे आकार की थीं ।

(b) इन्हें सरकार द्वारा प्रोन्नत किया गया ।

(c) ये बड़े आकार की रंगीन पुस्तकें थीं ।

(d) ये अच्छे कागज पर छपी थीं । **1**

20. रिक्त स्थान की पूर्ति कीजिए :

प्रिंटिंग प्रेस पहले पहल गोवा में _____ धर्म सुधारकों के साथ आया । **1**

अथवा

कैथलिक पुजारियों ने 1579 में कोचीन में पहली _____ किताब छापी । **1**

खण्ड – ख

21. भारत में जूट (पटसन) उद्योग के समक्ष आईं किन्हीं तीन प्रमुख समस्याओं का वर्णन कीजिए । **1 × 3 = 3**

अथवा

किसी क्षेत्र में उद्योग को प्रभावित करने वाले किन्हीं तीन कारकों का वर्णन कीजिए । **1 × 3 = 3**

22. "संगठित क्षेत्रक के कर्मचारियों को 'रोजगार सुरक्षा' के लाभ मिलते हैं ।" इस कथन का मूल्यांकन कीजिए । **3**

अथवा

"भारत में सेवा क्षेत्रक की सभी सेवाओं में समान रूप से संवृद्धि नहीं हो रही है ।" इस कथन का मूल्यांकन कीजिए । **3**

23. ब्रिटेन में कार्न लॉ के समाप्त करने के किन्हीं तीन प्रभावों को स्पष्ट कीजिए । **1 × 3 = 3**

अथवा

मशीन उद्योगों के युग से पहले अंतर्राष्ट्रीय बाजार में भारत के रेशमी और सूती उत्पादों के प्रभावशाली होने के किन्हीं तीन कारणों को स्पष्ट कीजिए । **1 × 3 = 3**

24. "भारत का डाक–संचार तंत्र विश्व का बृहत्तम है ।" उदाहरणों सहित कथन की पुष्टि कीजिए । **1 × 3 = 3**

25. भारतीय राजनीति में सांप्रदायिकता की किन्हीं तीन समस्याओं का वर्णन कीजिए । **1 × 3 = 3**

अथवा

भारत की विधायिका में महिलाओं के कम प्रतिनिधित्व की समस्या का वर्णन कीजिए । **3**

26. भारतीय संविधान में वर्णित 'संघ सूची' की किन्हीं तीन विशेषताओं का वर्णन कीजिए । **1 × 3 = 3**

27. भारत में शिक्षा के सुधार के लिए कोई तीन उपाय सुझाइये । **1 + 2 = 3**

19. Why were the Bibliotheque Bleue popular in France ? Choose the correct option from the following :
   (a) They were cheap and small books.
   (b) They were promoted by the State.
   (c) They were voluminous and colourful.
   (d) They were printed on good quality of paper. **1**

20. Fill in the blanks :
   The printing press first came to Goa with _____ missionaries. **1**

OR

   Catholic priests printed the first _____ book in 1579 at Cochin. **1**

Section – B

21. Describe any three major problems faced by the Jute industry in India. **1 × 3 = 3**

OR

   Describe any three factors affecting location of industry in a region. **1 × 3 = 3**

22. "Workers in the organized sector enjoy security of employment." Evaluate the statement. **3**

OR

   "All the services of the 'service sector' are not growing equally well." Evaluate the statement. **3**

23. Explain any three effects of scraping Corn laws in Britain. **1 × 3 = 3**

OR

   Explain any three reasons for the domination of silk and cotton goods of India in the International market, before the age of machine industries. **1 × 3 = 3**

24. "The Indian postal network is the largest in the world." Support the statement with examples. **1 × 3 = 3**

25. Describe any three problems of communalism in Indian politics. **1 × 3 = 3**

OR

   Describe the problems of low representation of women in Indian legislature. **3**

26. Describe any three characteristics of 'Union List' mentioned in the Indian Constitution. **1 × 3 = 3**

27. Suggest any three ways to improve education in India. **1 + 2 = 3**

28. दिए गए स्रोत को पढ़िए और उसके नीचे दिए गए प्रश्नों का उत्तर लिखिए :

असहयोग ही क्यों ?

अपनी प्रसिद्ध पुस्तक हिंद स्वराज (1909) में महात्मा गांधी ने कहा था कि भारत में ब्रिटिश शासन भारतीयों के सहयोग से ही स्थापित हुआ था और यह शासन इसी सहयोग के कारण चल पा रहा है । अगर भारत के लोग अपना सहयोग वापस ले लें तो साल भर के भीतर ब्रिटिश शासन ढह जाएगा और स्वराज की स्थापना हो जाएगी ।

असहयोग का विचार आंदोलन कैसे बन सकता था ? गांधीजी का सुझाव था कि यह आंदोलन चरणबद्ध तरीके से आगे बढ़ना चाहिए । सबसे पहले लोगों को सरकार द्वारा दी गई पदवियाँ लौटा देनी चाहिए और सरकारी नौकरियों, सेना, पुलिस, अदालतों, विधायी परिषदों, स्कूलों और विदेशी वस्तुओं का **बहिष्कार** करना चाहिए । अगर सरकार दमन का रास्ता अपनाती है तो व्यापक सविनय अवज्ञा अभियान भी शुरू किया जाए । 1920 की गर्मियों में गांधीजी और शौकत अली आंदोलन के लिए समर्थन जुटाते हुए देश भर में यात्राएँ करते रहे ।

(28.1) गाँधीजी ने भारत में ब्रिटिश साम्राज्य से लड़ने के लिए किसे हथियार बनाया ?

(28.2) अंग्रेज भारत में कैसे जमे ?

(28.3) असहयोग को आंदोलन बनाने के लिए गाँधीजी के विचारों को स्पष्ट कीजिए । **1 × 3 = 3**

खण्ड – ग

29. जर्मनी के एकीकरण में ऑटोवॉन बिस्मार्क की भूमिका को स्पष्ट कीजिए । **5**

अथवा

इटली के एकीकरण में ज्युत्सेपे मेत्सनी की भूमिका को स्पष्ट कीजिए । **5**

30. भारतीय कृषि पर वैश्वीकरण के प्रभावों की व्याख्या कीजिए । **1 × 5 = 5**

31. भारतीय राष्ट्रीय कांग्रेस पार्टी की किन्हीं पाँच विशेषताओं का वर्णन कीजिए । **1 × 5 = 5**

32 निम्नलिखित स्रोतों को पढ़िए और उनके नीचे दिए गए प्रश्नों के उत्तर लिखिए :

स्रोत – A उत्तरदायी, जिम्मेवार और वैध शासन

लोकतंत्र में सबसे बड़ी चिंता यह होती है कि लोगों का अपना शासक चुनने का अधिकार और शासकों पर नियंत्रण बरकरार रहे । वक्त-जरूरत और यथासंभव इन चीज़ों के लिए लोगों को निर्णय प्रक्रिया में भागीदारी करने में सक्षम होना चाहिए ताकि लोगों के प्रति ज़िम्मेवार सरकार बन सके और सरकार लोगों की जरूरतों और उम्मीदों पर ध्यान दे ।

स्रोत – B आर्थिक संवृद्धि और विकास

तानाशाही वाले कम विकसित देशों और लोकतांत्रिक व्यवस्था वाले कम विकसित देशों के बीच का अंतर नगण्य सा है । पर हम उम्मीद कर सकते हैं कि इस मामले में लोकतांत्रिक व्यवस्था तानाशाही से नहीं पिछड़े ।

स्रोत – C नागरिकों की गरिमा और आज़ादी

भारत में लोकतांत्रिक व्यवस्था ने कमज़ोर और भेदभाव का शिकार हुई जातियों के लोगों के समान दर्जे और समान अवसर के दावे को बल दिया है । आज भी जातिगत भेदभाव और दमन के उदाहरण देखने को मिलते हैं पर इनके पक्ष में कानूनी या नैतिक बल नहीं होता । संभवतः इसी अहसास के चलते आम लोग अपने लोकतांत्रिक अधिकारों के प्रति ज़्यादा चौकस हुए हैं ।

स्रोत – A उत्तरदायी, जिम्मेवार और वैध शासन

(32.1) लोकतांत्रिक सरकार नागरिकों को राजनीतिक निर्णय लेने का हिस्सा कैसे बनाती है ? **1**

28. **Read the source given below and answer the questions that follows :**

Why Non-cooperation ?

In his famous book Hind Swaraj (1909) Mahatma Gandhi declared that British rule was established in India with the cooperation of Indians, and had survived only because of this cooperation. If Indians refused to cooperate, British rule in India would collapse within a year, and swaraj would come.

How could non-cooperation become a movement ? Gandhiji proposed that the movement should unfold in stages. It should begin with the surrender of titles that the government awarded, and a boycott of civil services, army, police, courts and legislative councils, schools, and foreign goods. Then, in case the government used repression, a full civil disobedience campaign would be launched. Through the summer of 1920 Mahatma Gandhi and Shaukat Ali toured extensively, mobilizing popular support for the movement.

(28.1) What was the weapon of Gandhiji to fight against British Empire in India ?

(28.2) How did the British survive in India ?

(28.3) Explain Gandhiji's idea for making non-cooperation as movement.

1 × 3 = 3

Section – C

29. Explain the role of Otto Von Bismarck in the Unification of Germany. **5**

OR

Explain the role of Giuseppe Mazzini in the Unification of Italy. **5**

30. Explain the effects of globalization on Indian agriculture. **1 × 5 = 5**

31. Describe any five features of Indian National Congress Party. **1 × 5 = 5**

32. Read the following sources and answer the questions that follows :

Source A – Accountable, responsive and legitimate government

In a democracy, we are most concerned with ensuring that people will have the right to choose their rulers and people will have control over the rulers. Whenever possible and necessary, citizens should be able to participate in decision making that affects them all. Therefore, the most basic outcome of democracy should be that it produces a government that is accountable to the citizens, and responsive to the needs and expectations of the citizens.

Source B – Economic growth and development

The difference in the rates of economic development between less developed countries with dictatorships and democracies is negligible. Overall, we cannot say that democracy is a guarantee of economic development. But we can expect democracy not to lag behind dictatorships in this respect.

Source C – Dignity and freedom of the citizens

Democracy in India has strengthened the claims of the disadvantaged and discriminated castes for equal status and equal opportunity. There are instances still of caste-based inequalities and atrocities, but these lack the moral and legal foundations. Perhaps it is the recognition that makes ordinary citizens value their democratic rights.

Source A – Accountable, responsive and legitimate government

(32.1) How does democratic government develop mechanism for citizens to be the part of political decision making ? **1**

स्रोत – B आर्थिक संवृद्धि और विकास

(32.2) किस हद तक हम कह सकते हैं कि लोकतंत्र आर्थिक विकास के लिए काम करता है ? अपने उत्तर को दो बिंदुओं से स्पष्ट कीजिए । **2**

स्रोत – C नागरिकों की गरिमा और आज़ादी

(32.3) किस हद तक लोकतंत्र व्यक्ति की गरिमा और स्वतंत्रता को बढ़ावा देता है ? एक उदाहरण के साथ स्पष्ट कीजिए । **2**

33. "भारतीय रिजर्व बैंक ऋणों के औपचारिक स्रोतों की कार्यप्रणाली पर नजर रखता है ।" इस कथन की उदाहरणों सहित पुष्टि कीजिए । **5 × 1 = 5**

अथवा

"स्वयं सहायता समूह कर्जदारों को ऋणाधार की कमी की समस्या से उबारने में मदद करते हैं ।" इस कथन की उदाहरणों सहित पुष्टि कीजिए । **5**

34. विश्वभर के उत्पादन को एक-दूसरे से जोड़ने के लिए 'बहुराष्ट्रीय कम्पनियों' की भूमिका का विश्लेषण कीजिए । **5**

खण्ड – घ

मानचित्र आधारित प्रश्न

35. (a) दो लक्षण 'A' और 'B' दिए गए भारत के राजनीतिक रेखा-मानचित्र में अंकित किए गए हैं । इन लक्षणों को निम्नलिखित जानकारी की सहायता से पहचानिए और उनके सही नाम मानचित्र पर खींची गई रेखाओं पर लिखिए :

(A) वह स्थान जहाँ जलियाँवाला बाग हत्याकांड हुआ ।

(B) वह स्थान जहाँ गांधीजी ने सूती मिल मजदूरों के पक्ष में सत्याग्रह किया । **1 × 2 = 2**

(b) इसी दिए गए भारत के राजनीतिक रेखा-मानचित्र में निम्नलिखित में से किन्हीं चार को उपयुक्त चिह्नों से दर्शाइए और उनके नाम लिखिए :

(i) टिहरी – बाँध

(ii) इंदौर – सूती वस्त्र उद्योग केन्द्र

(iii) विजयनगर – लोहा और इस्पात संयंत्र

(iv) नोएडा – सॉफ्टवेयर टेक्नोलॉजी पार्क

(v) चेन्नई – प्रमुख समुद्री पत्तन

(vi) तारापुर – आणविक ऊर्जा संयंत्र **4**

नोट : निम्नलिखित प्रश्न केवल दृष्टिबाधित परीक्षार्थियों के लिए प्रश्न संख्या 35 के स्थान पर, किन्हीं छः का उत्तर दीजिए :

(35.1) उस राज्य का नाम लिखिए जहाँ जलियाँवाला बाग हत्याकांड हुआ ।

(35.2) उस स्थान का नाम लिखिए जहाँ गाँधीजी ने सूती मिल मजदूरों के पक्ष में सत्याग्रह किया ।

(35.3) उस स्थान का नाम लिखिए जहाँ भारतीय राष्ट्रीय कांग्रेस का अधिवेशन 1927 में हुआ था ।

(35.4) उस राज्य का नाम लिखिए जहाँ टिहरी बाँध स्थित है ।

(35.5) उस राज्य का नाम लिखिए जहाँ दुर्ग लौह अयस्क खान है ।

(35.6) उस राज्य का नाम लिखिए जहाँ विजयनगर लौह इस्पात संयंत्र स्थित है ।

(35.7) उस राज्य का नाम लिखिए जहाँ नोएडा सॉफ्टवेयर टेक्नोलॉजी पार्क स्थित है ।

(35.8) उस राज्य का नाम लिखिए जहाँ चेन्नई समुद्री पत्तन स्थित है । **1 × 6 = 6**

Source B – Economic growth and development

(32.2) To what extent we can say democracy work for economic development ? Elucidate your answer in two points. **2**

Source C – Dignity and freedom of the citizens

(32.3) To what extent democracy promote dignity and freedom of individual ? Elucidate with an example. **2**

33. "The Reserve Bank of India supervises the functioning of formal sources of loans." Support the statement with examples. **5 × 1 = 5**

OR

"The Self-Help Groups help borrowers to overcome the problem of lack of collateral security." Support the statement with examples. **5**

34. Analyse the role of Multi-National Corporation (MNCs) in interlinking production across countries. **5**

Section – D
Map Based Question

35. (a) Two features A and B are marked on the given political outline map of India. Identify these features with the help of the following informations and write their correct names on the lines marked near them.

(A) The place where Jallianwalla Bagh incident took place.

(B) The place where Gandhiji organized 'Satyagraha' in favour of cotton mill workers. **1 × 2 = 2**

(b) Locate and label any four of the following with appropriate symbols on the same given political outline map of India.

(i) Tehri – Dam

(ii) Indore – Cotton Textile Industrial Centre

(iii) Vijaynagar – Iron and Steel Plant

(iv) Noida – Software Technology Park

(v) Chennai – Major Sea Port

(vi) Tarapur – Nuclear Power Plant **4**

Note : The following questions are for visually impaired candidates only in lieu of Q. No. 35. Attempt <u>any six</u> questions.

(35.1) Name the State where Jallianwalla Bagh incident took place.

(35.2) Name the place where Gandhiji organized 'Satyagraha' in favour of cotton mill workers.

(35.3) Name the place where Indian National Congress Session of 1927 took place.

(35.4) Name the State where 'Tehri Dam' located.

(35.5) Name the State where Durg iron ore mines located.

(35.6) Name the State where Vijaynagar Iron and Steel Plant located.

(35.7) Name the State where Noida Software Technology Park located.

(35.8) Name the State where Chennai sea port located. **1 × 6 = 6**

यहाँ से काटें Cut Here

प्रश्न सं. **35** के लिए मानचित्र

Map for Q. No. **35**

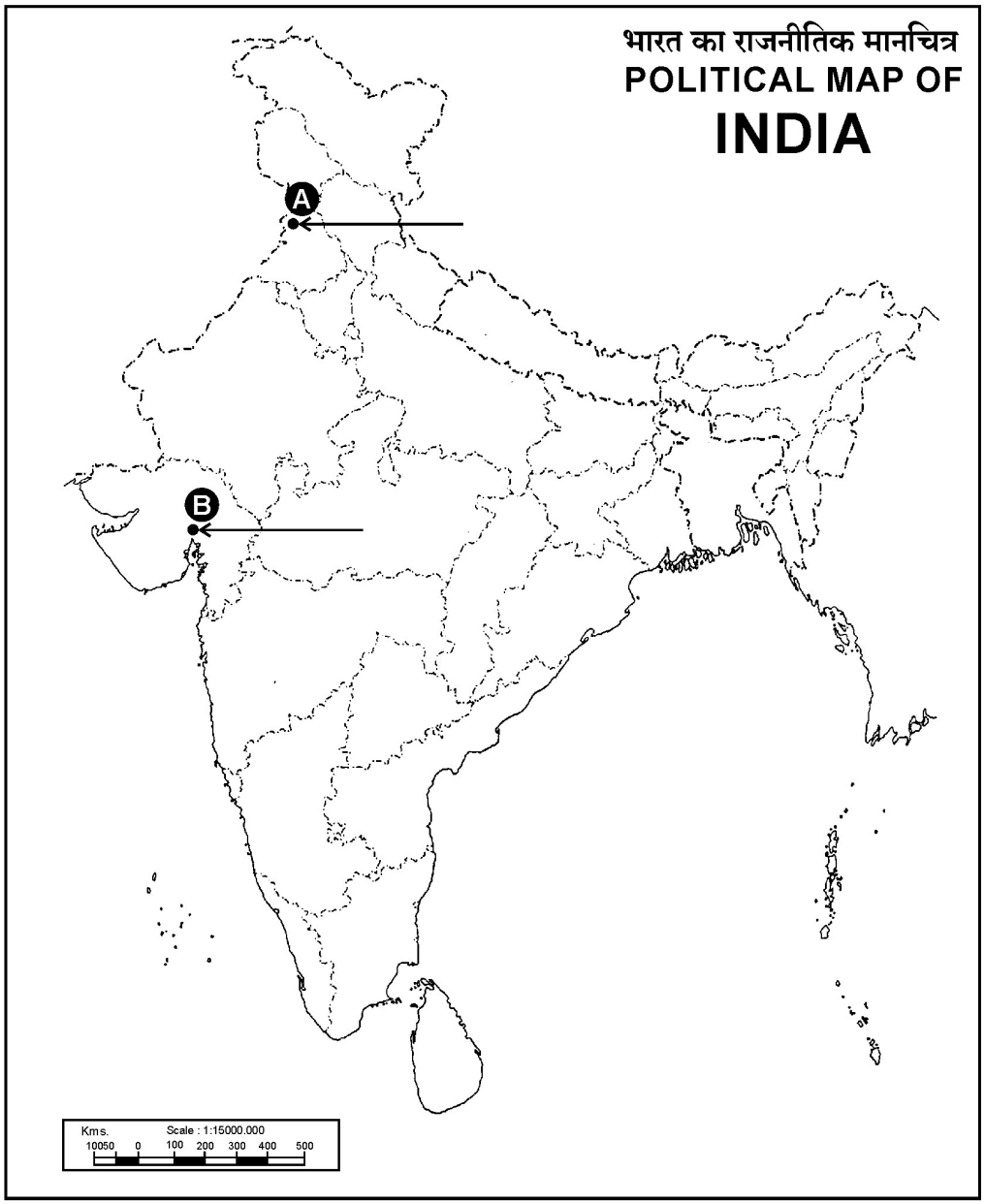

यहाँ से काटें Cut Here

Series : JBB/3

SET – 1

कोड नं.
Code No. 32/3/1

रोल नं.
Roll No.

परीक्षार्थी कोड को उत्तर-पुस्तिका के मुख-पृष्ठ पर अवश्य लिखें ।
Candidates must write the Code on the title page of the answer-book.

	नोट		NOTE
(I)	कृपया जाँच कर लें कि इस प्रश्न-पत्र में मुद्रित पृष्ठ **13 + मानचित्र** हैं ।	(I)	Please check that this question paper contains **13 + Map** printed pages.
(II)	प्रश्न-पत्र में दाहिनें हाथ की ओर दिए गए कोड नम्बर को छात्र उत्तर-पुस्तिका के मुख-पृष्ठ पर लिखें ।	(II)	Code number given on the right hand side of the question paper should be written on the title page of the answer-book by the candidate.
(III)	कृपया जाँच कर लें कि इस प्रश्न-पत्र में **35** प्रश्न हैं ।	(III)	Please check that this question paper contains **35** questions.
(IV)	**कृपया प्रश्न का उत्तर लिखना शुरू करने से पहले, प्रश्न का क्रमांक अवश्य लिखें ।**	(IV)	**Please write down the Serial Number of the question in the answer-book before attempting it.**
(V)	इस प्रश्न-पत्र को पढ़ने के लिए 15 मिनट का समय दिया गया है । प्रश्न-पत्र का वितरण पूर्वाह्न में 10.15 बजे किया जाएगा । 10.15 बजे से 10.30 बजे तक छात्र केवल प्रश्न-पत्र को पढ़ेंगे और इस अवधि के दौरान वे उत्तर-पुस्तिका पर कोई उत्तर नहीं लिखेंगे ।	(V)	15 minute time has been allotted to read this question paper. The question paper will be distributed at 10.15 a.m. From 10.15 a.m. to 10.30 a.m., the students will read the question paper only and will not write any answer on the answer-book during this period.

सामाजिक विज्ञान

SOCIAL SCIENCE

*निर्धारित समय : **3** घण्टे* — *अधिकतम अंक : **80***

*Time allowed : **3** hours* — *Maximum Marks : **80***

सामान्य निर्देश :

निम्नलिखित निर्देशों को बहुत सावधानी से पढ़िए और उनका पालन कीजिए :

(i) *प्रश्न-पत्र* ***चार*** *खण्डों में विभाजित किया गया है – क, ख, ग एवं घ ।*
इस प्रश्नपत्र में प्रश्नों की संख्या ***35*** *है ।* ***सभी*** *प्रश्न अनिवार्य हैं ।*

(ii) ***खण्ड–क*** *में प्रश्न संख्या* ***1*** *से* ***20*** *तक अतिलघुउत्तरीय प्रकार के प्रश्न हैं । प्रत्येक प्रश्न* ***1*** *अंक का है ।*

(iii) ***खण्ड–ख*** *में प्रश्न संख्या* ***21*** *से* ***28*** *तक लघुउत्तरीय प्रकार के प्रश्न हैं । प्रत्येक प्रश्न* ***3*** *अंक का है । प्रत्येक प्रश्न का उत्तर लगभग* ***80*** *शब्दों में लिखिए ।*

(iv) ***खण्ड–ग*** *में प्रश्न संख्या* ***29*** *से* ***34*** *तक दीर्घ उत्तरीय प्रकार के प्रश्न हैं । प्रत्येक प्रश्न* ***5*** *अंक का है । प्रत्येक प्रश्न का उत्तर लगभग* ***120*** *शब्दों में लिखिए ।*

(v) ***खण्ड–घ*** *प्रश्न संख्या* ***35*** *मानचित्र आधारित प्रश्न है , यह प्रश्न* ***6*** *अंक का है । जो कि इतिहास से (****35*** *अ –* ***दो*** *अंक) तथा भूगोल (****35*** *ब –* ***चार*** *अंक) से संबंधित है ।*

(vi) *उत्तर संक्षिप्त तथा बिंदुवार होना चाहिए और साथ ही उपरोक्त शब्द सीमा का यथासंभव पालन किया जाना चाहिए ।*

(vii) *प्रश्नपत्र में समग्र पर कोई विकल्प नहीं है । तथापि कुछ प्रश्नों में आंतरिक विकल्प दिए गए हैं । ऐसे प्रश्नों में* ***केवल एक ही विकल्प का उत्तर*** *लिखिए ।*

(viii) *मानचित्र को अपनी उत्तर पुस्तिका के साथ नत्थी करें ।*

(ix) *इसके अतिरिक्त, आवश्यकतानुसार, प्रत्येक खण्ड और प्रश्न के साथ यथोचित निर्देश दिए गए हैं ।*

खण्ड – क

1. 1804 की नागरिक संहिता का नाम लिखिए, जिसने फ्रांस में कानून के समक्ष बराबरी और संपत्ति के अधिकार को सुरक्षित बनाया । **1**

2. निम्नलिखित में से किसने 'वन्दे मातरम्' लिखा ?
   (a) रवीन्द्रनाथ टैगोर (b) बंकिमचन्द्र चट्टोपाध्याय
   (c) अबनीन्द्रनाथ टैगोर (d) द्वारकानाथ टैगोर **1**

3. अठारहवीं सदी यूरोप में जनसामान्य के बीच वैज्ञानिक विचारों के प्रसिद्ध होने का निम्नलिखित में से कौन सा कारण नहीं है ?
   (a) ईस्साक न्यूटन के मुद्रित विचार
   (b) छापेखाने का विकास
   (c) जनता की कार्य (विज्ञान) और कारण में रुचि
   (d) परंपरागत कुलीन वर्गों ने इसका पक्ष लिया । **1**

4. द्वितीय विश्व युद्ध के दोनों विरोधी समूहों के नाम लिखिए । **1**

   अथवा

   मुम्बई (बम्बई) के उन दो उद्योगपतियों के नाम लिखिए, जिन्होंने उन्नीसवीं सदी में विशाल औद्योगिक साम्राज्य स्थापित किया । **1**

General Instructions :

Read the following instructions very carefully and strictly follow them :

(i) *The question paper comprises* ***four*** *Sections,* ***A, B, C*** *and* ***D****. There are* ***35*** *questions in the question paper.* ***All*** *questions are compulsory.*

(ii) ***Section A*** *– question no.* ***1*** *to* ***20*** *are very short answer type questions, carrying* ***1*** *mark each.*

(iii) ***Section B*** *– question no.* ***21*** *to* ***28*** *are short answer type questions, carrying* ***3*** *marks each. Answer of each question should not exceed* ***80*** *words.*

(iv) ***Section C*** *– question no.* ***29*** *to* ***34*** *are long answer type questions, carrying* ***5*** *marks each. Answer of each question should not exceed* ***120*** *words.*

(v) ***Section D*** *– question no.* ***35*** *is map based carrying 6 marks with two parts* ***35 a*** *from History (****2*** *marks) and* ***35 b*** *from Geography (****4*** *marks).*

(vi) Answer should be brief and to the point, also the above word limit be adhered to as far as possible.

(vii) There is no overall choice in the question paper. However, an internal choice has been provided in few questions. Only one of the choices in such questions have to be attempted.

(viii) Attach MAP along with your answer book.

(ix) In addition to this, separate instructions are given with each section and question, wherever necessary.

Section – A

1. Name the Civil Code of 1804 which established equality before law and secured the right to property in France. **1**

2. Who among the following wrote the Vande Mataram ?
   (a) Rabindranath Tagore (b) Bankim Chandra Chattopadhyay
   (c) Abindranath Tagore (d) Dwarkanath Tagore **1**

3. Which one of the following was NOT the reason for the popularity of scientific ideas among the common people in eighteenth century Europe ?
   (a) Printing of ideas of Isaac Newton
   (b) Development of printing press
   (c) Interest of people in science and reason
   (d) Traditional aristocratic groups supported it **1**

4. Name the two hostile groups of Second World War. **1**

   OR

   Name the two industrialists of Bombay who built huge industrial empires during nineteenth century. **1**

5. उन्नीसवीं सदी यूरोप में उदारवादी राष्ट्रवाद के विचार से निम्नलिखित में से कौन निकटता से जुड़ा था ?
   (a) सामाजिक न्याय पर बल ।
   (b) राज्य ने सामाजिक–आर्थिक प्रणाली नियोजित की ।
   (c) व्यक्ति के लिए आजादी और कानून के समक्ष सबकी बराबरी ।
   (d) राज्य के प्रभुत्व ने राष्ट्रवाद को जन्म दिया । **1**

6. "जब फ्रांस छींक लेता है तो शेष यूरोप ठण्ड से जकड़ जाता है ।" यह प्रसिद्ध पंक्ति निम्नलिखित में से किसने कही ?
   (a) ज्युसेपे मैजिनी (b) मैटरनिख
   (c) ऑटोवॉन बिस्मार्क (d) ज्युसेपे गैरीबॉल्डी **1**

7. कुछ एक घटनाएँ नीचे दी गई हैं । उचित कालक्रमानुसार क्रम का चयन कीजिए :
   1. साइमन कमीशन का भारत आना ।
   2. भारतीय राष्ट्रीय कांग्रेस के लाहौर अधिवेशन में पूर्ण स्वराज की माँग ।
   3. भारत अधिनियम 1919
   4. चम्पारन सत्याग्रह

   सही विकल्प का चयन कीजिए :
   (a) 3 – 2 – 4 – 1 (b) 1 – 2 – 4 – 3
   (c) 2 – 3 – 1 – 4 (d) 4 – 3 – 1 – 2 **1**

8.

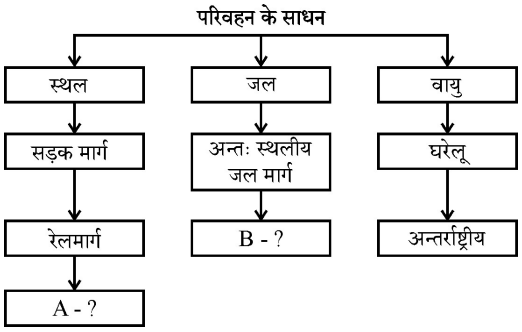

निम्नलिखित तालिका को A और B स्थानों पर उपयुक्त शब्द लिखते हुए पूरा कीजिए :

1

9. अन्तर्राष्ट्रीय स्तर पर भारत सॉफ्टवेयर शक्ति के रूप में उभरा है । सूचना प्रौद्योगिकी के निर्यात की अभिवृद्धि के लिए कोई एक रास्ता सुझाइए । **1**

10. व्यवसाय प्रक्रिया बाह्यस्रोतीकरण (बी.पी.ओ.) भारत में _____ उद्योग का एक उदाहरण है । **1**

अथवा

चूना पत्थर, सिलिका, एल्यूमिना और जिप्सम _____ उद्योग के कच्चे माल हैं । **1**

5. Which among the following best signifies the idea of liberal nationalism of nineteenth century Europe ?
   (a) Emphasis on social justice
   (b) State planned socio-economic system
   (c) Freedom for individual and equality before law
   (d) Supremacy of State oriented nationalism. **1**

6. "When France sneezes, the rest of Europe catches cold". Who among the following said this popular line ?
   (a) Guiseppe Mazzini (b) Matternich
   (c) Otto Von Bismarck (d) Guiseppe Garibaldi **1**

7. Certain events are given below. Choose the appropriate chronological order :
   1. Coming of Simon Commission to India
   2. Demand of Purna Swaraj in Lahore Session of INC.
   3. Government of India Act, 1919
   4. Champaran Satyagraha

   Choose the correct option :
   (a) 3 – 2 – 4 – 1 (b) 1 – 2 – 4 – 3
   (c) 2 – 3 – 1 – 4 (d) 4 – 3 – 1 – 2 **1**

8.

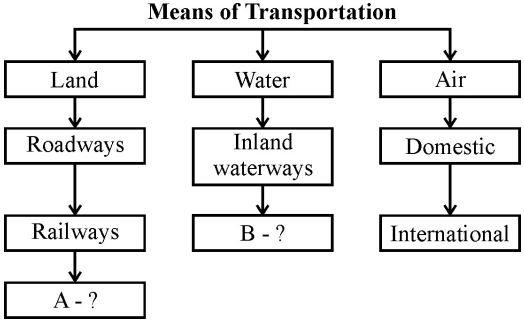

Complete the following table with appropriate terms in places of A and B.

1

9. India has emerged as a software giant at the International level. Suggest any one way to enhance the export of information technology. **1**

10. Business Processes Outsourcing (BPO) is an example of _____ industry in India. **1**

OR

Lime stone, silica, alumina and gypsum are the raw materials of _____ industry. **1**

11. नीचे दिए गये किसी मृदा के लक्षणों को पढ़िए और संबंधित मृदा का नाम लिखिए :

(a)	अधिक वर्षा वाले क्षेत्रों में विकसित होती है ।
(b)	अत्यधिक निक्षालन प्रक्रिया घटित होती है ।
(c)	ह्यूमस की मात्रा कम पाई जाती है ।

1

12. मक्का फसल के लिए आवश्यक तापमान लिखिए । **1**

अथवा

गेहूँ की कृषि के लिए आवश्यक वार्षिक वर्षा की मात्रा लिखिए । **1**

13. निम्नलिखित जानकारी को पढ़िए और उसके लिए एक पारिभाषिक शब्द लिखिए :

भारतीय संविधान अपने सभी नागरिकों को किसी धर्म का पालन करने और प्रचार करने की आज़ादी देता है । भारतीय संविधान धर्म के आधार पर किए जाने वाले किसी तरह के भेदभाव को अमान्य करता है ।

1

14. भारतीय संघीय व्यवस्था की भाषा नीति के संबंध में निम्नलिखित कथनों पर विचार कीजिए :

(1) हिन्दी को राजभाषा माना गया ।

(2) हिन्दी के अलावा अन्य 21 भाषाओं को अनुसूचित भाषा का दर्जा दिया गया है ।

(3) हिन्दी के साथ-साथ अंग्रेजी राजकीय कामों में उपयोग की जा सकती है ।

निम्नलिखित में से सही विकल्प का चयन कीजिए :

(a) 1 और 3 (b) 1 और 2 (c) केवल 1 (d) 1, 2 और 3 **1**

15. नीचे दिए गए प्रश्न दो कथनों – दृढ़ कथन (A) और कारण (R) के रूप में दिए गए हैं । कथनों को पढ़िए और सही विकल्प का चयन कीजिए :

दृढ़ कथन (A) : लोकतंत्र एक वैध शासन है ।

कारण (R) : नियमित, स्वतंत्र और स्वच्छ चुनावों का होना लोकतंत्र की भावना है ।

विकल्प :

(a) (A) और (R) दोनों सही हैं । (R) सही स्पष्टीकरण है (A) का ।

(b) (A) और (R) दोनों गलत हैं ।

(c) (A) सही है, परंतु (R) सही नहीं है ।

(d) (A) सही नहीं है, परन्तु (R) सही है । **1**

16. जनता की आवश्यकता और माँग के प्रति राजनीतिक दलों को अधिक उत्तरदायी बनाने के लिए कोई एक रास्ता सुझाइए । **1**

अथवा

लोकतंत्र की गुणवत्ता में अधिवृद्धि हेतु राजनीतिक दलों में जनसहभागिता की प्रोन्नति का कोई एक उपाय सुझाइये । **1**

17. निम्नलिखित कथन को सही करके लिखिए :

सरकार द्वारा अवरोधों अथवा प्रतिबंधों को हटाने की प्रक्रिया वैश्वीकरण के नाम से जानी जाती है । **1**

अथवा

अन्तर्राष्ट्रीय मुद्रा कोष (आई.एम.एफ.) वह संगठन है जिसका उद्देश्य अन्तर्राष्ट्रीय व्यापार को उदार बनाना है । **1**

11. Read the following features of a soil and name the related soil :

(a)	Develops in high rainfall area
(b)	Intense leaching process takes place.
(c)	Humus content is low.

1

12. Write the temperature requirement of Maize crop. **1**

OR

Write the amount of annual rainfall required for the cultivation of Wheat. **1**

13. Read the following information and write a single term for it.

The Constitution of India provides freedom to profess and practice any religion to all its citizens. The Constitution of India prohibits discrimination on religious grounds.

1

14. Consider the following statements regarding language policy of Indian Federation.

(1) Hindi was identified as the official languge.

(2) Besides Hindi, there are 21 other languages recognized as scheduled languages.

(3) English can be used along with Hindi for official purpose.

Choose the right option from the following :

(a) 1 and 3 (b) 1 and 2 (c) only 1 (d) 1, 2 and 3 **1**

15. In the question given below, there are two statements marked as Assertion (A) and Reason (R). Read the statements and choose the correct option :

Assertion (A) : Democracy is a legitimate government.

Reason (R) : Regular, free and fair elections are the spirit of democracy.

Options :

(a) Both (A) and (R) are true and (R) is the correct explanation of (A).

(b) Both (A) and (R) are incorrect.

(c) (A) is correct, but (R) is incorrect.

(d) (A) is incorrect, but (R) is correct. **1**

16. Suggest any one way to make political parties more responsive to the people's need and demand. **1**

OR

Suggest any one way to promote the public participation in the Political Parties for enhencing the quality of democracy. **1**

17. Correct the following statement and rewrite it.

Removing barriers or restrictions by the government is known as Globalisation. **1**

OR

International Monetary Fund (IMF) is an organization whose aim is to liberalise international trade. **1**

18. केंद्रीय सरकार की ओर से निम्नलिखित में कौन करेंसी नोट जारी करता है ?

(a) भारतीय स्टेट बैंक (b) भारतीय रिज़र्व बैंक

(c) भारतीय वाणिज्यिक बैंक (d) यूनियन बैंक ऑफ इण्डिया **1**

19. निम्नलिखित में से गलत विकल्प का चयन कीजिए :

	सूची–I		सूची–II
(a)	कोरियर	(1)	तृतीयक क्षेत्रक
(b)	मछुआरा	(2)	प्राथमिक क्षेत्रक
(c)	बढ़ई	(3)	प्राथमिक क्षेत्रक
(d)	बैंकर	(4)	तृतीयक क्षेत्रक

1

20. 'प्रति व्यक्ति आय' शब्द को परिभाषित कीजिए । **1**

अथवा

'साक्षरता दर' शब्द को परिभाषित कीजिए । **1**

खण्ड – ख

3 × 8

21. भारत की आर्थिक और राजनीतिक स्थिति पर प्रथम विश्व युद्ध के निहितार्थों का वर्णन कीजिए । **3**

अथवा

'सविनय अवज्ञा आंदोलन' में गरीब किसानों की भूमिका का वर्णन कीजिए । **3**

22. सत्रहवीं सदी के दौरान भारतीय व्यापार किस प्रकार अंग्रेजों के लिए लाभदायक रहा ? स्पष्ट कीजिए । **3**

अथवा

उन्नीसवीं सदी के मध्य में, ब्रिटेन के अभिजात वर्ग के लोगों ने हाथों से बनी चीजों को प्राथमिकता क्यों दी ? स्पष्ट कीजिए । **3**

23. "खनिज संसाधनों को सुनियोजित एवं सतत् पोषणीय ढंग से प्रयोग करने के लिए एक तालमेल युक्त प्रयास करना होगा ।" कोई तीन उपाय सुझाइए और उनका स्पष्टीकरण कीजिए । **3**

24. "आधुनिक समय में संचार के क्षेत्र में बदलाव की गति तीव्र रही है ।" इस कथन की पुष्टि उदाहरणों सहित कीजिए । **3**

अथवा

"रेल परिवहन की अपेक्षा सड़क परिवहन की महत्ता अधिक है ।" इस कथन की उदाहरणों सहित पुष्टि कीजिए । **3**

25. भारत में विकेंद्रीकरण लागू करने के औचित्य का वर्णन कीजिए । **3**

18. Which among the following issues currency notes on behalf of the Central Government ?

(a) State Bank of India (b) Reserve Bank of India

(c) Commercial Bank of India (d) Union Bank of India **1**

19. Choose the incorrect option from the following :

	List I		**List II**
(a)	Courier	(1)	Tertiary Sector
(b)	Fisherman	(2)	Primary Sector
(c)	Carpenter	(3)	Primary Sector
(d)	Banker	(4)	Tertiary Sector

1

20. Define the term Per Capita income. **1**

OR

Define the term Literacy rate. **1**

Section – B

3 × 8

21. Describe the implications of First World War on the economic and political situation of India. **3**

OR

Describe the role of poor peasantry in the 'Civil Disobedience Movement.' **3**

22. How had Indian trade been beneficial for the British during seventeenth century ? Explain. **3**

OR

Why did the elite of Britain prefer hand made goods in the mid-nineteenth century ? Explain. **3**

23. "A concerted effort has to be made in order to use mineral resources in a planned and sustainable manner." Suggest and explain any three measures. **3**

24. "The pace of change in the communication sector has been rapid in modern times." Support the statement with examples. **3**

OR

"Roadways have an edge over Railways." Support the statement with examples. **3**

25. Describe the rationale behind the implementation of Decentralisation in India. **3**

26. नीचे दिए गए स्रोत को पढ़िए और उसके नीचे दिए गए प्रश्नों के उत्तर लिखिए :

आज दुनिया के सौ देश किसी न किसी तरह की लोकतांत्रिक व्यवस्था चलाने का दावा करते हैं । इनका औपचारिक संविधान है, इनके यहाँ चुनाव होते हैं और राजनीतिक दल भी हैं । साथ ही, वे अपने नागरिकों को कुछ बुनियादी अधिकारों की गारंटी देते हैं । लोकतंत्र के ये तत्त्व तो अधिकांश देशों में समान हैं पर सामाजिक स्थिति, अपनी आर्थिक उपलब्धि और अपनी संस्कृतियों के मामले में ये देश एक-दूसरे से काफ़ी अलग-अलग हैं । स्पष्ट है कि इन सबका लोकतांत्रिक शासन व्यवस्था के नतीजों पर भी असर पड़ता है और एक जगह जो उपलब्धि हो वह दूसरी जगह भी उसी तरह दिखे यह ज़रूरी नहीं है ।

(26.1) विभिन्न देशों के बीच लोकतंत्र के प्रति आकर्षण को स्पष्ट कीजिए । **1**

(26.2) अपेक्षित और वास्तविक परिणाम के आधार पर लोकतंत्र के विचार को स्पष्ट कीजिए । **2**

27. भारत में तृतीयक क्षेत्रक अधिक महत्त्वपूर्ण क्यों हो रहा है ? स्पष्ट कीजिए । **3**

अथवा

कर्मचारियों द्वारा संगठित क्षेत्रक को प्राथमिकता क्यों दी जाती है ? स्पष्ट कीजिए । **3**

28. भारतीय रिजर्व बैंक के महत्त्व का वर्णन कीजिए । **3**

खण्ड – ग

29. नीचे दिए गए स्रोत को पढ़िए और उसके नीचे दिए प्रश्नों के उत्तर लिखिए :

स्रोत – 1 : धार्मिक सुधार और सार्वजनिक बहसें

यह वह समय था जब समाज और धर्म-सुधारकों तथा हिंदू रूढ़िवादियों के बीच विधवा-दाह, एकेश्वरवाद, ब्राह्मण पुजारीवर्ग और मूर्ति-पूजा जैसे मुद्दों को लेकर तेज़ बहस ठनी हुई थी । बंगाल में जैसे-जैसे बहस चली, लगातार बढ़ती तादाद में पुस्तिकाओं और अख़बारों के ज़रिए तरह-तरह के तर्क समाज के बीच आने लगे ।

स्रोत – 2 : प्रकाशन के नए रूप

नई साहित्यिक विधाएँ, जैसे-गीत, कहानियाँ, सामाजिक-राजनीतिक मसलों पर लेख, ये सब पाठकों की दुनिया का हिस्सा बन गए । अपने अलग-अलग तेवरों में इन्होंने इनसानी ज़िंदगी और अंतरंग भावनाओं, और उन सामाजिक-राजनीतिक नियमों पर बल दिया जिनसे इनका स्वरूप तय होता था ।

स्रोत – 3 : महिलाएँ और मुद्रण

चूँकि सामाजिक सुधारों और उपन्यासों ने पहले ही नारी जीवन और भावनाओं में दिलचस्पी पैदा कर दी थी, इसलिए महिलाओं द्वारा लिखी जा रही आपबीती के प्रति कुतूहल तो था ही ।

स्रोत – 1 : धार्मिक सुधार और सार्वजनिक बहसें

(29.1) मुद्रण ने भारत में उन्नीसवीं सदी के प्रारम्भ में बहसों की प्रकृति को किस प्रकार बदल दिया ? मूल्यांकन कीजिए । **1**

स्रोत – 2 : प्रकाशन के नए रूप

(29.2) आप कहाँ तक सहमत हैं कि मुद्रण ने नई दुनिया के अनुभव के द्वार खोले और मानव जीवन का विविध विस्तृत विवरण प्रस्तुत किया ? **2**

स्रोत – 3 : महिलाएँ और मुद्रण

(29.3) मुद्रण संस्कृति ने महिलाओं के जीवन और मनोभाव के प्रति किस सीमा तक बहुत रुचि प्रदर्शित की ? स्पष्ट कीजिए । **2**

26. Read the sources given below and answer the questions that follow :

Over a hundred countries of the world today claim and practice some kind of democratic politics: they have formal constitutions, they hold elections, they have parties and they guarantee rights of citizens. While these features are common to most of them, these democracies are very much different from each other in terms of their social situations, their economic achievements and their cultures. Clearly, what may be achieved or not achieved under each of these democracies will be very different.

(26.1) Explain the fascination for democracy amongst various countries. **1**

(26.2) Explain democracy on the basis of expected and actual outcome. **2**

27. Why is the tertiary sector becoming more important in India ? Explain. **3**

OR

Why is organized sector preferrd by the employees ? Explain. **3**

28. Describe the significance of the Reserve Bank of India. **3**

Section – C

29. Read the sources given below and answer the questions that follows :

Source – 1 : Religious Reform and Public Debates

There were intense controversies between social and religious reformers and the Hindu orthodoxy over matters like widow immolation, monotheism, brahmanical priesthood and idolatry. In Bengal, as the debate developed, tracts and newspapers proliferated, circulating a variety of argument.

Source – 2 : New Forms of Publication

New literary forms also entered the world of reading lyrics, short stories, essays about social and political matters. In different ways, they reinforced the new emphasis on human lives and intimate feelings, about the political and social rules that shaped such things.

Source – 3 : Women and Print

Since social reforms and novels had already created a great interest in women's lives and emotions, there was also an interest in what women would have to say about their own lives.

Source – 1 : Religious Reform and Public Debates

(29.1) Evaluate how did the print shape the nature of the debate in the early nineteenth century in India. **1**

Source – 2 : New Forms of Publication

(29.2) To what extent do you agree that print opened up new worlds of experience and gave a vivid sense of diversity of human lives ? **2**

Source – 3 : Women and Print

(29.3) To what extent did the print culture reflect a great interest in women's lives and emotions ? Explain. **2**

30. उद्योगों की स्थिति को प्रभावित करने वाले उत्तरदायी कारकों की व्याख्या कीजिए । **5**

अथवा

उन तरीकों को स्पष्ट कीजिए, जिनके द्वारा स्वच्छ जल के औद्योगिक प्रदूषण को घटाया जा सके । **5**

31. 'सांप्रदायिकता राजनीति में अनेक रूप धारण कर सकती है ।' स्पष्ट कीजिए । **5**

32. लोकतांत्रिक देशों में राजनीतिक दलों की आवश्यकता का वर्णन कीजिए । **5**

अथवा

भारत में राजनीतिक दलों को सुधारने के लिए प्रयासों का वर्णन कीजिए । **5**

33. "वैश्वीकरण का प्रभाव समान रूप में नहीं पड़ा है ।" उदाहरणों सहित स्पष्ट कीजिए । **5**

34. विकास के लिए धारणीयता (सतत् पोषणीय) महत्त्वपूर्ण क्यों है ? स्पष्ट कीजिए । **5**

खण्ड – घ

मानचित्र आधारित प्रश्न

35. (a) दो स्थान A और B भारत के राजनीतिक रेखा–मानचित्र में अंकित किए गए हैं । उन्हें पहचानिए और उनके सही नाम, उनके पास खींची गई रेखाओं पर लिखिए :

(A) वह स्थान जहाँ भारतीय राष्ट्रीय कांग्रेस का अधिवेशन हुआ था ।

(B) वह स्थान जहाँ नील की खेती करने वाले किसानों ने सत्याग्रह आयोजित किया था । **2**

(b) भारत के इसी रेखा–मानचित्र में निम्नलिखित में से किन्हीं **चार** को उपयुक्त चिह्नों से अंकित कीजिए और उनके नाम लिखिए :

(i) हल्दिया – प्रमुख समुद्री पत्तन

(ii) मोहाली – सॉफ्टवेयर प्रौद्योगिकी पार्क

(iii) विजयनगर – लोहा व इस्पात औद्योगिक केन्द्र

(iv) नरोरा – आणविक ऊर्जा संयंत्र

(v) टेहरी – बाँध

(vi) थिरूवनंथपुरम् – अन्तर्राष्ट्रीय हवाई पत्तन **4**

नोट : निम्नलिखित प्रश्न केवल दृष्टिबाधित परीक्षार्थियों के लिए प्रश्न संख्या 35 के स्थान है । कोई छः प्रश्न हल करने हैं । **(1 × 6 = 6)**

(35.1) उस राज्य का नाम लिखिए, जहाँ नील की खेती करने वाले किसानों ने सत्याग्रह आयोजित किया था ।

(35.2) उस राज्य का नाम लिखिए, जहाँ भारतीय राष्ट्रीय कांग्रेस का अधिवेशन सितम्बर 1920 में हुआ था ।

(35.3) उस स्थान का नाम लिखिए जहाँ जलियाँवाला बाग घटना घटित हुई ।

(35.4) उस राज्य का नाम लिखिए, जहाँ थिरूवनंथपुरम् अन्तर्राष्ट्रीय हवाई पत्तन स्थित है ।

(35.5) उस राज्य का नाम लिखिए, जहाँ तारापुर आणविक ऊर्जा संयंत्र स्थित है ।

(35.6) गुजरात में स्थित सॉफ्टवेयर प्रौद्योगिकी पार्क का नाम लिखिए ।

(35.7) उस राज्य का नाम लिखिए, जहाँ मार्मागाओ समुद्री पत्तन स्थित है ।

(35.8) सेलम लोहा व इस्पात संयंत्र किस राज्य में स्थित है ?

30. Explain the factors which are responsible for location of industries. **5**

OR

Explain the ways through which the industrial pollution of fresh water can be reduced. **5**

31. 'Communalism can take various forms in politics.' Explain. **5**

32. Describe the necessity of political parties in democratic countries. **5**

OR

Describe the efforts to reform political parties in India. **5**

33. "The impact of globalization has not been uniform." Explain with examples. **5**

34. Why is sustainability important for development ? Explain. **5**

Section - D
Map Based Question

35. (a) Two places A and B are marked on the given political outline map of India. Identify them and write their correct names on the lines drawn near them.
    (A) The place where Indian National Congress Session was held.
    (B) The place where Indigo Planters organized Satyagraha. **2**

    (b) On the same outline Map of India, locate and label any four of the following with appropriate symbols :

(i)	Haldia	–	Major sea port
(ii)	Mohali	–	Software technology park
(iii)	Vijayanagar	–	Iron and Steel Industrial Centre
(iv)	Naraura	–	Nuclear Power Plant
(v)	Tehri	–	Dam
(vi)	Thiruvananthapuram	–	International Airport

4

Note : The following questions are for the visually impaired candidates only in lieu of Q. No. 35. Attempt <u>any six</u> questions. (1 × 6 = 6)

(35.1) Name the state where Indigo Planters organized Satyagraha.
(35.2) Name the state where Indian National Congress session was held in September 1920.
(35.3) Name the place where Jallianwalla Bagh incident took place.
(35.4) Name the state where Thiruvananthapuram Airport is located.
(35.5) Name the state where Tarapur nuclear power plant is located.
(35.6) Name the Software Technology Park is located in Gujarat.
(35.7) Name the state where Marmagao sea port is located.
(35.8) In which state the Salem – Iron & Steel Plant is located ?

प्रश्न सं. **35** के लिए मानचित्र

Map for Q. No. **35**

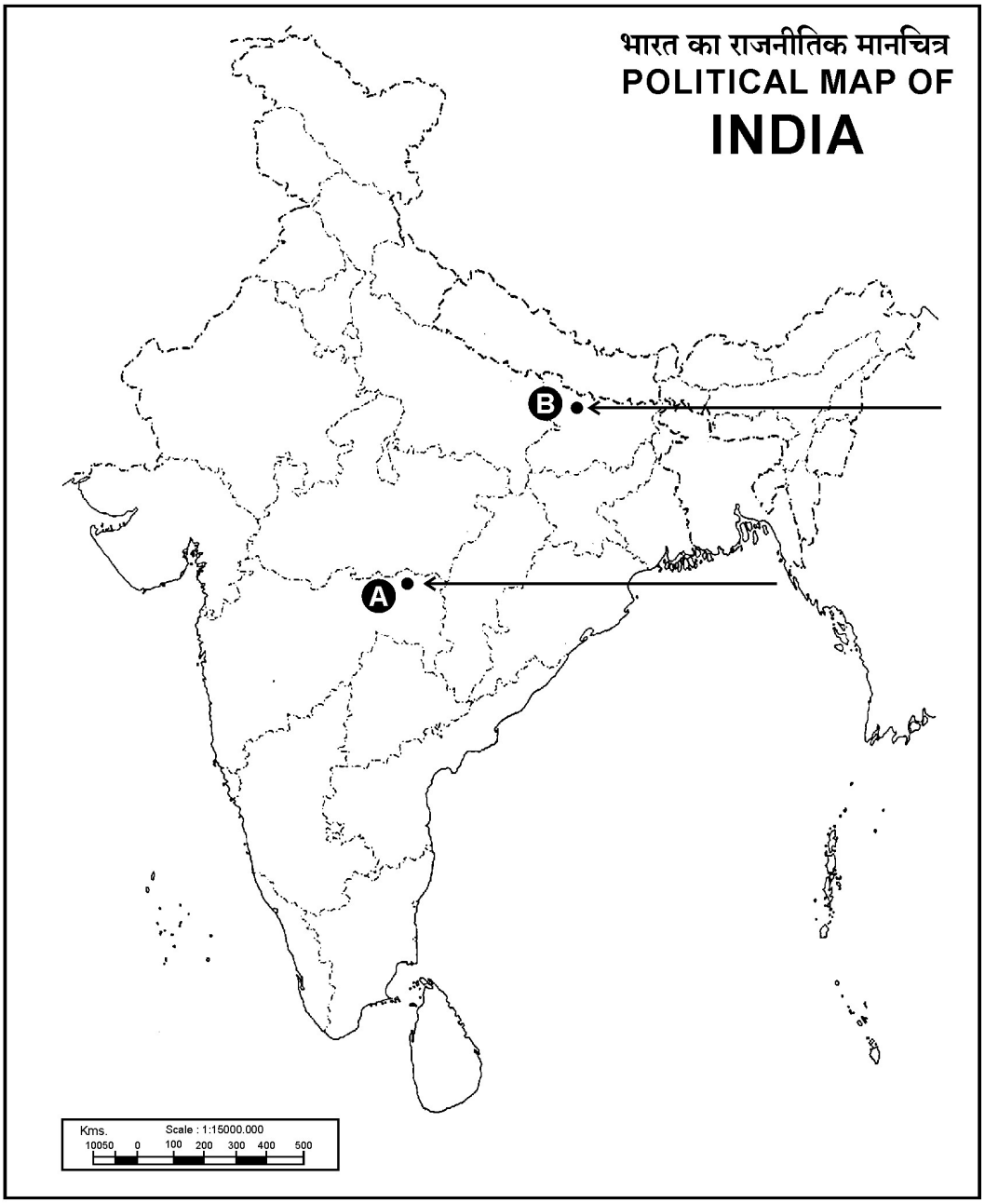

यहाँ से काटें Cut Here

यहाँ से काटें Cut Here

Series : JBB/3

SET – 2

कोड नं.
Code No. 32/3/2

रोल नं.
Roll No.

परीक्षार्थी कोड को उत्तर-पुस्तिका के मुख-पृष्ठ पर अवश्य लिखें ।
Candidates must write the Code on the title page of the answer-book.

	नोट		NOTE
(I)	कृपया जाँच कर लें कि इस प्रश्न-पत्र में मुद्रित पृष्ठ **13 + मानचित्र** हैं ।	(I)	Please check that this question paper contains **13 + Map** printed pages.
(II)	प्रश्न-पत्र में दाहिनें हाथ की ओर दिए गए कोड नम्बर को छात्र उत्तर-पुस्तिका के मुख-पृष्ठ पर लिखें ।	(II)	Code number given on the right hand side of the question paper should be written on the title page of the answer-book by the candidate.
(III)	कृपया जाँच कर लें कि इस प्रश्न-पत्र में **35** प्रश्न हैं ।	(III)	Please check that this question paper contains **35** questions.
(IV)	**कृपया प्रश्न का उत्तर लिखना शुरू करने से पहले, प्रश्न का क्रमांक अवश्य लिखें ।**	(IV)	**Please write down the Serial Number of the question in the answer-book before attempting it.**
(V)	इस प्रश्न-पत्र को पढ़ने के लिए 15 मिनट का समय दिया गया है । प्रश्न-पत्र का वितरण पूर्वाह्न में 10.15 बजे किया जाएगा । 10.15 बजे से 10.30 बजे तक छात्र केवल प्रश्न-पत्र को पढ़ेंगे और इस अवधि के दौरान वे उत्तर-पुस्तिका पर कोई उत्तर नहीं लिखेंगे ।	(V)	15 minute time has been allotted to read this question paper. The question paper will be distributed at 10.15 a.m. From 10.15 a.m. to 10.30 a.m., the students will read the question paper only and will not write any answer on the answer-book during this period.

सामाजिक विज्ञान

SOCIAL SCIENCE

*निर्धारित समय : **3** घण्टे* — *अधिकतम अंक : **80***

*Time allowed : **3** hours* — *Maximum Marks : **80***

सामान्य निर्देश :

निम्नलिखित निर्देशों को बहुत सावधानी से पढ़िए और उनका पालन कीजिए :

(i) *प्रश्न-पत्र* ***चार*** *खण्डों में विभाजित किया गया है – क, ख, ग एवं घ ।*
इस प्रश्नपत्र में प्रश्नों की संख्या ***35*** *है ।* ***सभी*** *प्रश्न अनिवार्य हैं ।*

(ii) ***खण्ड–क*** *में प्रश्न संख्या* ***1*** *से* ***20*** *तक अतिलघुउत्तरीय प्रकार के प्रश्न हैं । प्रत्येक प्रश्न* ***1*** *अंक का है ।*

(iii) ***खण्ड–ख*** *में प्रश्न संख्या* ***21*** *से* ***28*** *तक लघुउत्तरीय प्रकार के प्रश्न हैं । प्रत्येक प्रश्न* ***3*** *अंक का है ।*
प्रत्येक प्रश्न का उत्तर लगभग ***80*** *शब्दों में लिखिए ।*

(iv) ***खण्ड–ग*** *में प्रश्न संख्या* ***29*** *से* ***34*** *तक दीर्घ उत्तरीय प्रकार के प्रश्न हैं । प्रत्येक प्रश्न* ***5*** *अंक का है ।*
प्रत्येक प्रश्न का उत्तर लगभग ***120*** *शब्दों में लिखिए ।*

(v) ***खण्ड–घ*** *प्रश्न संख्या* ***35*** *मानचित्र आधारित प्रश्न है , यह प्रश्न* ***6*** *अंक का है । जो कि इतिहास से (****35*** *अ –* ***दो*** *अंक) तथा भूगोल (****35*** *ब –* ***चार*** *अंक) से संबंधित है ।*

(vi) *उत्तर संक्षिप्त तथा बिंदुवार होना चाहिए और साथ ही उपरोक्त शब्द सीमा का यथासंभव पालन किया जाना चाहिए ।*

(vii) *प्रश्नपत्र में समग्र पर कोई विकल्प नहीं है । तथापि कुछ प्रश्नों में आंतरिक विकल्प दिए गए हैं । ऐसे प्रश्नों में* ***केवल एक ही विकल्प का उत्तर*** *लिखिए ।*

(viii) *मानचित्र को अपनी उत्तर पुस्तिका के साथ नत्थी करें ।*

(ix) *इसके अतिरिक्त, आवश्यकतानुसार, प्रत्येक खण्ड और प्रश्न के साथ यथोचित निर्देश दिए गए हैं ।*

खण्ड – क

1. सन 1834 में प्रशा की पहल पर बनाए गए शुल्क संघ का नाम लिखिए । **1**

2. 'प्रति व्यक्ति आय' शब्द को परिभाषित कीजिए । **1**

अथवा

'साक्षरता दर' शब्द को परिभाषित कीजिए । **1**

3. निम्नलिखित में से गलत विकल्प का चयन कीजिए :

	सूची–I		सूची–II
(a)	कोरियर	(1)	तृतीयक क्षेत्रक
(b)	मछुआरा	(2)	प्राथमिक क्षेत्रक
(c)	बढ़ई	(3)	प्राथमिक क्षेत्रक
(d)	बैंकर	(4)	तृतीयक क्षेत्रक

1

4. केंद्रीय सरकार की ओर से निम्नलिखित में कौन करेंसी नोट जारी करता है ?

(a) भारतीय स्टेट बैंक (b) भारतीय रिज़र्व बैंक
(c) भारतीय वाणिज्यिक बैंक (d) यूनियन बैंक ऑफ इण्डिया **1**

General Instructions :

Read the following instructions very carefully and strictly follow them :

(i) *The question paper comprises* ***four*** *Sections,* ***A, B, C*** *and* ***D****. There are* ***35*** *questions in the question paper.* ***All*** *questions are compulsory.*

(ii) ***Section A*** *– question no.* ***1*** *to* ***20*** *are very short answer type questions, carrying* ***1*** *mark each.*

(iii) ***Section B*** *– question no.* ***21*** *to* ***28*** *are short answer type questions, carrying* ***3*** *marks each. Answer of each question should not exceed* ***80*** *words.*

(iv) ***Section C*** *– question no.* ***29*** *to* ***34*** *are long answer type questions, carrying* ***5*** *marks each. Answer of each question should not exceed* ***120*** *words.*

(v) ***Section D*** *– question no.* ***35*** *is map based carrying 6 marks with two parts* ***35 a*** *from History (****2*** *marks) and* ***35 b*** *from Geography (****4*** *marks).*

(vi) *Answer should be brief and to the point, also the above word limit be adhered to as far as possible.*

(vii) *There is no overall choice in the question paper. However, an internal choice has been provided in few questions. Only one of the choices in such questions have to be attempted.*

(viii) *Attach MAP along with your answer book.*

(ix) *In addition to this, separate instructions are given with each section and question, wherever necessary.*

Section – A

1. Name the customs union formed at the initiative of Prussia in 1834. **1**

2. Define the term Per Capita income. **1**

OR

Define the term Literacy rate. **1**

3. Choose the incorrect option from the following :

	List I		**List II**
(a)	Courier	(1)	Tertiary Sector
(b)	Fisherman	(2)	Primary Sector
(c)	Carpenter	(3)	Primary Sector
(d)	Banker	(4)	Tertiary Sector

1

4. Which among the following issues currency notes on behalf of the Central Government ?

(a) State Bank of India (b) Reserve Bank of India

(c) Commercial Bank of India (d) Union Bank of India **1**

5. मक्का फसल के लिए आवश्यक तापमान लिखिए । 1

अथवा

गेहूँ की कृषि के लिए आवश्यक वार्षिक वर्षा की मात्रा लिखिए । 1

6. व्यवसाय प्रक्रिया बाह्यस्रोतीकरण (बी.पी.ओ.) भारत में _____ उद्योग का एक उदाहरण है । 1

अथवा

चूना पत्थर, सिलिका, एल्यूमिना और जिप्सम _____ उद्योग के कच्चे माल हैं । 1

7. निम्नलिखित कथन को सही करके लिखिए :

सरकार द्वारा अवरोधों अथवा प्रतिबंधों को हटाने की प्रक्रिया वैश्वीकरण के नाम से जानी जाती है । 1

अथवा

अन्तर्राष्ट्रीय मुद्रा कोष (आई.एम.एफ.) वह संगठन है जिसका उद्देश्य अन्तर्राष्ट्रीय व्यापार को उदार बनाना है । 1

8. जनता की आवश्यकता और माँग के प्रति राजनीतिक दलों को अधिक उत्तरदायी बनाने के लिए कोई एक रास्ता सुझाइए । 1

अथवा

लोकतंत्र की गुणवत्ता में अधिवृद्धि हेतु राजनीतिक दलों में जनसहभागिता की प्रोन्नति का कोई एक उपाय सुझाइए । 1

9. भारत में पर्यटन की प्रोन्नति के लिए कोई एक सुझाव लिखिए । 1

10. निम्नलिखित में से किसने 'वन्दे मातरम्' लिखा ?

(a) रवीन्द्रनाथ टैगोर (b) बंकिमचन्द्र चट्टोपाध्याय

(c) अबनीन्द्रनाथ टैगोर (d) द्वारकानाथ टैगोर 1

11. नीचे दिए गए मृदा के लक्षणों को पढ़िए और संबंधित मृदा का नाम लिखिए :

(i) इस मृदा में रेत, सिल्ट और मृत्तिका के विभिन्न अनुपात पाये जाते हैं ।

(ii) इनकी पहचान आयु से होती है ।

(iii) यह बहुत उपजाऊ होती है । 1

12. नीचे दिए गए प्रश्न दो कथनों – दृढ़ कथन (A) और कारण (R) के रूप में दिए गए हैं । कथनों को पढ़िए और सही विकल्प का चयन कीजिए :

दृढ़ कथन (A) : लोकतंत्र एक वैध शासन है ।

कारण (R) : नियमित, स्वतंत्र और स्वच्छ चुनावों का होना लोकतंत्र की भावना है ।

विकल्प :

(a) (A) और (R) दोनों सही हैं । (R) सही स्पष्टीकरण है (A) का ।

(b) (A) और (R) दोनों गलत हैं ।

(c) (A) सही है, परंतु (R) सही नहीं है ।

(d) (A) सही नहीं है, परन्तु (R) सही है । 1

5. Write the temperature requirement of Maize crop. **1**

OR

Write the amount of annual rainfall required for the cultivation of Wheat. **1**

6. Business Processes Outsourcing (BPO) is an example of _____ industry in India. **1**

OR

Lime stone, silica, alumina and gypsum are the raw materials of _____ industry. **1**

7. Correct the following statement and rewrite it.
Removing barriers or restrictions by the government is known as Globalisation. **1**

OR

International Monetary Fund (IMF) is an organization whose aim is to liberalise international trade. **1**

8. Suggest any one way to make political parties more responsive to the people's need and demand. **1**

OR

Suggest any one way to promote the public participation in the Political Parties for enhencing the quality of democracy. **1**

9. Suggest any one way to promote tourism in India. **1**

10. Who among the following wrote the Vande Mataram ?
(a) Rabindranath Tagore (b) Bankim Chandra Chattopadhyay
(c) Abindranath Tagore (d) Dwarkanath Tagore **1**

11. Read the features of a soil given below and name the related soil.

(i)	It consists of properties of sand, silt and clay.
(ii)	It is described on the basis of age.
(iii)	It is very fertile.

1

12. In the question given below, there are two statements marked as Assertion (A) and Reason (R). Read the statements and choose the correct option :
Assertion (A) : Democracy is a legitimate government.
Reason (R) : Regular, free and fair elections are the spirit of democracy.
Options :
(a) Both (A) and (R) are true and (R) is the correct explanation of (A).
(b) Both (A) and (R) are incorrect.
(c) (A) is correct, but (R) is incorrect.
(d) (A) is incorrect, but (R) is correct. **1**

13. अठारहवीं सदी यूरोप में जनसामान्य के बीच वैज्ञानिक विचारों के प्रसिद्ध होने का निम्नलिखित में से कौन सा कारण नहीं है ?

(a) ईस्साक न्यूटन के मुद्रित विचार (b) छापेखाने का विकास

(c) जनता की कार्य (विज्ञान) और कारण में रुचि (d) परंपरागत कुलीन वर्गों ने इसका पक्ष लिया । **1**

14. द्वितीय विश्व युद्ध के दोनों विरोधी समूहों के नाम लिखिए । **1**

अथवा

मुम्बई (बम्बई) के उन दो उद्योगपतियों के नाम लिखिए, जिन्होंने उन्नीसवीं सदी में विशाल औद्योगिक साम्राज्य स्थापित किया । **1**

15. उन्नीसवीं सदी यूरोप में उदारवादी राष्ट्रवाद के विचार से निम्नलिखित में से कौन निकटता से जुड़ा था ?

(a) सामाजिक न्याय पर बल ।

(b) राज्य ने सामाजिक–आर्थिक प्रणाली नियोजित की ।

(c) व्यक्ति के लिए आजादी और कानून के समक्ष सबकी बराबरी ।

(d) राज्य के प्रभुत्व ने राष्ट्रवाद को जन्म दिया । **1**

16. "जब फ्रांस छींक लेता है तो शेष यूरोप ठण्ड से जकड़ जाता है ।" यह प्रसिद्ध पंक्ति निम्नलिखित में से किसने कही ?

(a) ज्युसेपे मैजिनी (b) मैटरनिख (c) ऑटोवॉन बिस्मार्क (d) ज्युसेपे गैरीबॉल्डी **1**

17. कुछ एक घटनाएँ नीचे दी गई हैं । उचित कालक्रमानुसार क्रम का चयन कीजिए :

1. साइमन कमीशन का भारत आना ।
2. भारतीय राष्ट्रीय कांग्रेस के लाहौर अधिवेशन में पूर्ण स्वराज की माँग ।
3. भारत अधिनियम 1919
4. चम्पारन सत्याग्रह

सही विकल्प का चयन कीजिए :

(a) 3 – 2 – 4 – 1 (b) 1 – 2 – 4 – 3

(c) 2 – 3 – 1 – 4 (d) 4 – 3 – 1 – 2 **1**

18.

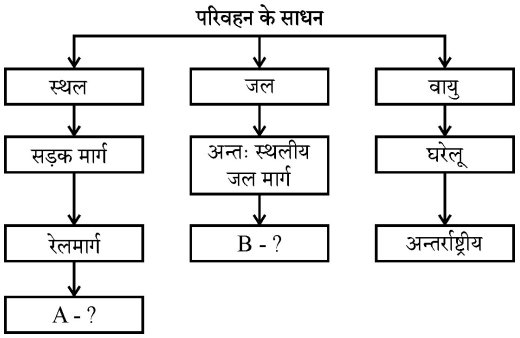

निम्नलिखित तालिका को A और B स्थानों पर उपयुक्त शब्द लिखते हुए पूरा कीजिए :

1

13. Which one of the following was NOT the reason for the popularity of scientific ideas among the common people in eighteenth century Europe ?
(a) Printing of ideas of Isaac Newton
(b) Development of printing press
(c) Interest of people in Science and reason
(d) Traditional aristocratic groups supported it **1**

14. Name the two hostile groups of Second World War. **1**

OR

Name the two industrialists of Bombay who built huge industrial empires during nineteenth century. **1**

15. Which among the following best signifies the idea of liberal nationalism of nineteenth century Europe ?
(a) Emphasis on social justice
(b) State planned socio-economic system
(c) Freedom for individual and equality before law
(d) Supremacy of State oriented nationalism. **1**

16. "When France sneezes, the rest of Europe catches cold". Who among the following said this popular line ?
(a) Guiseppe Mazzini (b) Matternich
(c) Otto Von Bismarck (d) Guiseppe Garibaldi **1**

17. Certain events are given below. Choose the appropriate chronological order :
1. Coming of Simon Commission to India
2. Demand of Purna Swaraj in Lahore Session of INC.
3. Government of India Act, 1919
4. Champaran Satyagraha

Choose the correct option :
(a) 3 – 2 – 4 – 1 (b) 1 – 2 – 4 – 3
(c) 2 – 3 – 1 – 4 (d) 4 – 3 – 1 – 2 **1**

18.

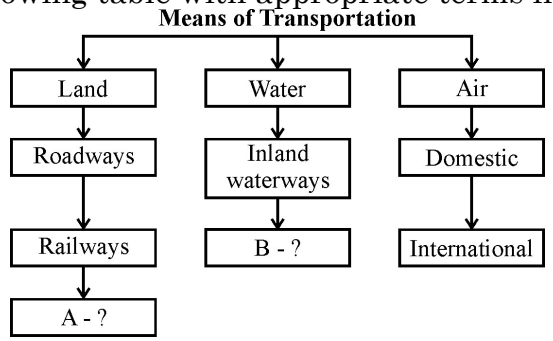

Complete the following table with appropriate terms in places of A and B.

1

19. निम्नलिखित जानकारी को पढ़िए और उसके लिए एक पारिभाषिक शब्द लिखिए :

भारतीय संविधान अपने सभी नागरिकों को किसी धर्म का पालन करने और प्रचार करने की आज़ादी देता है । भारतीय संविधान धर्म के आधार पर किए जाने वाले किसी तरह के भेदभाव को अमान्य करता है ।

1

20. भारतीय संघीय व्यवस्था की भाषा नीति के संबंध में निम्नलिखित कथनों पर विचार कीजिए :

(1) हिन्दी को राजभाषा माना गया ।

(2) हिन्दी के अलावा अन्य 21 भाषाओं को अनुसूचित भाषा का दर्जा दिया गया है ।

(3) हिन्दी के साथ-साथ अंग्रेजी राजकीय कामों में उपयोग की जा सकती है ।

निम्नलिखित में से सही विकल्प का चयन कीजिए :

(a) 1 और 3 (b) 1 और 2 (c) केवल 1 (d) 1, 2 और 3 **1**

खण्ड – ख

3 × 8

21. भारत में तृतीयक क्षेत्रक अधिक महत्त्वपूर्ण क्यों हो रहा है ? स्पष्ट कीजिए । **3**

अथवा

कर्मचारियों द्वारा संगठित क्षेत्रक को प्राथमिकता क्यों दी जाती है ? स्पष्ट कीजिए । **3**

22. "आधुनिक समय में संचार के क्षेत्र में बदलाव की गति तीव्र रही है ।" इस कथन की पुष्टि उदाहरणों सहित कीजिए । **3**

अथवा

"रेल परिवहन की अपेक्षा सड़क परिवहन की महत्ता अधिक है ।" इस कथन की उदाहरणों सहित पुष्टि कीजिए । **3**

23. प्राकृतिक गैस को पर्यावरण अनुकूल ईंधन माना जाता है । इसको प्रसिद्ध बनाने के लिए कोई तीन तरीके सुझाइए और उन्हें स्पष्ट कीजिए । **3**

24. नीचे दिए गए स्रोत को पढ़िए और उसके नीचे दिए गए प्रश्नों के उत्तर लिखिए :

आज दुनिया के सौ देश किसी न किसी तरह की लोकतांत्रिक व्यवस्था चलाने का दावा करते हैं । इनका औपचारिक संविधान है, इनके यहाँ चुनाव होते हैं और राजनीतिक दल भी हैं । साथ ही, वे अपने नागरिकों को कुछ बुनियादी अधिकारों की गारंटी देते हैं । लोकतंत्र के ये तत्त्व तो अधिकांश देशों में समान हैं पर सामाजिक स्थिति, अपनी आर्थिक उपलब्धि और अपनी संस्कृतियों के मामले में ये देश एक-दूसरे से काफ़ी अलग-अलग हैं । स्पष्ट है कि इन सबका लोकतांत्रिक शासन व्यवस्था के नतीजों पर भी असर पड़ता है और एक जगह जो उपलब्धि हो वह दूसरी जगह भी उसी तरह दिखे यह ज़रूरी नहीं है ।

(24.1) विभिन्न देशों के बीच लोकतंत्र के प्रति आकर्षण को स्पष्ट कीजिए । **1**

(24.2) अपेक्षित और वास्तविक परिणाम के आधार पर लोकतंत्र के विचार को स्पष्ट कीजिए । **2**

25. भारत सरकार द्वारा 1992 में सत्ता के विकेन्द्रीकरण की दिशा में उठाए गए, किन्हीं तीन कदमों का वर्णन कीजिए । **3**

26. भारत की आर्थिक और राजनीतिक स्थिति पर प्रथम विश्व युद्ध के निहितार्थों का वर्णन कीजिए । **3**

अथवा

'सविनय अवज्ञा आंदोलन' में गरीब किसानों की भूमिका का वर्णन कीजिए । **3**

19. Read the following information and write a single term for it.

The Constitution of India provides freedom to profess and practice any religion to all its citizens.The Constitution of India prohibits discrimination on religious grounds.

1

20. Consider the following statements regarding language policy of Indian federation.
    (1) Hindi was identified as the official languge.
    (2) Besides Hindi, there are 21 other languages recognized as scheduled languages.
    (3) English can be used along with Hindi for official purpose.

    Choose the right option from the following :
    (a) 1 and 3 (b) 1 and 2 (c) only 1 (d) 1, 2 and 3 **1**

Section – B **3 × 8**

21. Why is the tertiary sector becoming more important in India ? Explain. **3**

OR

Why is organized sector preferrd by the employees ? Explain. **3**

22. "The pace of change in the communication sector has been rapid in modern times." Support the statement with examples. **3**

OR

"Roadways have an edge over Railways." Support the statement with examples. **3**

23. Natural gas is considered an environmental friendly fuel. Suggest and explain any three ways to make it popular. **3**

24. Read the sources given below and answer the questions that follow :

    Over a hundred countries of the world today claim and practice some kind of democratic politics: they have formal constitutions, they hold elections, they have parties and they guarantee rights of citizens. While these features are common to most of them, these democracies are very much different from each other in terms of their social situations, their economic achievements and their cultures. Clearly, what may be achieved or not achieved under each of these democracies will be very different.

    (24.1) Explain the fascination for democracy amongst various countries. **1**
    (24.2) Explain democracy on the basis of expected and actual outcome. **2**

25. Describe any three steps taken by the Indian Government towards decentralization of power in 1992. **3**

26. Describe the implications of First World War on the economic and political situation of India. **3**

OR

Describe the role of poor peasantry in the 'Civil Disobedience Movement.' **3**

27. सत्रहवीं सदी के दौरान भारतीय व्यापार किस प्रकार अंग्रेजों के लिए लाभदायक रहा ? स्पष्ट कीजिए । **3**

अथवा

उन्नीसवीं सदी के मध्य में, ब्रिटेन के अभिजात वर्ग के लोगों ने हाथों से बनी चीजों को प्राथमिकता क्यों दी ? स्पष्ट कीजिए । **3**

28. ग्रामीण अर्थव्यवस्था में 'स्वयं सहायता समूहों' की भूमिका को स्पष्ट कीजिए । **3**

खण्ड – ग

29. उद्योगों की स्थिति को प्रभावित करने वाले उत्तरदायी कारकों की व्याख्या कीजिए । **5**

अथवा

उन तरीकों को स्पष्ट कीजिए, जिनके द्वारा स्वच्छ जल के औद्योगिक प्रदूषण को घटाया जा सके । **5**

30. लोकतांत्रिक देशों में राजनीतिक दलों की आवश्यकता का वर्णन कीजिए । **5**

अथवा

भारत में राजनीतिक दलों को सुधारने के लिए प्रयासों का वर्णन कीजिए । **5**

31. "जाति राजनीति में विविध रूप ले सकती है ।" उदाहरणों सहित स्पष्ट कीजिए । **5**

32. "वैश्वीकरण का प्रभाव समान रूप में नहीं पड़ा है ।" उदाहरणों सहित स्पष्ट कीजिए । **5**

33. नीचे दिए गए स्रोत को पढ़िए और उसके नीचे दिए प्रश्नों के उत्तर लिखिए :

स्रोत – 1 : धार्मिक सुधार और सार्वजनिक बहसें

यह वह समय था जब समाज और धर्म-सुधारकों तथा हिंदू रूढ़िवादियों के बीच विधवा-दाह, एकेश्वरवाद, ब्राह्मण पुजारीवर्ग और मूर्ति-पूजा जैसे मुद्दों को लेकर तेज़ बहस ठनी हुई थी । बंगाल में जैसे-जैसे बहस चली, लगातार बढ़ती तादाद में पुस्तिकाओं और अख़बारों के ज़रिए तरह-तरह के तर्क समाज के बीच आने लगे ।

स्रोत – 2 : प्रकाशन के नए रूप

नई साहित्यिक विधाएँ, जैसे-गीत, कहानियाँ, सामाजिक-राजनीतिक मसलों पर लेख, ये सब पाठकों की दुनिया का हिस्सा बन गए । अपने अलग-अलग तेवरों में इन्होंने इनसानी ज़िंदगी और अंतरंग भावनाओं, और उन सामाजिक-राजनीतिक नियमों पर बल दिया जिनसे इनका स्वरूप तय होता था ।

स्रोत – 3 : महिलाएँ और मुद्रण

चूँकि सामाजिक सुधारों और उपन्यासों ने पहले ही नारी जीवन और भावनाओं में दिलचस्पी पैदा कर दी थी, इसलिए महिलाओं द्वारा लिखी जा रही आपबीती के प्रति कुतूहल तो था ही ।

स्रोत – 1 : धार्मिक सुधार और सार्वजनिक बहसें

(33.1) मुद्रण ने भारत में उन्नीसवीं सदी के प्रारम्भ में बहसों की प्रकृति को किस प्रकार बदल दिया ? मूल्यांकन कीजिए । **1**

27. How had Indian trade been beneficial for the British during seventeenth century ? Explain. **3**

OR

Why did the elite of Britain prefer hand made goods in the mid-nineteenth century ? Explain. **3**

28. Explain the role of Self Help Groups in the rural economy. **3**

Section – C

29. Explain the factors which are responsible for location of industries. **5**

OR

Explain the ways through which the industrial pollution of fresh water can be reduced. **5**

30. Describe the necessity of political parties in democratic countries. **5**

OR

Describe the efforts to reform political parties in India. **5**

31. "Caste can take various forms in Politics." Explain with examples. **5**

32. "The impact of globalization has not been uniform." Explain with examples. **5**

33. Read the sources given below and answer the questions that follows :

Source – 1 : Religious Reform and Public Debates

There were intense controversies between social and religious reformers and the Hindu orthodoxy over matters like widow immolation, monotheism, brahmanical priesthood and idolatry. In Bengal, as the debate developed, tracts and newspapers proliferated, circulating a variety of argument.

Source – 2 : New Forms of Publication

New literary forms also entered the world of reading lyrics, short stories, essays about social and political matters. In different ways, they reinforced the new emphasis on human lives and intimate feelings, about the political and social rules that shaped such things.

Source – 3 : Women and Print

Since social reforms and novels had already created a great interest in women's lives and emotions, there was also an interest in what women would have to say about their own lives.

Source – 1 : Religious Reform and Public Debates

(33.1) Evaluate how did the print shape the nature of the debate in the early nineteenth century in India. **1**

स्रोत – 2 : प्रकाशन के नए रूप

(33.2) आप कहाँ तक सहमत हैं कि मुद्रण ने नई दुनिया के अनुभव के द्वार खोले और मानव जीवन का विविध विस्तृत विवरण प्रस्तुत किया ? **2**

स्रोत – 3 : महिलाएँ और मुद्रण

(33.3) मुद्रण संस्कृति ने महिलाओं के जीवन और मनोभाव के प्रति किस सीमा तक बहुत रुचि प्रदर्शित की ? स्पष्ट कीजिए । **2**

34. किसी देश के विकास के मापन के लिए 'यू.एन.डी.पी.' द्वारा प्रयुक्त किया गया मापदण्ड किस प्रकार विश्व बैंक से भिन्न है ? स्पष्ट कीजिए । **5**

भाग – घ

(मानचित्र आधारित प्रश्न)

35. (a) दो स्थान A और B भारत के राजनीतिक रेखा–मानचित्र में अंकित किए गए हैं । उन्हें पहचानिए और उनके सही नाम, उनके पास खींची गई रेखाओं पर लिखिए :

(A) वह स्थान जहाँ भारतीय राष्ट्रीय कांग्रेस का अधिवेशन हुआ था ।

(B) वह स्थान जहाँ नील की खेती करने वाले किसानों ने सत्याग्रह आयोजित किया था । **2**

(b) भारत के इसी रेखा–मानचित्र में निम्नलिखित में से किन्हीं **चार** को उपयुक्त चिह्नों से अंकित कीजिए और उनके नाम लिखिए :

(i) हल्दिया – प्रमुख समुद्री पत्तन

(ii) मोहाली – सॉफ्टवेयर प्रौद्योगिकी पार्क

(iii) विजयनगर – लोहा व इस्पात औद्योगिक केन्द्र

(iv) नरोरा – आणविक ऊर्जा संयंत्र

(v) टेहरी – बाँध

(vi) थिरूवनंथपुरम् – अन्तर्राष्ट्रीय हवाई पत्तन **4**

नोट : निम्नलिखित प्रश्न केवल दृष्टिबाधित परीक्षार्थियों के लिए प्रश्न संख्या 35 के स्थान है । कोई छः प्रश्न हल करने हैं । **(1 × 6 = 6)**

(35.1) उस राज्य का नाम लिखिए, जहाँ नील की खेती करने वाले किसानों ने सत्याग्रह आयोजित किया था ।

(35.2) उस राज्य का नाम लिखिए, जहाँ भारतीय राष्ट्रीय कांग्रेस का अधिवेशन सितम्बर 1920 में हुआ था ।

(35.3) उस स्थान का नाम लिखिए जहाँ जलियाँवाला बाग घटना घटित हुई ।

(35.4) उस राज्य का नाम लिखिए, जहाँ थिरूवनंथपुरम् अन्तर्राष्ट्रीय हवाई पत्तन स्थित है ।

(35.5) उस राज्य का नाम लिखिए, जहाँ तारापुर आणविक ऊर्जा संयंत्र स्थित है ।

(35.6) गुजरात में स्थित सॉफ्टवेयर प्रौद्योगिकी पार्क का नाम लिखिए ।

(35.7) उस राज्य का नाम लिखिए, जहाँ मार्मागाओ समुद्री पत्तन स्थित है ।

(35.8) सेलम लोहा व इस्पात संयंत्र किस राज्य में स्थित है ?

Source – 2 : New Forms of Publication

(33.2) To what extent do you agree that print opened up new worlds of experience and gave a vivid sense of diversity of human lives ? **2**

Source – 3 : Women and Print

(33.3) To what extent did the print culture reflect a great interest in women's lives and emotions ? Explain. **2**

34. How is the criterion used by the UNDP different from the World Bank for measuring the development of a country ? Explain. **5**

Section – D
Map Based Questions

35. (a) Two places A and B are marked on the given political outline map of India. Identify them and write their correct names on the lines drawn near them.

(A) The place where Indian National Congress Session was held.

(B) The place where Indigo Planters organized Satyagraha. **2**

(b) On the same outline Map of India, locate and label any four of the following with appropriate symbols :

(i)	Haldia	–	Major sea port
(ii)	Mohali	–	Software technology park
(iii)	Vijayanagar	–	Iron and Steel Industrial Centre
(iv)	Naraura	–	Nuclear Power Plant
(v)	Tehri	–	Dam
(vi)	Thiruvananthapuram	–	International Airport

4

Note : The following questions are for the visually impaired candidates only in lieu of Q. No. 35. Attempt <u>any six</u> questions. (1 × 6 = 6)

(35.1) Name the state where Indigo Planters organized Satyagraha.

(35.2) Name the state where Indian National Congress session was held in September 1920.

(35.3) Name the place where Jallianwalla Bagh incident took place.

(35.4) Name the state where Thiruvananthapuram Airport is located.

(35.5) Name the state where Tarapur nuclear power plant is located.

(35.6) Name the Software Technology Park is located in Gujarat.

(35.7) Name the state where Marmagao sea port is located.

(35.8) In which state the Salem – Iron & Steel Plant is located ?

प्रश्न सं. **35** के लिए मानचित्र

Map for Q. No. **35**

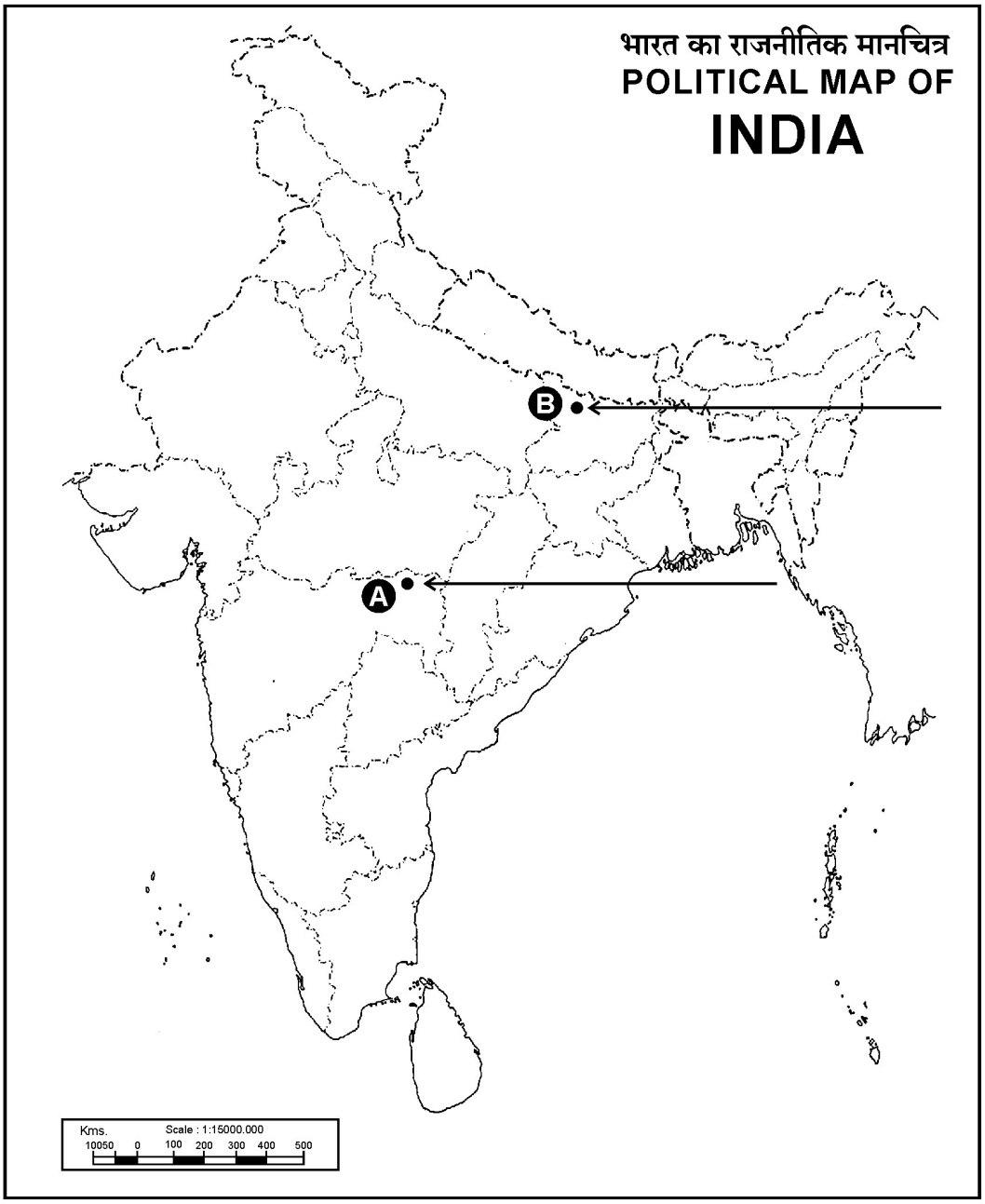

यहाँ से काटें Cut Here

यहाँ से काटें Cut Here

Series : JBB/3

SET – 3

कोड नं.
Code No. 32/3/3

रोल नं.
Roll No.

परीक्षार्थी कोड को उत्तर-पुस्तिका के मुख-पृष्ठ पर अवश्य लिखें ।
Candidates must write the Code on the title page of the answer-book.

	नोट		NOTE
(I)	कृपया जाँच कर लें कि इस प्रश्न-पत्र में मुद्रित पृष्ठ **13 + मानचित्र** हैं ।	(I)	Please check that this question paper contains **13 + Map** printed pages.
(II)	प्रश्न-पत्र में दाहिनें हाथ की ओर दिए गए कोड नम्बर को छात्र उत्तर-पुस्तिका के मुख-पृष्ठ पर लिखें ।	(II)	Code number given on the right hand side of the question paper should be written on the title page of the answer-book by the candidate.
(III)	कृपया जाँच कर लें कि इस प्रश्न-पत्र में **35** प्रश्न हैं ।	(III)	Please check that this question paper contains **35** questions.
(IV)	**कृपया प्रश्न का उत्तर लिखना शुरू करने से पहले, प्रश्न का क्रमांक अवश्य लिखें ।**	(IV)	**Please write down the Serial Number of the question in the answer-book before attempting it.**
(V)	इस प्रश्न-पत्र को पढ़ने के लिए 15 मिनट का समय दिया गया है । प्रश्न-पत्र का वितरण पूर्वाह्न में 10.15 बजे किया जाएगा । 10.15 बजे से 10.30 बजे तक छात्र केवल प्रश्न-पत्र को पढ़ेंगे और इस अवधि के दौरान वे उत्तर-पुस्तिका पर कोई उत्तर नहीं लिखेंगे ।	(V)	15 minute time has been allotted to read this question paper. The question paper will be distributed at 10.15 a.m. From 10.15 a.m. to 10.30 a.m., the students will read the question paper only and will not write any answer on the answer-book during this period.

सामाजिक विज्ञान

SOCIAL SCIENCE

*निर्धारित समय : **3** घण्टे* — *अधिकतम अंक : **80***

*Time allowed : **3** hours* — *Maximum Marks : **80***

सामान्य निर्देश :

निम्नलिखित निर्देशों को बहुत सावधानी से पढ़िए और उनका पालन कीजिए :

(i) *प्रश्न–पत्र* ***चार*** *खण्डों में विभाजित किया गया है – क, ख, ग एवं घ ।*
इस प्रश्नपत्र में प्रश्नों की संख्या 35 है । ***सभी*** *प्रश्न अनिवार्य हैं ।*

(ii) ***खण्ड–क*** *में प्रश्न संख्या 1 से 20 तक अतिलघुउत्तरीय प्रकार के प्रश्न हैं । प्रत्येक प्रश्न 1 अंक का है ।*

(iii) ***खण्ड–ख*** *में प्रश्न संख्या 21 से 28 तक लघुउत्तरीय प्रकार के प्रश्न हैं । प्रत्येक प्रश्न 3 अंक का है । प्रत्येक प्रश्न का उत्तर लगभग 80 शब्दों में लिखिए ।*

(iv) ***खण्ड–ग*** *में प्रश्न संख्या 29 से 34 तक दीर्घ उत्तरीय प्रकार के प्रश्न हैं । प्रत्येक प्रश्न 5 अंक का है । प्रत्येक प्रश्न का उत्तर लगभग 120 शब्दों में लिखिए ।*

(v) ***खण्ड–घ*** *प्रश्न संख्या 35 मानचित्र आधारित प्रश्न है , यह प्रश्न 6 अंक का है । जो कि इतिहास से (35 अ –* ***दो*** *अंक) तथा भूगोल (35 ब –* ***चार*** *अंक) से संबंधित है ।*

(vi) *उत्तर संक्षिप्त तथा बिंदुवार होना चाहिए और साथ ही उपरोक्त शब्द सीमा का यथासंभव पालन किया जाना चाहिए ।*

(vii) *प्रश्नपत्र में समग्र पर कोई विकल्प नहीं है । तथापि कुछ प्रश्नों में आंतरिक विकल्प दिए गए हैं । ऐसे प्रश्नों में* ***केवल एक ही विकल्प का उत्तर*** *लिखिए ।*

(viii) *मानचित्र को अपनी उत्तर पुस्तिका के साथ नत्थी करें ।*

(ix) *इसके अतिरिक्त, आवश्यकतानुसार, प्रत्येक खण्ड और प्रश्न के साथ यथोचित निर्देश दिए गए हैं ।*

खण्ड – क

1. जिस एक्ट के माध्यम से यूनाइटेड किंग्डम ऑफ ग्रेट ब्रिटेन का गठन हुआ, उसका नाम लिखिए । **1**

2. केंद्रीय सरकार की ओर से निम्नलिखित में कौन करेंसी नोट जारी करता है ?
   (a) भारतीय स्टेट बैंक (b) भारतीय रिज़र्व बैंक
   (c) भारतीय वाणिज्यिक बैंक (d) यूनियन बैंक ऑफ इण्डिया **1**

3. निम्नलिखित कथन को सही करके लिखिए :
   सरकार द्वारा अवरोधों अथवा प्रतिबंधों को हटाने की प्रक्रिया वैश्वीकरण के नाम से जानी जाती है । **1**

   अथवा

   अन्तर्राष्ट्रीय मुद्रा कोष (आई.एम.एफ.) वह संगठन है जिसका उद्देश्य अन्तर्राष्ट्रीय व्यापार को उदार बनाना है । **1**

4. 'प्रति व्यक्ति आय' शब्द को परिभाषित कीजिए । **1**

   अथवा

   'साक्षरता दर' शब्द को परिभाषित कीजिए । **1**

General Instructions :

Read the following instructions very carefully and strictly follow them :

(i) *The question paper comprises* ***four*** *Sections,* ***A, B, C*** *and* ***D****. There are* ***35*** *questions in the question paper.* ***All*** *questions are compulsory.*

(ii) ***Section A*** *– question no.* ***1*** *to* ***20*** *are very short answer type questions, carrying* ***1*** *mark each.*

(iii) ***Section B*** *– question no.* ***21*** *to* ***28*** *are short answer type questions, carrying* ***3*** *marks each. Answer of each question should not exceed* ***80*** *words.*

(iv) ***Section C*** *– question no.* ***29*** *to* ***34*** *are long answer type questions, carrying* ***5*** *marks each. Answer of each question should not exceed* ***120*** *words.*

(v) ***Section D*** *– question no.* ***35*** *is map based carrying 6 marks with two parts* ***35 a*** *from History (****2*** *marks) and* ***35 b*** *from Geography (****4*** *marks).*

(vi) Answer should be brief and to the point, also the above word limit be adhered to as far as possible.

(vii) There is no overall choice in the question paper. However, an internal choice has been provided in few questions. Only one of the choices in such questions have to be attempted.

(viii) Attach MAP along with your answer book.

(ix) In addition to this, separate instructions are given with each section and question, wherever necessary.

Section – A

1. Name the 'Act' which resulted in the formation of 'United Kingdom of Great Britain'. **1**

2. Which among the following issues currency notes on behalf of the Central Government ?

   (a) State Bank of India (b) Reserve Bank of India

   (c) Commercial Bank of India (d) Union Bank of India **1**

3. Correct the following statement and rewrite it.

   Removing barriers or restrictions by the government is known as Globalisation. **1**

   OR

   International Monetary Fund (IMF) is an organization whose aim is to liberalise international trade. **1**

4. Define the term Per Capita income. **1**

   OR

   Define the term Literacy rate. **1**

5. नीचे दिए गए प्रश्न दो कथनों – दृढ़ कथन (A) और कारण (R) के रूप में दिए गए हैं । कथनों को पढ़िए और सही विकल्प का चयन कीजिए :

दृढ़ कथन (A) : लोकतंत्र एक वैध शासन है ।

कारण (R) : नियमित, स्वतंत्र और स्वच्छ चुनावों का होना लोकतंत्र की भावना है ।

विकल्प :

(a) (A) और (R) दोनों सही हैं । (R) सही स्पष्टीकरण है (A) का ।

(b) (A) और (R) दोनों गलत हैं ।

(c) (A) सही है, परंतु (R) सही नहीं है ।

(d) (A) सही नहीं है, परन्तु (R) सही है । **1**

6. निम्नलिखित में से गलत विकल्प का चयन कीजिए :

	सूची–I		सूची–II
(a)	कोरियर	(1)	तृतीयक क्षेत्रक
(b)	मछुआरा	(2)	प्राथमिक क्षेत्रक
(c)	बढ़ई	(3)	प्राथमिक क्षेत्रक
(d)	बैंकर	(4)	तृतीयक क्षेत्रक

1

7. जनता की आवश्यकता और माँग के प्रति राजनीतिक दलों को अधिक उत्तरदायी बनाने के लिए कोई एक रास्ता सुझाइए । **1**

अथवा

लोकतंत्र की गुणवत्ता में अधिवृद्धि हेतु राजनीतिक दलों में जनसहभागिता की प्रोन्नति का कोई एक उपाय सुझाइये । **1**

8. भारतीय संघीय व्यवस्था की भाषा नीति के संबंध में निम्नलिखित कथनों पर विचार कीजिए :

(1) हिन्दी को राजभाषा माना गया ।

(2) हिन्दी के अलावा अन्य 21 भाषाओं को अनुसूचित भाषा का दर्जा दिया गया है ।

(3) हिन्दी के साथ–साथ अंग्रेजी राजकीय कामों में उपयोग की जा सकती है ।

निम्नलिखित में से सही विकल्प का चयन कीजिए :

(a) 1 और 3 (b) 1 और 2 (c) केवल 1 (d) 1, 2 और 3 **1**

9. सूचना प्रौद्योगिकी के माध्यम से भारत में सूचना के प्रवाह को निम्न स्तर से लेकर उच्चतर स्तर तक मजबूती प्रदान करने का कोई एक उपाय सुझाइए । **1**

10.

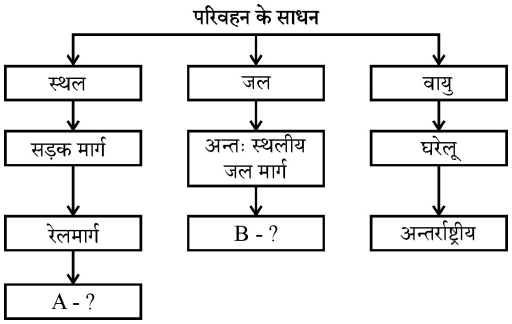

निम्नलिखित तालिका को A और B स्थानों पर उपयुक्त शब्द लिखते हुए पूरा कीजिए :

1

5. In the question given below, there are two statements marked as Assertion (A) and Reason (R). Read the statements and choose the correct option :

Assertion (A) : Democracy is a legitimate government.

Reason (R) : Regular, free and fair elections are the spirit of democracy.

Options :

(a) Both (A) and (R) are true and (R) is the correct explanation of (A).

(b) Both (A) and (R) are incorrect.

(c) (A) is correct, but (R) is incorrect.

(d) (A) is incorrect, but (R) is correct. **1**

6. Choose the incorrect option from the following :

	List I		**List II**
(a)	Courier	(1)	Tertiary Sector
(b)	Fisherman	(2)	Primary Sector
(c)	Carpenter	(3)	Primary Sector
(d)	Banker	(4)	Tertiary Sector

1

7. Suggest any one way to make political parties more responsive to the people's need and demand. **1**

OR

Suggest any one way to promote the public participation in the Political Parties for enhencing the quality of democracy. **1**

8. Consider the following statements regarding language policy of Indian Federation.

(1) Hindi was identified as the official languge.

(2) Besides Hindi, there are 21 other languages recognized as scheduled languages.

(3) English can be used along with Hindi for official purpose.

Choose the right option from the following :

(a) 1 and 3 (b) 1 and 2 (c) only 1 (d) 1, 2 and 3 **1**

9. Suggest any one way to strengthen the flow of information from the grassroot to the higher level in India through information technology. **1**

10.

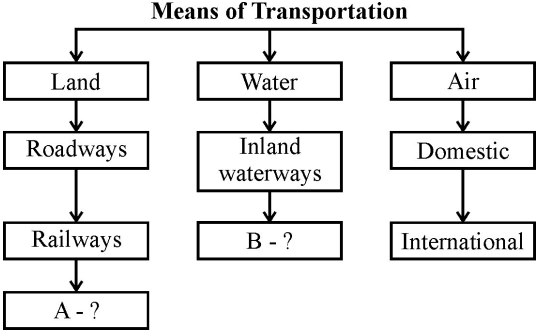

Complete the following table with appropriate terms in places of A and B.

1

11. नीचे दिए गए मृदा के लक्षणों को पढ़िए और संबंधित मृदा का नाम लिखिए :

(i) इस मृदा का रंग लाल से लेकर भूरा तक है ।
(ii) आमतौर पर यह मृदा रेतीली और लवणीय होती है ।
(iii) इस मृदा में ह्यूमस और नमी की मात्रा कम होती है । **1**

12. निम्नलिखित में से किसने 'वन्दे मातरम्' लिखा ?

(a) रवीन्द्रनाथ टैगोर (b) बंकिमचन्द्र चट्टोपाध्याय
(c) अबनीन्द्रनाथ टैगोर (d) द्वारकानाथ टैगोर **1**

13. अठारहवीं सदी यूरोप में जनसामान्य के बीच वैज्ञानिक विचारों के प्रसिद्ध होने का निम्नलिखित में से कौन सा कारण नहीं है ?

(a) ईस्साक न्यूटन के मुद्रित विचार (b) छापेखाने का विकास
(c) जनता की कार्य (विज्ञान) और कारण में रुचि (d) परंपरागत कुलीन वर्गों ने इसका पक्ष लिया । **1**

14. द्वितीय विश्व युद्ध के दोनों विरोधी समूहों के नाम लिखिए । **1**

अथवा

मुम्बई (बम्बई) के उन दो उद्योगपतियों के नाम लिखिए, जिन्होंने उन्नीसवीं सदी में विशाल औद्योगिक साम्राज्य स्थापित किया । **1**

15. उन्नीसवीं सदी यूरोप में उदारवादी राष्ट्रवाद के विचार से निम्नलिखित में से कौन निकटता से जुड़ा था ?

(a) सामाजिक न्याय पर बल ।
(b) राज्य ने सामाजिक-आर्थिक प्रणाली नियोजित की ।
(c) व्यक्ति के लिए आजादी और कानून के समक्ष सबकी बराबरी ।
(d) राज्य के प्रभुत्व ने राष्ट्रवाद को जन्म दिया । **1**

16. "जब फ्रांस छींक लेता है तो शेष यूरोप ठण्ड से जकड़ जाता है ।" यह प्रसिद्ध पंक्ति निम्नलिखित में से किसने कही ?

(a) ज्युसेपे मैजिनी (b) मैटरनिख
(c) ऑटोवॉन बिस्मार्क (d) ज्युसेपे गैरीबॉल्डी **1**

17. कुछ एक घटनाएँ नीचे दी गई हैं । उचित कालक्रमानुसार क्रम का चयन कीजिए :

1. साइमन कमीशन का भारत आना ।
2. भारतीय राष्ट्रीय कांग्रेस के लाहौर अधिवेशन में पूर्ण स्वराज की माँग ।
3. भारत अधिनियम 1919
4. चम्पारन सत्याग्रह

सही विकल्प का चयन कीजिए :

(a) 3 – 2 – 4 – 1 (b) 1 – 2 – 4 – 3
(c) 2 – 3 – 1 – 4 (d) 4 – 3 – 1 – 2 **1**

18. व्यवसाय प्रक्रिया बाह्यस्रोतीकरण (बी.पी.ओ.) भारत में _____ उद्योग का एक उदाहरण है । **1**

अथवा

चूना पत्थर, सिलिका, एल्यूमिना और जिप्सम _____ उद्योग के कच्चे माल हैं । **1**

11. Read the features of a soil given below and name the related soil.

(i)	These soils range from red to brown in colour.
(ii)	Generally sandy in Texture and saline.
(iii)	Soil lacks humus and moisture.

1

12. Who among the following wrote the Vande Mataram ?
(a) Rabindranath Tagore (b) Bankim Chandra Chattopadhyay
(c) Abindranath Tagore (d) Dwarkanath Tagore **1**

13. Which one of the following was NOT the reason for the popularity of scientific ideas among the common people in eighteenth century Europe ?
(a) Printing of ideas of Isaac Newton
(b) Development of printing press
(c) Interest of people in Science and reason
(d) Traditional aristocratic groups supported it **1**

14. Name the two hostile groups of Second World War. **1**

OR

Name the two industrialists of Bombay who built huge industrial empires during nineteenth century. **1**

15. Which among the following best signifies the idea of liberal nationalism of nineteenth century Europe ?
(a) Emphasis on social justice
(b) State planned socio-economic system
(c) Freedom for individual and equality before law
(d) Supremacy of State oriented nationalism. **1**

16. "When France sneezes, the rest of Europe catches cold". Who among the following said this popular line ?
(a) Guiseppe Mazzini (b) Matternich
(c) Otto Von Bismarck (d) Guiseppe Garibaldi **1**

17. Certain events are given below. Choose the appropriate chronological order :
1. Coming of Simon Commission to India
2. Demand of Purna Swaraj in Lahore Session of INC.
3. Government of India Act, 1919
4. Champaran Satyagraha

Choose the correct option :
(a) 3 – 2 – 4 – 1 (b) 1 – 2 – 4 – 3
(c) 2 – 3 – 1 – 4 (d) 4 – 3 – 1 – 2 **1**

18. Business Processes Outsourcing (BPO) is an example of _____ industry in India. **1**

OR

Lime stone, silica, alumina and gypsum are the raw materials of _____ industry. **1**

19. निम्नलिखित जानकारी को पढ़िए और उसके लिए एक पारिभाषिक शब्द लिखिए :

भारतीय संविधान अपने सभी नागरिकों को किसी धर्म का पालन करने और प्रचार करने की आज़ादी देता है । भारतीय संविधान धर्म के आधार पर किए जाने वाले किसी तरह के भेदभाव को अमान्य करता है ।

1

20. मक्का फसल के लिए आवश्यक तापमान लिखिए । 1

अथवा

गेहूँ की कृषि के लिए आवश्यक वार्षिक वर्षा की मात्रा लिखिए । 1

खण्ड – ख

3 × 8

21. सत्रहवीं सदी के दौरान भारतीय व्यापार किस प्रकार अंग्रेजों के लिए लाभदायक रहा ? स्पष्ट कीजिए । 3

अथवा

उन्नीसवीं सदी के मध्य में, ब्रिटेन के अभिजात वर्ग के लोगों ने हाथों से बनी चीजों को प्राथमिकता क्यों दी ? स्पष्ट कीजिए । 3

22. भारत में तृतीयक क्षेत्रक अधिक महत्त्वपूर्ण क्यों हो रहा है ? स्पष्ट कीजिए । 3

अथवा

कर्मचारियों द्वारा संगठित क्षेत्रक को प्राथमिकता क्यों दी जाती है ? स्पष्ट कीजिए । 3

23. पेट्रोल के उपयोग को कम करने के कोई तीन उपाय सुझाइए और उन्हें स्पष्ट कीजिए । 3

24. भारत की आर्थिक और राजनीतिक स्थिति पर प्रथम विश्व युद्ध के निहितार्थों का वर्णन कीजिए । 3

अथवा

'सविनय अवज्ञा आंदोलन' में गरीब किसानों की भूमिका का वर्णन कीजिए । 3

25. भारत में संघीय व्यवस्था की किन्हीं तीन विशेषताओं का वर्णन कीजिए । 3

26. "आधुनिक समय में संचार के क्षेत्र में बदलाव की गति तीव्र रही है ।" इस कथन की पुष्टि उदाहरणों सहित कीजिए । 3

अथवा

"रेल परिवहन की अपेक्षा सड़क परिवहन की महत्ता अधिक है ।" इस कथन की उदाहरणों सहित पुष्टि कीजिए । 3

27. नीचे दिए गए स्रोत को पढ़िए और उसके नीचे दिए गए प्रश्नों के उत्तर लिखिए :

आज दुनिया के सौ देश किसी न किसी तरह की लोकतांत्रिक व्यवस्था चलाने का दावा करते हैं । इनका औपचारिक संविधान है, इनके यहाँ चुनाव होते हैं और राजनीतिक दल भी हैं । साथ ही, वे अपने नागरिकों को कुछ बुनियादी अधिकारों की गारंटी देते हैं । लोकतंत्र के ये तत्त्व तो अधिकांश देशों में समान हैं पर सामाजिक स्थिति, अपनी आर्थिक उपलब्धि और अपनी संस्कृतियों के मामले में ये देश एक-दूसरे से काफ़ी अलग-अलग हैं । स्पष्ट है कि इन सबका लोकतांत्रिक शासन व्यवस्था के नतीजों पर भी असर पड़ता है और एक जगह जो उपलब्धि हो वह दूसरी जगह भी उसी तरह दिखे यह ज़रूरी नहीं है ।

(27.1) विभिन्न देशों के बीच लोकतंत्र के प्रति आकर्षण को स्पष्ट कीजिए । 1

(27.2) अपेक्षित और वास्तविक परिणाम के आधार पर लोकतंत्र के विचार को स्पष्ट कीजिए । 2

19. Read the following information and write a single term for it.

The Constitution of India provides freedom to profess and practice any religion to all its citizens. The Constitution of India prohibits discrimination on religious grounds.

1

20. Write the temperature requirement of Maize crop. **1**

OR

Write the amount of annual rainfall required for the cultivation of Wheat. **1**

Section – B

3 × 8

21. How had Indian trade been beneficial for the British during seventeenth century ? Explain. **3**

OR

Why did the elite of Britain prefer hand made goods in the mid-nineteenth century ? Explain. **3**

22. Why is the tertiary sector becoming more important in India ? Explain. **3**

OR

Why is organized sector preferrd by the employees ? Explain. **3**

23. Suggest and explain any three ways to reduce the use of petrol. **3**

24. Describe the implications of First World War on the economic and political situation of India. **3**

OR

Describe the role of poor peasantry in the 'Civil Disobedience Movement.' **3**

25. Describe any three features of federalism in India. **3**

26. "The pace of change in the communication sector has been rapid in modern times." Support the statement with examples. **3**

OR

"Roadways have an edge over Railways." Support the statement with examples. **3**

27. Read the sources given below and answer the questions that follow :

Over a hundred countries of the world today claim and practice some kind of democratic politics: they have formal constitutions, they hold elections, they have parties and they guarantee rights of citizens. While these features are common to most of them, these democracies are very much different from each other in terms of their social situations, their economic achievements and their cultures. Clearly, what may be achieved or not achieved under each of these democracies will be very different.

(27.1) Explain the fascination for democracy amongst various countries. **1**

(27.2) Explain democracy on the basis of expected and actual outcome. **2**

28. आर्थिक विकास के लिए ऋण की भूमिका को स्पष्ट कीजिए । **3**

खण्ड – ग

29. लोकतांत्रिक देशों में राजनीतिक दलों की आवश्यकता का वर्णन कीजिए । **5**

अथवा

भारत में राजनीतिक दलों को सुधारने के लिए प्रयासों का वर्णन कीजिए । **5**

30. नीचे दिए गए स्रोत को पढ़िए और उसके नीचे दिए प्रश्नों के उत्तर लिखिए :

स्रोत – 1 : धार्मिक सुधार और सार्वजनिक बहसें

यह वह समय था जब समाज और धर्म–सुधारकों तथा हिंदू रूढ़िवादियों के बीच विधवा–दाह, एकेश्वरवाद, ब्राह्मण पुजारीवर्ग और मूर्ति–पूजा जैसे मुद्दों को लेकर तेज़ बहस ठनी हुई थी । बंगाल में जैसे–जैसे बहस चली, लगातार बढ़ती तादाद में पुस्तिकाओं और अख़बारों के ज़रिए तरह–तरह के तर्क समाज के बीच आने लगे ।

स्रोत – 2 : प्रकाशन के नए रूप

नई साहित्यिक विधाएँ, जैसे–गीत, कहानियाँ, सामाजिक–राजनीतिक मसलों पर लेख, ये सब पाठकों की दुनिया का हिस्सा बन गए । अपने अलग–अलग तेवरों में इन्होंने इनसानी ज़िंदगी और अंतरंग भावनाओं, और उन सामाजिक–राजनीतिक नियमों पर बल दिया जिनसे इनका स्वरूप तय होता था ।

स्रोत – 3 : महिलाएँ और मुद्रण

चूँकि सामाजिक सुधारों और उपन्यासों ने पहले ही नारी जीवन और भावनाओं में दिलचस्पी पैदा कर दी थी, इसलिए महिलाओं द्वारा लिखी जा रही आपबीती के प्रति कुतूहल तो था ही ।

स्रोत – 1 : धार्मिक सुधार और सार्वजनिक बहसें

(30.1) मुद्रण ने भारत में उन्नीसवीं सदी के प्रारम्भ में बहसों की प्रकृति को किस प्रकार बदल दिया ? मूल्यांकन कीजिए । **1**

स्रोत – 2 : प्रकाशन के नए रूप

(30.2) आप कहाँ तक सहमत हैं कि मुद्रण ने नई दुनिया के अनुभव के द्वार खोले और मानव जीवन का विविध विस्तृत विवरण प्रस्तुत किया ? **2**

स्रोत – 3 : महिलाएँ और मुद्रण

(30.3) मुद्रण संस्कृति ने महिलाओं के जीवन और मनोभाव के प्रति किस सीमा तक बहुत रुचि प्रदर्शित की ? स्पष्ट कीजिए । **2**

31. "भारत में स्वतंत्रता के बाद से महिलाओं की स्थिति में कुछ सुधार हुआ है, पर वे अभी भी पुरुषों से पीछे हैं ।" उदाहरणों सहित इस कथन की पुष्टि कीजिए । **5**

32. "वैश्वीकरण का प्रभाव समान रूप में नहीं पड़ा है ।" उदाहरणों सहित स्पष्ट कीजिए । **5**

33. उद्योगों की स्थिति को प्रभावित करने वाले उत्तरदायी कारकों की व्याख्या कीजिए । **5**

अथवा

उन तरीकों को स्पष्ट कीजिए, जिनके द्वारा स्वच्छ जल के औद्योगिक प्रदूषण को घटाया जा सके । **5**

28. Explain the role of credit for economic development. **3**

Section – C

29. Describe the necessity of political parties in democratic countries. **5**

OR

Describe the efforts to reform political parties in India. **5**

30. Read the sources given below and answer the questions that follows :

Source – 1 : Religious Reform and Public Debates

There were intense controversies between social and religious reformers and the Hindu orthodoxy over matters like widow immolation, monotheism, brahmanical priesthood and idolatry. In Bengal, as the debate developed, tracts and newspapers proliferated, circulating a variety of argument.

Source – 2 : New Forms of Publication

New literary forms also entered the world of reading lyrics, short stories, essays about social and political matters. In different ways, they reinforced the new emphasis on human lives and intimate feelings, about the political and social rules that shaped such things.

Source – 3 : Women and Print

Since social reforms and novels had already created a great interest in women's lives and emotions, there was also an interest in what women would have to say about their own lives.

Source – 1 : Religious Reform and Public Debates

(30.1) Evaluate how did the print shape the nature of the debate in the early nineteenth century in India. **1**

Source – 2 : New Forms of Publication

(30.2) To what extent do you agree that print opened up new worlds of experience and gave a vivid sense of diversity of human lives ? **2**

Source – 3 : Women and Print

(30.3) To what extent did the print culture reflect a great interest in women's lives and emotions ? Explain. **2**

31. "In India, women still lag behind men despite some improvement since Independence." Support the statement with examples. **5**

32. "The impact of globalization has not been uniform." Explain with examples. **5**

33. Explain the factors which are responsible for location of industries. **5**

OR

Explain the ways through which the industrial pollution of fresh water can be reduced. **5**

34. मानव विकास क्या है ? इसके सूचकों की व्याख्या कीजिए । **2 + 3 = 5**

खण्ड – घ

मानचित्र आधारित प्रश्न

35. (a) दो स्थान A और B भारत के राजनीतिक रेखा–मानचित्र में अंकित किए गए हैं । उन्हें पहचानिए और उनके सही नाम, उनके पास खींची गई रेखाओं पर लिखिए :

(A) वह स्थान जहाँ भारतीय राष्ट्रीय कांग्रेस का अधिवेशन हुआ था ।

(B) वह स्थान जहाँ नील की खेती करने वाले किसानों ने सत्याग्रह आयोजित किया था । **2**

(b) भारत के इसी रेखा–मानचित्र में निम्नलिखित में से किन्हीं **चार** को उपयुक्त चिह्नों से अंकित कीजिए और उनके नाम लिखिए :

(i) हल्दिया – प्रमुख समुद्री पत्तन

(ii) मोहाली – सॉफ्टवेयर प्रौद्योगिकी पार्क

(iii) विजयनगर – लोहा व इस्पात औद्योगिक केन्द्र

(iv) नरोरा – आणविक ऊर्जा संयंत्र

(v) टेहरी – बाँध

(vi) थिरूवनंथपुरम् – अन्तर्राष्ट्रीय हवाई पत्तन **4**

नोट : निम्नलिखित प्रश्न केवल दृष्टिबाधित परीक्षार्थियों के लिए प्रश्न संख्या 35 के स्थान है । कोई छः प्रश्न हल करने हैं । **(1 × 6 = 6)**

(35.1) उस राज्य का नाम लिखिए, जहाँ नील की खेती करने वाले किसानों ने सत्याग्रह आयोजित किया था ।

(35.2) उस राज्य का नाम लिखिए, जहाँ भारतीय राष्ट्रीय कांग्रेस का अधिवेशन सितम्बर 1920 में हुआ था ।

(35.3) उस स्थान का नाम लिखिए जहाँ जलियाँवाला बाग घटना घटित हुई ।

(35.4) उस राज्य का नाम लिखिए, जहाँ थिरूवनंथपुरम् अन्तर्राष्ट्रीय हवाई पत्तन स्थित है ।

(35.5) उस राज्य का नाम लिखिए, जहाँ तारापुर आणविक ऊर्जा संयंत्र स्थित है ।

(35.6) गुजरात में स्थित सॉफ्टवेयर प्रौद्योगिकी पार्क का नाम लिखिए ।

(35.7) उस राज्य का नाम लिखिए, जहाँ मार्मागाओ समुद्री पत्तन स्थित है ।

(35.8) सेलम लोहा व इस्पात संयंत्र किस राज्य में स्थित है ?

34. What is Human Development ? Explain its indicators. **2 + 3 = 5**

Section – D

Map Based Question

35. (a) Two places A and B are marked on the given political outline map of India. Identify them and write their correct names on the lines drawn near them.

(A) The place where Indian National Congress Session was held.

(B) The place where Indigo Planters organized Satyagraha. **2**

(b) On the same outline Map of India, locate and label any four of the following with appropriate symbols :

(i)	Haldia	–	Major sea port
(ii)	Mohali	–	Software technology park
(iii)	Vijayanagar	–	Iron and Steel Industrial Centre
(iv)	Naraura	–	Nuclear Power Plant
(v)	Tehri	–	Dam
(vi)	Thiruvananthapuram	–	International Airport

4

Note : The following questions are for the visually impaired candidates only in lieu of Q. No. 35. Attempt <u>any six</u> questions. (1 × 6 = 6)

(35.1) Name the state where Indigo Planters organized Satyagraha.

(35.2) Name the state where Indian National Congress session was held in September 1920.

(35.3) Name the place where Jallianwalla Bagh incident took place.

(35.4) Name the state where Thiruvananthapuram Airport is located.

(35.5) Name the state where Tarapur nuclear power plant is located.

(35.6) Name the Software Technology Park is located in Gujarat.

(35.7) Name the state where Marmagao sea port is located.

(35.8) In which state the Salem – Iron & Steel Plant is located ?

प्रश्न सं. **35** के लिए मानचित्र

Map for Q. No. **35**

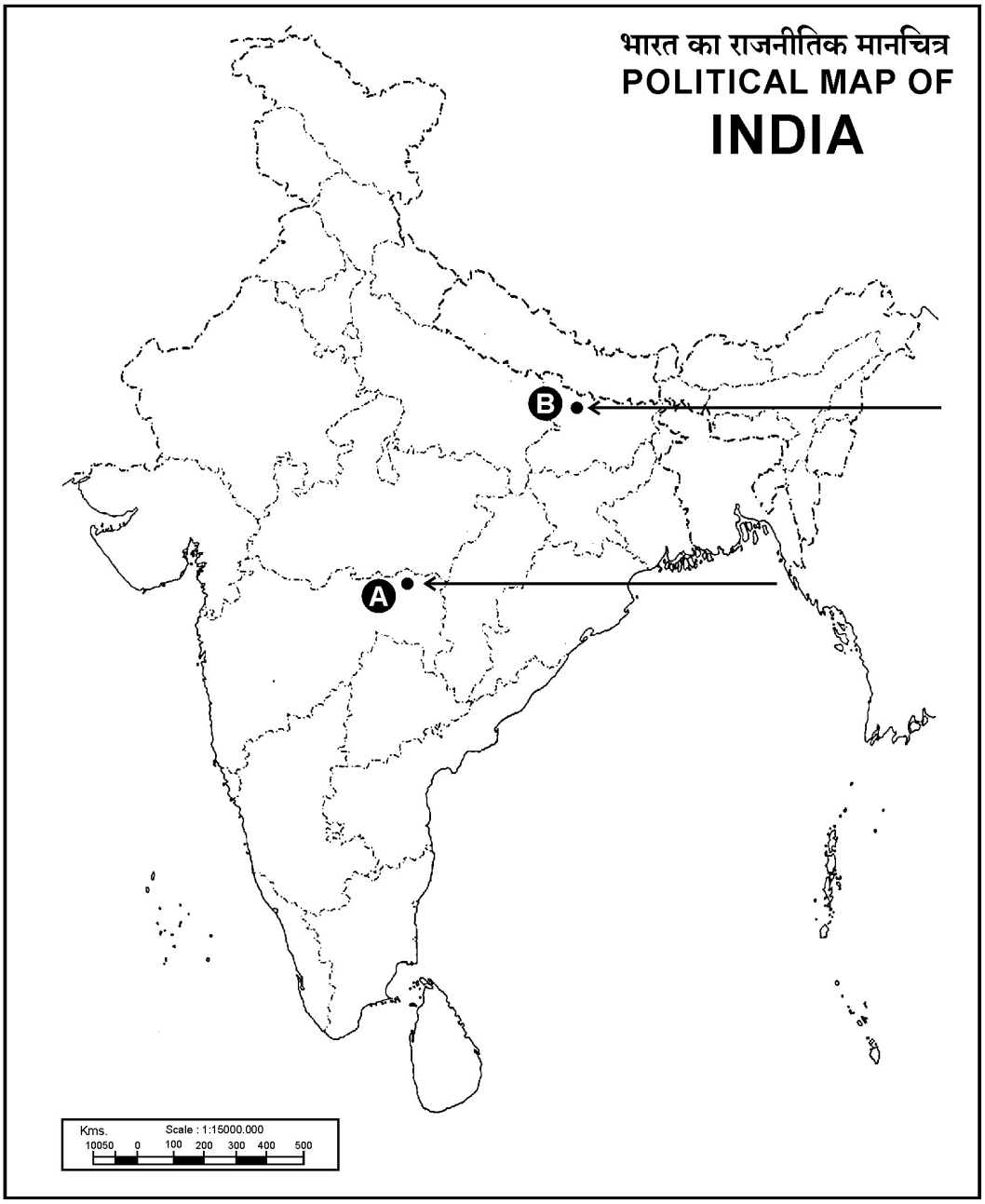

यहाँ से काटें Cut Here

यहाँ से काटें Cut Here

Series JBB/4 **SET-1**

कोड नं.
Code No. **32/4/1**

रोल नं.
Roll No.

परीक्षार्थी कोड को उत्तर-पुस्तिका के मुख-पृष्ठ पर अवश्य लिखें ।

Candidates must write the Code on the title page of the answer-book.

	नोट		NOTE
(I)	कृपया जाँच कर लें कि इस प्रश्न-पत्र में मुद्रित पृष्ठ **17 + 1** मानचित्र हैं ।	(I)	Please check that this question paper contains **17** printed pages **+ 1** Map.
(II)	प्रश्न-पत्र में दाहिने हाथ की ओर दिए गए कोड नम्बर को छात्र उत्तर-पुस्तिका के मुख-पृष्ठ पर लिखें ।	(II)	Code number given on the right hand side of the question paper should be written on the title page of the answer-book by the candidate.
(III)	कृपया जाँच कर लें कि इस प्रश्न-पत्र में **35** प्रश्न हैं ।	(III)	Please check that this question paper contains **35** questions.
(IV)	कृपया प्रश्न का उत्तर लिखना शुरू करने से पहले, उत्तर-पुस्तिका में प्रश्न का क्रमांक अवश्य लिखें ।	(IV)	Please write down the Serial Number of the question in the answer-book before attempting it.
(V)	इस प्रश्न-पत्र को पढ़ने के लिए 15 मिनट का समय दिया गया है । प्रश्न-पत्र का वितरण पूर्वाह्न में 10.15 बजे किया जाएगा । 10.15 बजे से 10.30 बजे तक छात्र केवल प्रश्न-पत्र को पढ़ेंगे और इस अवधि के दौरान वे उत्तर-पुस्तिका पर कोई उत्तर नहीं लिखेंगे ।	(V)	15 minute time has been allotted to read this question paper. The question paper will be distributed at 10.15 a.m. From 10.15 a.m. to 10.30 a.m., the students will read the question paper only and will not write any answer on the answer-book during this period.

सामाजिक विज्ञान

SOCIAL SCIENCE

निर्धारित समय : 3 घण्टे *अधिकतम अंक : 80*

Time allowed : 3 hours *Maximum Marks : 80*

सामान्य निर्देश :

निम्नलिखित निर्देशों को बहुत सावधानी से पढ़िए और उनका सख़्ती से पालन कीजिए :

(i) *प्रश्न-पत्र* ***चार*** *खण्डों में विभाजित किया गया है –* ***क, ख, ग*** *एवं* ***घ*** *। इस प्रश्न-पत्र में प्रश्नों की संख्या* ***35*** *है ।* ***सभी*** *प्रश्न अनिवार्य हैं ।*

(ii) ***खण्ड क*** *में प्रश्न संख्या* ***1*** *से* ***20*** *तक अति लघु-उत्तरीय प्रकार के प्रश्न हैं, प्रत्येक प्रश्न* ***1*** *अंक का है ।*

(iii) ***खण्ड ख*** *में प्रश्न संख्या* ***21*** *से* ***28*** *तक लघु-उत्तरीय प्रकार के प्रश्न हैं, प्रत्येक प्रश्न* ***3*** *अंक का है । प्रत्येक प्रश्न का उत्तर* ***80*** *शब्दों में लिखिए ।*

(iv) ***खण्ड ग*** *में प्रश्न संख्या* ***29*** *से* ***34*** *तक दीर्घ-उत्तरीय प्रकार के प्रश्न हैं, प्रत्येक प्रश्न* ***5*** *अंक का है । प्रत्येक प्रश्न का उत्तर* ***120*** *शब्दों में लिखिए ।*

(v) ***खण्ड घ*** *में प्रश्न संख्या* ***35*** *मानचित्र आधारित है । यह प्रश्न* ***6*** *अंक का है, जो कि इतिहास से* ***(35(a) – 2*** *अंक) तथा भूगोल* ***(35(b) – 4*** *अंक) से संबंधित है ।*

(vi) *उत्तर संक्षिप्त तथा बिन्दुवार होने चाहिए और साथ ही उपर्युक्त शब्द सीमा का यथासंभव पालन कीजिए ।*

(vii) *प्रश्न-पत्र में समग्र पर कोई विकल्प नहीं है । तथापि, कुछ प्रश्नों में आंतरिक विकल्प दिए गए हैं । ऐसे प्रश्नों में से* ***केवल एक ही विकल्प का उत्तर*** *लिखिए ।*

(viii) ***मानचित्र*** *को अपनी उत्तर-पुस्तिका के साथ नत्थी कीजिए ।*

(ix) *इसके अतिरिक्त, आवश्यकतानुसार, प्रत्येक खण्ड और प्रश्न के साथ यथोचित निर्देश दिए गए हैं ।*

खण्ड क

1. निम्नलिखित में से किसे 1871 में जर्मनी का प्रथम सम्राट घोषित किया गया ? *1*

(A) विलियम प्रथम

(B) विलियम द्वितीय

(C) फ्रेडरीख विल्हेम प्रथम

(D) फ्रेडरीख विल्हेम चतुर्थ

2. भारत के कुछ मुस्लिम राजनीतिक संगठनों ने सविनय अवज्ञा आंदोलन के प्रति कोई उत्साह क्यों नहीं दिखाया ? प्रमुख कारण लिखिए । *1*

3. मुद्रण युग से पूर्व भारत में पाण्डुलिपियाँ व्यापक उपयोग में क्यों नहीं थीं ? *1*

General Instructions :

Read the following instructions very carefully and strictly follow them :

(i) *Question paper comprises* ***four*** *Sections –* ***A, B, C*** *and* ***D****. There are* ***35*** *questions in the question paper.* ***All*** *questions are compulsory.*

(ii) ***Section A*** *– Question no.* ***1*** *to* ***20*** *are very short answer type questions, carrying* ***1*** *mark each.*

(iii) ***Section B*** *– Question no.* ***21*** *to* ***28*** *are short answer type questions, carrying* ***3*** *marks each. Answer to each question should not exceed* ***80*** *words.*

(iv) ***Section C*** *– Question no.* ***29*** *to* ***34*** *are long answer type questions, carrying* ***5*** *marks each. Answer to each question should not exceed* ***120*** *words.*

(v) ***Section D*** *– Question no.* ***35*** *is map based, carrying* ***6*** *marks with two parts,* ***35(a)*** *from History (****2*** *marks) and* ***35(b)*** *from Geography (****4*** *marks).*

(vi) *Answers should be brief and to the point; also the above word limit be adhered to as far as possible.*

(vii) *There is no overall choice in the question paper. However, an internal choice has been provided in few questions.* ***Only one of the choices*** *in such questions have to be attempted.*

(viii) *Attach* ***map*** *along with your answer-book.*

(ix) *In addition to this, separate instructions are given with each section and question, wherever necessary.*

SECTION A

1. Who among the following was proclaimed as the first German Emperor in 1871 ? *1*

(A) William I

(B) William II

(C) Friedrich Wilhelm I

(D) Friedrich Wilhelm IV

2. Why were some of the Muslim political organisations in India lukewarm in their response to the Civil Disobedience Movement ? Give the main reason. *1*

3. Why were manuscripts not widely used in India before the age of print ? *1*

4. *'हिन्द स्वराज'* के लेखक कौन थे ? *1*

अथवा

'आनन्दमठ' उपन्यास के लेखक कौन थे ? *1*

5. रिक्त स्थान की पूर्ति कीजिए : *1*

यंग इटली _____ के द्वारा बनाई गई ।

6. 'वेलम' है *1*

(A) ताड़पत्र पर छपाई

(B) काग़ज़ पर छपाई

(C) चर्म-पत्र या जानवरों के चमड़े से बनी लेखन की सतह

(D) कपड़े पर छपाई

7. निम्नलिखित में से किसने कहा है कि "मुद्रण ईश्वर की दी हुई महानतम देन है, सबसे बड़ा तोहफ़ा" ? *1*

(A) लूइस चौदह

(B) अब्राहम लिंकन

(C) मार्टिन लूथर

(D) महात्मा गाँधी

8. उपयुक्त सूचना से निम्नलिखित तालिका के रिक्त स्थानों को पूरा कीजिए : $\frac{1}{2}+\frac{1}{2}=1$

समाप्यता के आधार पर संसाधन

संसाधन	**उदाहरण / प्रकार**
(A)	सौर तथा पवन ऊर्जा
(B)	खनिज और जीवाश्म ईंधन

4. Who was the author of *'Hind Swaraj'* ? *1*

OR

Who was the author of the novel *'Anandmath'* ? *1*

5. Fill in the blank : *1*

Young Italy was formed by _____ .

6. 'Vellum' is *1*

(A) Printing on palm leaves

(B) Printing on paper

(C) A parchment made from the skin of animals

(D) Printing on cloth

7. Who among the following said that "Printing is the ultimate gift of God and the greatest one" ? *1*

(A) Louis XIV

(B) Abraham Lincoln

(C) Martin Luther

(D) Mahatma Gandhi

8. Fill in the blanks of the following table with suitable information : $\frac{1}{2}+\frac{1}{2}=1$

Resource on the basis of exhaustibility

Resource	**Examples/Type**
(A)	Solar and Wind energy
(B)	Mineral and Fossil fuels

9. उस समुद्री-पत्तन का नाम लिखिए जिसका विकास मुम्बई पत्तन के बढ़ते भार से छुटकारा पाने के लिए किया गया । *1*

अथवा

उस समुद्री-पत्तन का नाम लिखिए जिसका विकास कोलकाता पत्तन के बढ़ते भार से छुटकारा पाने के लिए किया गया । *1*

10. नरोरा आण्विक ऊर्जा संयंत्र निम्नलिखित में से किस राज्य में स्थित है ? *1*

(A) कर्नाटक
(B) केरल
(C) तमिल नाडु
(D) उत्तर प्रदेश

11. निम्नलिखित में से सही सुमेलित जोड़े का चयन कीजिए : *1*

(A)	कलोल तेल-क्षेत्र	—	गुजरात
(B)	बॉक्साइट की खानें	—	महाराष्ट्र
(C)	चन्द्रपुर तापीय ऊर्जा संयंत्र	—	ओडिशा
(D)	मयूरभंज लोह अयस्क की खानें	—	झारखंड

12. रिक्त स्थानों की पूर्ति कीजिए : $\frac{1}{2}+\frac{1}{2}=1$

'गोबर गैस प्लांट' किसानों को दो प्रकार से लाभान्वित करते हैं :

एक _____ के रूप में और दूसरा _____ के रूप में ।

13. श्रीलंका में निम्नलिखित में से कौन-सा बहुसंख्यक वर्ग है ? *1*

(A) तमिल
(B) ईसाई
(C) सिंहली
(D) मुस्लिम

14. सत्ता की साझेदारी क्यों आवश्यक है ? एक कारण स्पष्ट कीजिए । *1*

अथवा

एक लोकतांत्रिक देश के प्रशासन में विविध सामाजिक समूहों को हिस्सेदारी देने की आवश्यकता क्यों है ? कोई एक कारण लिखिए । *1*

15. बेल्जियम की 'सामुदायिक सरकार' में निम्नलिखित में से किसके मध्य सत्ता में साझेदारी है ? *1*

(A) विभिन्न सामाजिक समूहों के मध्य
(B) शासन के विभिन्न अंगों के मध्य
(C) केन्द्र और राज्य सरकार के मध्य
(D) राज्य सरकार और सामुदायिक सरकार के मध्य

9. Name the sea-port that was developed to relieve growing pressure on the Mumbai port. *1*

OR

Name the sea-port that was developed to relieve growing pressure on the Kolkata port. *1*

10. In which of the following States is Narora Nuclear Power Plant located ? *1*

(A) Karnataka
(B) Kerala
(C) Tamil Nadu
(D) Uttar Pradesh

11. Choose the correctly matched pair from the following : *1*

(A)	Kalol Oil-fields	—	Gujarat
(B)	Bauxite Mines	—	Maharashtra
(C)	Chandrapur Thermal Power Plant	—	Odisha
(D)	Mayurbhanj Iron Ore Mines	—	Jharkhand

12. Fill in the blanks : $\frac{1}{2}+\frac{1}{2}=1$

'Gobar gas plants' provide twin benefits to the farmers in the form of _____ and _____.

13. Which of the following is the majority group in Sri Lanka ? *1*

(A) Tamils
(B) Christians
(C) Sinhalese
(D) Muslims

14. Why is power sharing desirable ? Explain one reason. *1*

OR

Why is there a need to give space to diverse social groups in the administration of a democratic country ? Give any one reason. *1*

15. Under which of the following is power shared in the 'Community Government' of Belgium ? *1*

(A) Different social groups
(B) Different organs of government
(C) Central and State government
(D) State government and Community government

16. "भारतीय समाज में जाति प्रथा अभी भी प्रचलित है ।" इसे समाप्त करने के लिए कोई एक उपाय सुझाइए । *1*

अथवा

"भारत में कभी-कभी चुनाव जातियों पर ही निर्भर करते हैं ।" इस स्थिति से छुटकारा कैसे पाया जा सकता है ? *1*

17. निम्नलिखित में से सही सुमेलित विकल्प का चयन कीजिए : *1*

	स्तम्भ I (व्यक्ति की श्रेणी)		*स्तम्भ II (विकास के लक्ष्य)*
(A)	किसान जो खेती के लिए केवल वर्षा पर निर्भर हैं	—	काम करने के अधिक दिन तथा बेहतर मज़दूरी
(B)	भूमिहीन ग्रामीण मज़दूर	—	किसानों को उनकी उपज के लिए ज़्यादा समर्थन मूल्य
(C)	पंजाब के समृद्ध किसान	—	नियंत्रित वेतन
(D)	नर्मदा घाटी का एक आदिवासी	—	जीविका उपार्जन की पूर्ति

18. तालिका का अध्ययन कीजिए तथा नीचे दिए गए प्रश्न का उत्तर दीजिए :

हरियाणा, केरल और बिहार के कुछ तुलनात्मक आँकड़े

राज्य	शिशु मृत्यु दर प्रति 1,000 व्यक्ति (2016)	साक्षरता दर % (2011)	निवल उपस्थिति अनुपात (प्रति 100 व्यक्ति) उच्चतर स्तर (आयु 14 तथा 15 वर्ष) 2013 – 14
हरियाणा	33	82	61
केरल	10	94	83
बिहार	38	62	43

प्रश्न :

किस राज्य का उच्चतर स्तर पर निवल उपस्थिति का अनुपात सबसे कम है ? *1*

19. भारतीय औद्योगिक कर्मचारियों की आय बढ़ाने के लिए कोई एक तरीका सुझाइए । *1*

20. भारत में तृतीयक क्षेत्रक इतना महत्त्वपूर्ण क्यों हो रहा है ? प्रमुख कारण स्पष्ट कीजिए । *1*

अथवा

रोज़गार के संदर्भ में संगठित क्षेत्रक की प्रमुख सुविधा को स्पष्ट कीजिए । *1*

16. "Caste system is still prevalant in the Indian society." Suggest any one measure to abolish it. *1*

OR

"Sometimes elections are all about caste in India." How can this situation be avoided ? *1*

17. Choose the correctly matched option from the following : *1*

	Column I (Category of Person)		*Column II (Development Goal)*
(A)	Farmers who depend only on rain for growing crops	—	More days of work and better wages
(B)	Landless rural labourers	—	Higher support prices for their crops
(C)	Prosperous farmers from Punjab	—	Regular wages
(D)	An Adivasi from Narmada Valley	—	To fulfil livelihood

18. Study the table and answer the question given below :

Some Comparative Data on Haryana, Kerala and Bihar

State	Infant Mortality Rate per 1,000 live births (2016)	Literacy Rate % (2011)	Net Attendance Ratio (per 100 persons) Secondary stage (age 14 and 15 years) 2013 – 14
Haryana	33	82	61
Kerala	10	94	83
Bihar	38	62	43

Question :

Which State has the lowest net attendance ratio at Secondary stage ? *1*

19. Suggest any one way to increase the income of Indian industrial workers. *1*

20. Why is the tertiary sector becoming so important in India ? Explain the main reason. *1*

OR

Explain the main advantage of organised sector in respect of employment. *1*

खण्ड ख

21. निम्नलिखित उद्धरण को पढ़िए और उसके नीचे दिए गए प्रश्नों का उत्तर दीजिए : *1+1+1=3*

स्रोत – बाग़ानों में स्वराज

महात्मा गाँधी के विचारों और स्वराज की अवधारणा के बारे में मज़दूरों की अपनी समझ थी । असम के बाग़ानी मज़दूरों के लिए आज़ादी का मतलब यह था कि वे उन चारदीवारियों से जब चाहे आ-जा सकते हैं जिनमें उनको बंद करके रखा गया था । उनके लिए आज़ादी का मतलब था कि वे अपने गाँवों से संपर्क रख पाएँगे । 1859 के इनलैंड इमिग्रेशन ऐक्ट के तहत बाग़ानों में काम करने वाले मज़दूरों को बिना इजाज़त बाग़ान से बाहर जाने की छूट नहीं होती थी, और यह इजाज़त उन्हें विरले ही कभी मिलती थी । जब उन्होंने असहयोग आंदोलन के बारे में सुना तो हज़ारों मज़दूर अपने अधिकारियों की अवहेलना करने लगे । उन्होंने बाग़ान छोड़ दिए और अपने घर को चल दिए । उनको लगता था कि अब गाँधी राज आ रहा है इसलिए अब तो हरेक को गाँव में ज़मीन मिल जाएगी । लेकिन वे अपनी मंज़िल पर नहीं पहुँच पाए । रेलवे और स्टीमरों की हड़ताल के कारण वे रास्ते में ही फँसे रह गए । उन्हें पुलिस ने पकड़ लिया और उनकी बुरी तरह पिटाई हुई ।

(21.1) असम के बाग़ानी मज़दूरों के लिए 'स्वराज' की अवधारणा को स्पष्ट कीजिए ।

(21.2) बाग़ानी मज़दूरों की आज़ादी में बाधक के रूप में 1859 के इनलैंड इमिग्रेशन ऐक्ट को स्पष्ट कीजिए ।

(21.3) मज़दूरों के असहयोग आंदोलन में हिस्सा लेने के प्रमुख परिणाम को स्पष्ट कीजिए ।

22. उन्नीसवीं शताब्दी के दौरान अंतर्राष्ट्रीय अर्थशास्त्रियों द्वारा बताए गए तीन प्रकार के प्रवाहों को स्पष्ट कीजिए । *1×3=3*

अथवा

अठारहवीं शताब्दी के अंत में भारत के कपड़ा निर्यात में गिरावट क्यों नहीं आई ? स्पष्ट कीजिए । *3*

23. समाज में संसाधनों के न्यायसंगत बँटवारे की महत्ता का वर्णन कीजिए । *3*

अथवा

मानव जीवन के लिए संसाधनों की आवश्यकता का वर्णन कीजिए । *3*

24. "भारत में रेल परिवहन समस्याओं से मुक्त नहीं है ।" उदाहरणों सहित इस कथन की पुष्टि कीजिए । *3*

SECTION B

21. Read the extract given below and answer the questions that follows : *1+1+1=3*

Source – Swaraj in the Plantations

Workers too had their own understanding of Mahatma Gandhi and the notion of Swaraj. For plantation workers in Assam, freedom meant the right to move freely in and out of the confined space in which they were enclosed, and it meant retaining a link with the village from which they had come. Under the Inland Emigration Act of 1859, plantation workers were not permitted to leave the tea gardens without permission, and in fact they were rarely given such permission. When they heard of the Non-Cooperation Movement, thousands of workers defied the authorities, left the plantations and headed home. They believed that Gandhi Raj was coming and everyone would be given land in their own villages. They, however, never reached their destination. Stranded on the way by a railway and steamer strike, they were caught by the police and brutally beaten up.

(21.1) Explain the understanding of 'Swaraj' for plantation workers in Assam.

(21.2) Explain the Inland Emigration Act of 1859 as a barrier to freedom of plantation workers.

(21.3) Explain the main outcome of the participation of workers in the Non-Cooperation Movement.

22. Explain the three types of movement or flows identified by the international economists in the nineteenth century. *1×3=3*

OR

Why did textile exports from India not decline in the late eighteenth century ? Explain. *3*

23. Describe the importance of an equitable distribution of resources in the society. *3*

OR

Describe the need of resources for human survival. *3*

24. "Rail transport suffers from certain problems in India." Support the statement with examples. *3*

25. भारत में केन्द्र और राज्यों के बीच सत्ता के बँटवारे की किन्हीं तीन विशेषताओं का वर्णन कीजिए । *1×3=3*

26. भारत में महिलाओं के प्रति भेदभाव के तरीकों का वर्णन कीजिए । *3*

अथवा

आधुनिक भारत में जाति की संरचना और जाति व्यवस्था में आए बदलावों का वर्णन कीजिए । *3*

27. विकास मापने का संयुक्त राष्ट्रीय विकास कार्यक्रम (यू.एन.डी.पी.) का मापदंड किन आधारों पर विश्व बैंक के मापदंड से भिन्न है ? स्पष्ट कीजिए । *3*

28. "असंगठित क्षेत्रक में श्रमिकों के संरक्षण और सहायता की आवश्यकता है ।" इस कथन का मूल्यांकन कीजिए । *3*

अथवा

"निजी क्षेत्रक की गतिविधियों का प्रमुख उद्देश्य लाभ अर्जित करना होता है ।" इस कथन का मूल्यांकन कीजिए । *3*

खण्ड ग

29. ऐसा क्यों कहा जाता है कि 1830 का दशक यूरोप में भारी कठिनाइयाँ लेकर आया ? कारणों को स्पष्ट कीजिए । *5*

अथवा

साम्राज्यवाद से जुड़कर राष्ट्रवाद किस प्रकार प्रथम विश्व युद्ध का कारण बना ? स्पष्ट कीजिए । *5*

30. 'वाणिज्यिक कृषि' की किन्हीं पाँच विशेषताओं का विश्लेषण कीजिए । *1×5=5*

31. लोकतंत्र में राजनीतिक दलों की आवश्यकता का वर्णन कीजिए । *5*

32. "लोकतांत्रिक व्यवस्था राजनीतिक समानता पर आधारित होती है ।" उदाहरणों सहित इस कथन की पुष्टि कीजिए । *5*

33. "स्वयं सहायता समूह ग्रामीण क्षेत्रों के ग़रीबों को संगठित करने में मदद करते हैं ।" उदाहरणों सहित कथन की पुष्टि कीजिए । *5*

अथवा

"मुद्रा का इस्तेमाल हमारे दैनिक जीवन का बहुत बड़ा हिस्सा है ।" उदाहरणों सहित कथन की पुष्टि कीजिए । *5*

25. Describe any three characteristics of distribution of power between the Centre and States in India. *1×3=3*

26. Describe the ways of discrimination faced by women in India. *3*

OR

Describe the changes in castes and caste system in modern India. *3*

27. On what bases is the criterion used by the United Nations Development Programme (UNDP) for measuring development different from the one used by the World Bank ? Explain. *3*

28. "There is need for protection and support for the workers in the unorganised sector." Evaluate this statement. *3*

OR

"Activities in the private sector are guided by the main motive to earn profit." Evaluate this statement. *3*

SECTION C

29. Why is it said that the 1830s were the years of great hardship in Europe ? Explain. *5*

OR

How did nationalism aligned with imperialism become the cause of the First World War ? Explain. *5*

30. Analyse any five features of Commercial Farming. *1×5=5*

31. Describe the necessity of political parties in democracy. *5*

32. "Democracy is based on political equality." Support the statement with examples. *5*

33. "Self Help Groups (SHGs) are the building blocks of organisation of the rural poor." Support the statement with examples. *5*

OR

"The use of money spans a very large part of our everyday life." Support the statement with examples. *5*

34. निम्नलिखित स्रोतों को पढ़िए और उनके नीचे दिए गए प्रश्नों के उत्तर दीजिए : *5*

स्रोत A – विदेशी व्यापार और बाज़ारों का एकीकरण

व्यापार के खुलने से वस्तुओं का एक बाज़ार से दूसरे बाज़ार में आवागमन होता है । बाज़ार में वस्तुओं के विकल्प बढ़ जाते हैं । दो बाज़ारों में एक ही वस्तु का मूल्य एकसमान होने लगता है । अब दो देशों के उत्पादक एक-दूसरे से हजारों मील दूर होकर भी एक-दूसरे से प्रतिस्पर्धा कर सकते हैं । इस प्रकार, विदेशी व्यापार विभिन्न देशों के बाज़ारों को जोड़ने या एकीकरण में सहायक होता है ।

स्रोत B – वैश्वीकरण

वस्तुओं, सेवाओं, निवेशों और प्रौद्योगिकी के अतिरिक्त विभिन्न देशों को आपस में जोड़ने का एक और माध्यम हो सकता है । यह माध्यम है विभिन्न देशों के बीच लोगों का आवागमन । प्राय: लोग बेहतर आय, बेहतर रोज़गार एवं शिक्षा की तलाश में एक देश से दूसरे देश में आवागमन करते हैं । किन्तु, विगत कुछ दशकों में अनेक प्रतिबंधों के कारण विभिन्न देशों के बीच लोगों के आवागमन में अधिक वृद्धि नहीं हुई है ।

स्रोत C – विश्व व्यापार संगठन

यद्यपि विश्व व्यापार संगठन सभी देशों को मुक्त व्यापार की सुविधा देता है, परंतु व्यवहार में यह देखा गया है कि विकसित देशों ने अनुचित ढंग से व्यापार अवरोधकों को बरकरार रखा है । दूसरी ओर, विश्व व्यापार संगठन के नियमों ने विकासशील देशों के व्यापार अवरोधों को हटाने के लिए विवश किया है । इसका एक उदाहरण कृषि उत्पादों के व्यापार पर वर्तमान बहस है ।

(34.1) **स्रोत A – विदेशी व्यापार और बाज़ारों का एकीकरण**

विदेशी व्यापार बाज़ारों को कैसे एकीकृत करता है ?

(34.2) **स्रोत B – वैश्वीकरण**

वैश्वीकरण कैसे क्षेत्रों और महाद्वीपों में मानव गतिविधि का विस्तार कर रहा है ?

(34.3) **स्रोत C – विश्व व्यापार संगठन**

"विश्व व्यापार संगठन के कार्यों और विधियों ने मज़बूत बहस को जन्म दिया है ।" कथन पर अपने विचार स्पष्ट कीजिए ।

34. Read the following sources and answer the questions that follows : *5*

Source A – Foreign Trade and the Integration of Markets

With the opening of trade, goods travel from one market to another. Choice of goods in the markets rises. Prices of similar goods in the two markets tend to become equal. And, producers in the two countries now closely compete against each other even though they are separated by thousands of miles. Foreign trade thus results in connecting the markets or integration of markets in different countries.

Source B – Globalisation

Besides the movements of goods, services, investments and technology, there is one more way in which the countries can be connected. This is through the movement of people between countries. People usually move from one country to another in search of better income, better jobs or better education. In the past few decades, however, there has not been much increase in the movement of people between countries due to various restrictions.

Source C – World Trade Organisation

Though WTO is supposed to allow free trade for all, in practice, it is seen that the developed countries have unfairly retained trade barriers. On the other hand, WTO rules have forced the developing countries to remove trade barriers. An example of this is the current debate on trade in agricultural products.

(34.1) **Source A – Foreign Trade and the Integration of Markets**

How does foreign trade integrate markets ?

(34.2) **Source B – Globalisation**

How is globalisation expanding human activity across regions and continents ?

(34.3) **Source C – World Trade Organisation**

"The actions and methods of the WTO have evoked strong debate." Elucidate your views on the statement.

खण्ड घ

35. (a) दो स्थान 'A' और 'B' दिए गए **भारत** के राजनीतिक रेखा-मानचित्र (पृष्ठ 19 पर) में अंकित किए गए हैं । इन स्थानों को निम्नलिखित जानकारी की सहायता से पहचानिए और उनके सही नाम उनके निकट खींची गईं रेखाओं पर लिखिए : *1×2=2*

(A) वह स्थान जहाँ गाँधीजी ने नमक कानून तोड़ा ।

(B) वह स्थान जहाँ भारतीय राष्ट्रीय काँग्रेस का अधिवेशन हुआ ।

(b) इसी दिए गए **भारत** के राजनीतिक रेखा-मानचित्र में निम्नलिखित में से ***किन्हीं चार*** को उपयुक्त चिह्नों से दर्शाइए और उनके नाम लिखिए : *1×4=4*

(i) हीराकुड — बाँध

(ii) कानपुर — सूती वस्त्र उद्योग केन्द्र

(iii) काँडला — समुद्री पत्तन

(iv) सेलम — लोहा एवं इस्पात संयंत्र

(v) अमृतसर (राजा सांसी) — अन्तर्राष्ट्रीय हवाई पत्तन

(vi) हैदराबाद — सॉफ्टवेयर टेक्नोलॉजी पार्क

नोट : *निम्नलिखित प्रश्न केवल **दृष्टिबाधित परीक्षार्थियों** के लिए प्रश्न संख्या 35 के स्थान पर हैं । **किन्हीं छः** प्रश्नों के उत्तर लिखिए :*

(35.1) उस स्थान का नाम लिखिए जहाँ गाँधीजी ने नमक कानून तोड़ा ।

(35.2) गुजरात के उस स्थान का नाम लिखिए जहाँ किसानों ने 'सत्याग्रह' किया ।

(35.3) उस राज्य का नाम लिखिए जहाँ हीराकुड बाँध स्थित है ।

(35.4) उस राज्य का नाम लिखिए जहाँ मयूरभंज लौह अयस्क की खानें स्थित हैं ।

(35.5) मुम्बई हाई तेल क्षेत्र से संबंधित राज्य का नाम लिखिए ।

(35.6) उस राज्य का नाम लिखिए जहाँ सेलम लोहा एवं इस्पात संयंत्र स्थित है ।

(35.7) उस राज्य का नाम लिखिए जहाँ राजा सांसी हवाई पत्तन स्थित है ।

(35.8) पंजाब के उस स्थान का नाम लिखिए जहाँ सॉफ्टवेयर टेक्नोलॉजी पार्क स्थित है । *1×6=6*

SECTION D

35. (a) Two places 'A' and 'B' are marked on the given political outline map of **India** (on page 19). Identify these places with the help of the following information and write their correct names on the lines marked near them : *1×2=2*

(A) The place where Gandhiji violated the salt law.

(B) The place where the Indian National Congress Session was held.

(b) Locate and label ***any four*** of the following with appropriate symbols on the same given political outline map of **India** : *1×4=4*

(i) Hirakud — Dam

(ii) Kanpur — Coton Textile Industrial Centre

(iii) Kandla — Sea-port

(iv) Salem — Iron and Steel Plant

(v) Amritsar (Raja Sansi) — International Airport

(vi) Hyderabad — Software Technology Park

Note : *The following questions are for the* ***Visually Impaired Candidates*** *only, in lieu of Q. No. 35. Attempt* ***any six*** *questions :*

(35.1) Write the name of place where Gandhiji violated the salt law.

(35.2) Name the place of Gujarat where the peasants started 'Satyagraha'.

(35.3) Name the State where Hirakud Dam is located.

(35.4) Name the State where Mayurbhanj Iron Ore Mines are located.

(35.5) Name the related State to Mumbai High Oil-field.

(35.6) Name the State where Salem Iron and Steel Plant is located.

(35.7) Name the State where Raja Sansi Airport is located.

(35.8) Name the place in Punjab where a Software Technology Park is located. *1×6=6*

प्रश्न सं. 35 के लिए

For question no. 35

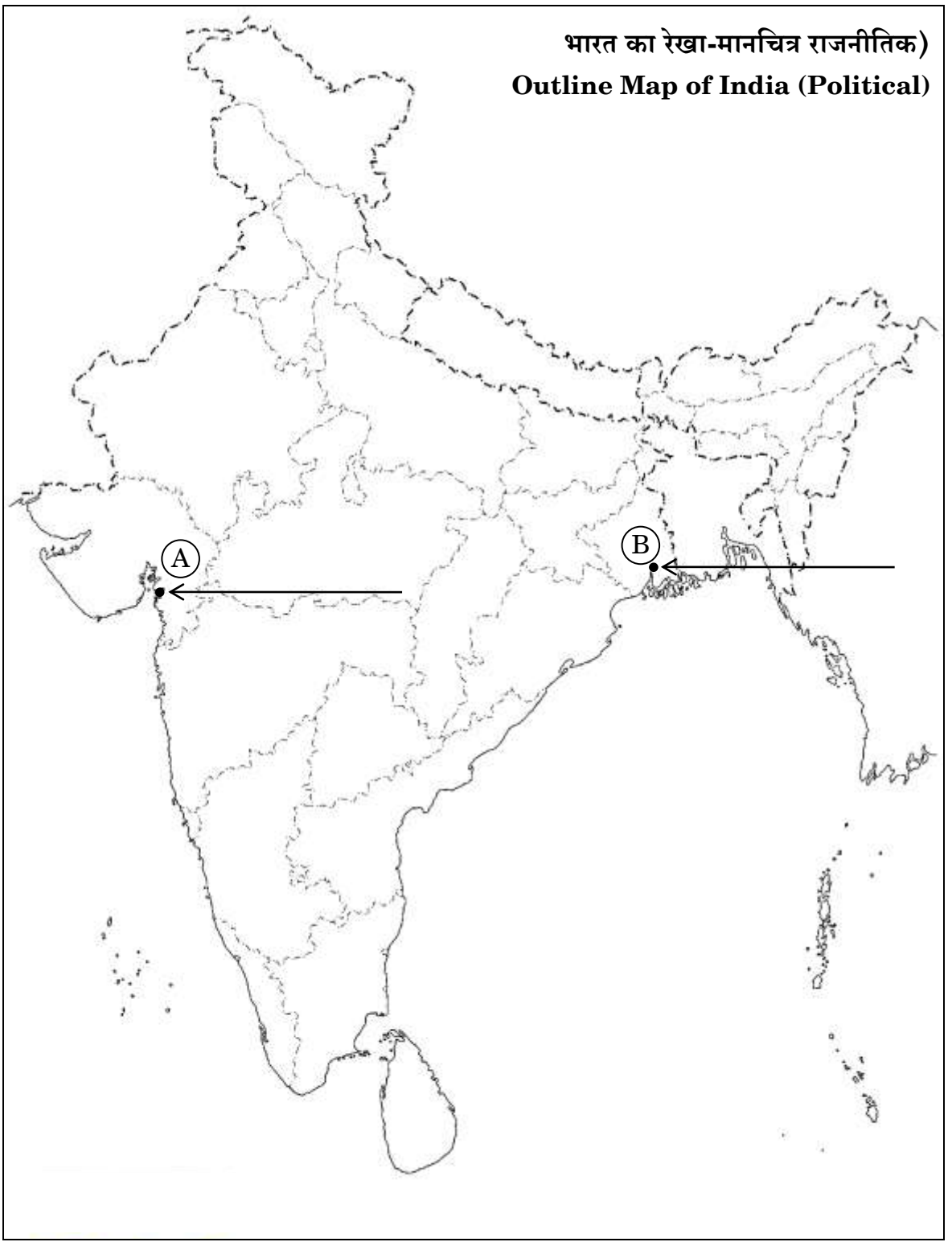

Series JBB/4 **SET-2**

कोड नं.
Code No. **32/4/2**

रोल नं.
Roll No.

परीक्षार्थी कोड को उत्तर-पुस्तिका के मुख-पृष्ठ पर अवश्य लिखें ।

Candidates must write the Code on the title page of the answer-book.

	नोट		NOTE
(I)	कृपया जाँच कर लें कि इस प्रश्न-पत्र में मुद्रित पृष्ठ **17 + 1** मानचित्र हैं ।	(I)	Please check that this question paper contains **17** printed pages **+ 1** Map.
(II)	प्रश्न-पत्र में दाहिने हाथ की ओर दिए गए कोड नम्बर को छात्र उत्तर-पुस्तिका के मुख-पृष्ठ पर लिखें ।	(II)	Code number given on the right hand side of the question paper should be written on the title page of the answer-book by the candidate.
(III)	कृपया जाँच कर लें कि इस प्रश्न-पत्र में **35** प्रश्न हैं ।	(III)	Please check that this question paper contains **35** questions.
(IV)	कृपया प्रश्न का उत्तर लिखना शुरू करने से पहले, उत्तर-पुस्तिका में प्रश्न का क्रमांक अवश्य लिखें ।	(IV)	Please write down the Serial Number of the question in the answer-book before attempting it.
(V)	इस प्रश्न-पत्र को पढ़ने के लिए 15 मिनट का समय दिया गया है । प्रश्न-पत्र का वितरण पूर्वाह्न में 10.15 बजे किया जाएगा । 10.15 बजे से 10.30 बजे तक छात्र केवल प्रश्न-पत्र को पढ़ेंगे और इस अवधि के दौरान वे उत्तर-पुस्तिका पर कोई उत्तर नहीं लिखेंगे ।	(V)	15 minute time has been allotted to read this question paper. The question paper will be distributed at 10.15 a.m. From 10.15 a.m. to 10.30 a.m., the students will read the question paper only and will not write any answer on the answer-book during this period.

सामाजिक विज्ञान

SOCIAL SCIENCE

निर्धारित समय : 3 घण्टे *अधिकतम अंक : 80*

Time allowed : 3 hours *Maximum Marks : 80*

सामान्य निर्देश :

निम्नलिखित निर्देशों को बहुत सावधानी से पढ़िए और उनका सख़्ती से पालन कीजिए :

(i) *प्रश्न–पत्र* ***चार*** *खण्डों में विभाजित किया गया है –* ***क, ख, ग*** *एवं* ***घ*** *। इस प्रश्न–पत्र में प्रश्नों की संख्या* ***35*** *है ।* ***सभी*** *प्रश्न अनिवार्य हैं ।*

(ii) ***खण्ड क*** *में प्रश्न संख्या* ***1*** *से* ***20*** *तक अति लघु-उत्तरीय प्रकार के प्रश्न हैं, प्रत्येक प्रश्न* ***1*** *अंक का है ।*

(iii) ***खण्ड ख*** *में प्रश्न संख्या* ***21*** *से* ***28*** *तक लघु-उत्तरीय प्रकार के प्रश्न हैं, प्रत्येक प्रश्न* ***3*** *अंक का है । प्रत्येक प्रश्न का उत्तर* ***80*** *शब्दों में लिखिए ।*

(iv) ***खण्ड ग*** *में प्रश्न संख्या* ***29*** *से* ***34*** *तक दीर्घ-उत्तरीय प्रकार के प्रश्न हैं, प्रत्येक प्रश्न* ***5*** *अंक का है । प्रत्येक प्रश्न का उत्तर* ***120*** *शब्दों में लिखिए ।*

(v) ***खण्ड घ*** *में प्रश्न संख्या* ***35*** *मानचित्र आधारित है । यह प्रश्न* ***6*** *अंक का है, जो कि इतिहास से* ***(35(a) – 2*** *अंक) तथा भूगोल (****35(b) – 4*** *अंक) से संबंधित है ।*

(vi) *उत्तर संक्षिप्त तथा बिन्दुवार होने चाहिए और साथ ही उपर्युक्त शब्द सीमा का यथासंभव पालन कीजिए ।*

(vii) *प्रश्न–पत्र में समग्र पर कोई विकल्प नहीं है । तथापि, कुछ प्रश्नों में आंतरिक विकल्प दिए गए हैं । ऐसे प्रश्नों में से* ***केवल एक ही विकल्प का उत्तर*** *लिखिए ।*

(viii) ***मानचित्र*** *को अपनी उत्तर–पुस्तिका के साथ नत्थी कीजिए ।*

(ix) *इसके अतिरिक्त, आवश्यकतानुसार, प्रत्येक खण्ड और प्रश्न के साथ यथोचित निर्देश दिए गए हैं ।*

खण्ड क

1. निम्नलिखित में से किसे 1871 में जर्मनी का प्रथम सम्राट घोषित किया गया ? *1*

(A) विलियम प्रथम

(B) विलियम द्वितीय

(C) फ्रेडरीख विल्हेम प्रथम

(D) फ्रेडरीख विल्हेम चतुर्थ

2. 1918 में गाँधीजी ने अहमदाबाद में सत्याग्रह का आयोजन क्यों किया ? प्रमुख कारण लिखिए । *1*

General Instructions :

Read the following instructions very carefully and strictly follow them :

(i) *Question paper comprises* ***four*** *Sections –* ***A, B, C*** *and* ***D****. There are* ***35*** *questions in the question paper.* ***All*** *questions are compulsory.*

(ii) ***Section A*** *– Question no.* ***1*** *to* ***20*** *are very short answer type questions, carrying* ***1*** *mark each.*

(iii) ***Section B*** *– Question no.* ***21*** *to* ***28*** *are short answer type questions, carrying* ***3*** *marks each. Answer to each question should not exceed* ***80*** *words.*

(iv) ***Section C*** *– Question no.* ***29*** *to* ***34*** *are long answer type questions, carrying* ***5*** *marks each. Answer to each question should not exceed* ***120*** *words.*

(v) ***Section D*** *– Question no.* ***35*** *is map based, carrying* ***6*** *marks with two parts,* ***35(a)*** *from History (****2*** *marks) and* ***35(b)*** *from Geography (****4*** *marks).*

(vi) *Answers should be brief and to the point; also the above word limit be adhered to as far as possible.*

(vii) *There is no overall choice in the question paper. However, an internal choice has been provided in few questions.* ***Only one of the choices*** *in such questions have to be attempted.*

(viii) *Attach* ***map*** *along with your answer-book.*

(ix) *In addition to this, separate instructions are given with each section and question, wherever necessary.*

SECTION A

1. Who among the following was proclaimed as the first German Emperor in 1871 ? *1*

(A) William I

(B) William II

(C) Friedrich Wilhelm I

(D) Friedrich Wilhelm IV

2. Why did Gandhiji organize Satyagraha in Ahmedabad in 1918 ? Give the main reason. *1*

3. तालिका का अध्ययन कीजिए तथा नीचे दिए गए प्रश्न का उत्तर दीजिए :

हरियाणा, केरल और बिहार के कुछ तुलनात्मक आँकड़े

राज्य	शिशु मृत्यु दर प्रति 1,000 व्यक्ति (2016)	साक्षरता दर % (2011)	निवल उपस्थिति अनुपात (प्रति 100 व्यक्ति) उच्चतर स्तर (आयु 14 तथा 15 वर्ष) 2013 – 14
हरियाणा	33	82	61
केरल	10	94	83
बिहार	38	62	43

प्रश्न :

किस राज्य का उच्चतर स्तर पर निवल उपस्थिति का अनुपात सबसे कम है ? *1*

4. निम्नलिखित में से सही सुमेलित विकल्प का चयन कीजिए : *1*

	स्तम्भ I (व्यक्ति की श्रेणी)		*स्तम्भ II (विकास के लक्ष्य)*
(A)	किसान जो खेती के लिए केवल वर्षा पर निर्भर हैं	—	काम करने के अधिक दिन तथा बेहतर मज़दूरी
(B)	भूमिहीन ग्रामीण मज़दूर	—	किसानों को उनकी उपज के लिए ज़्यादा समर्थन मूल्य
(C)	पंजाब के समृद्ध किसान	—	नियंत्रित वेतन
(D)	नर्मदा घाटी का एक आदिवासी	—	जीविका उपार्जन की पूर्ति

5. रिक्त स्थान की पूर्ति कीजिए : *1*

1834 में प्रशा की पहल पर एक शुल्क संघ _____ स्थापित किया गया ।

6. निम्नलिखित में से किस शताब्दी में भारत में प्रिंटिंग प्रेस आई ? *1*

(A) सत्रहवीं शताब्दी

(B) मध्य सोलहवीं शताब्दी

(C) मध्य पन्द्रहवीं शताब्दी

(D) अठारहवीं शताब्दी

3. Study the table and answer the question given below :

Some Comparative Data on Haryana, Kerala and Bihar

State	Infant Mortality Rate per 1,000 live births (2016)	Literacy Rate % (2011)	Net Attendance Ratio (per 100 persons) Secondary stage (age 14 and 15 years) 2013 – 14
Haryana	33	82	61
Kerala	10	94	83
Bihar	38	62	43

Question :

Which State has the lowest net attendance ratio at Secondary stage ? *1*

4. Choose the correctly matched option from the following : *1*

	Column I (Category of Person)		*Column II (Development Goal)*
(A)	Farmers who depend only on rain for growing crops	—	More days of work and better wages
(B)	Landless rural labourers	—	Higher support prices for their crops
(C)	Prosperous farmers from Punjab	—	Regular wages
(D)	An Adivasi from Narmada Valley	—	To fulfil livelihood

5. Fill in the blank : *1*

In 1834, a customs union _____ was formed at the initiative of Prussia.

6. In which of the following centuries did the printing press come to India ? *1*

(A) Seventeenth century

(B) Mid-Sixteenth century

(C) Mid-Fifteenth century

(D) Eighteenth century

7. निम्नलिखित में से किस गवर्नर जनरल ने जेम्स ऑगस्टस हिक्की पर मुक़दमा किया ? *1*

(A) लॉर्ड वॉरेन हेस्टिंग्स

(B) लॉर्ड इरविन

(C) लॉर्ड डलहौजी

(D) लॉर्ड वेलेज़ली

8. बेल्जियम की 'सामुदायिक सरकार' में निम्नलिखित में से किसके मध्य सत्ता में साझेदारी है ? *1*

(A) विभिन्न सामाजिक समूहों के मध्य

(B) शासन के विभिन्न अंगों के मध्य

(C) केन्द्र और राज्य सरकार के मध्य

(D) राज्य सरकार और सामुदायिक सरकार के मध्य

9. सत्ता की साझेदारी क्यों आवश्यक है ? एक कारण स्पष्ट कीजिए । *1*

अथवा

एक लोकतांत्रिक देश के प्रशासन में विविध सामाजिक समूहों को हिस्सेदारी देने की आवश्यकता क्यों है ? कोई एक कारण लिखिए । *1*

10. श्रीलंका में निम्नलिखित में से कौन-सा बहुसंख्यक वर्ग है ? *1*

(A) तमिल

(B) ईसाई

(C) सिंहली

(D) मुस्लिम

11. "भारतीय समाज में जाति प्रथा अभी भी प्रचलित है ।" इसे समाप्त करने के लिए कोई एक उपाय सुझाइए । *1*

अथवा

"भारत में कभी-कभी चुनाव जातियों पर ही निर्भर करते हैं ।" इस स्थिति से छुटकारा कैसे पाया जा सकता है ? *1*

12. रिक्त स्थान की पूर्ति कीजिए : *1*

कृष्णा-गोदावरी नदी बेसिन में _____ के विशाल भंडार खोजे गए हैं ।

13. उपयुक्त सूचना से निम्नलिखित तालिका के रिक्त स्थानों को पूरा कीजिए : $\frac{1}{2}+\frac{1}{2}=1$

समाप्यता के आधार पर संसाधन

संसाधन	**उदाहरण / प्रकार**
(A)	सौर तथा पवन ऊर्जा
(B)	खनिज और जीवाश्म ईंधन

7. Who among the following Governor Generals had persecuted James Augustus Hickey ? *1*

(A) Lord Warren Hestings

(B) Lord Irwin

(C) Lord Dalhousie

(D) Lord Wellesley

8. Under which of the following is power shared in the 'Community Government' of Belgium ? *1*

(A) Different social groups

(B) Different organs of government

(C) Central and State government

(D) State government and Community government

9. Why is power sharing desirable ? Explain one reason. *1*

OR

Why is there a need to give space to diverse social groups in the administration of a democratic country ? Give any one reason. *1*

10. Which of the following is the majority group in Sri Lanka ? *1*

(A) Tamils

(B) Christians

(C) Sinhalese

(D) Muslims

11. "Caste system is still prevalant in the Indian society." Suggest any one measure to abolish it. *1*

OR

"Sometimes elections are all about caste in India." How can this situation be avoided ? *1*

12. Fill in the blank : *1*

Large reserves of _____ have been discovered in the Krishna-Godavari river basin.

13. Fill in the blanks of the following table with suitable information : $\frac{1}{2}+\frac{1}{2}=1$

Resource on the basis of exhaustibility

Resource	**Examples/Type**
(A)	Solar and Wind energy
(B)	Mineral and Fossil fuels

14. उस समुद्री-पत्तन का नाम लिखिए जिसका विकास मुम्बई पत्तन के बढ़ते भार से छुटकारा पाने के लिए किया गया । *1*

अथवा

उस समुद्री-पत्तन का नाम लिखिए जिसका विकास कोलकाता पत्तन के बढ़ते भार से छुटकारा पाने के लिए किया गया । *1*

15. नरोरा आण्विक ऊर्जा संयंत्र निम्नलिखित में से किस राज्य में स्थित है ? *1*

(A) कर्नाटक

(B) केरल

(C) तमिल नाडु

(D) उत्तर प्रदेश

16. निम्नलिखित में से सही सुमेलित जोड़े का चयन कीजिए : *1*

(A)	कलोल तेल-क्षेत्र	—	गुजरात
(B)	बॉक्साइट की खानें	—	महाराष्ट्र
(C)	चन्द्रपुर तापीय ऊर्जा संयंत्र	—	ओडिशा
(D)	मयूरभंज लोह अयस्क की खानें	—	झारखंड

17. मुद्रण युग से पूर्व भारत में पाण्डुलिपियाँ व्यापक उपयोग में क्यों नहीं थीं ? *1*

18. '*हिन्द स्वराज*' के लेखक कौन थे ? *1*

अथवा

'*आनन्दमठ*' उपन्यास के लेखक कौन थे ? *1*

19. भारतीय घरेलू कर्मचारियों की आय बढ़ाने के लिए कोई एक तरीका सुझाइए । *1*

20. भारत में तृतीयक क्षेत्रक इतना महत्त्वपूर्ण क्यों हो रहा है ? प्रमुख कारण स्पष्ट कीजिए । *1*

अथवा

रोज़गार के संदर्भ में संगठित क्षेत्रक की प्रमुख सुविधा को स्पष्ट कीजिए । *1*

खण्ड ख

21. "असंगठित क्षेत्रक में श्रमिकों के संरक्षण और सहायता की आवश्यकता है ।" इस कथन का मूल्यांकन कीजिए । *3*

अथवा

"निजी क्षेत्रक की गतिविधियों का प्रमुख उद्देश्य लाभ अर्जित करना होता है ।" इस कथन का मूल्यांकन कीजिए । *3*

14. Name the sea-port that was developed to relieve growing pressure on the Mumbai port. *1*

OR

Name the sea-port that was developed to relieve growing pressure on the Kolkata port. *1*

15. In which of the following States is Narora Nuclear Power Plant located ? *1*

(A) Karnataka

(B) Kerala

(C) Tamil Nadu

(D) Uttar Pradesh

16. Choose the correctly matched pair from the following : *1*

(A)	Kalol Oil-fields	—	Gujarat
(B)	Bauxite Mines	—	Maharashtra
(C)	Chandrapur Thermal Power Plant	—	Odisha
(D)	Mayurbhanj Iron Ore Mines	—	Jharkhand

17. Why were manuscripts not widely used in India before the age of print ? *1*

18. Who was the author of *'Hind Swaraj'* ? *1*

OR

Who was the author of the novel *'Anandmath'* ? *1*

19. Suggest any one way to increase the income of the Indian household worker. *1*

20. Why is the tertiary sector becoming so important in India ? Explain the main reason. *1*

OR

Explain the main advantage of organised sector in respect of employment. *1*

SECTION B

21. "There is need for protection and support for the workers in the unorganised sector." Evaluate this statement. *3*

OR

"Activities in the private sector are guided by the main motive to earn profit." Evaluate this statement. *3*

22. भारत में महिलाओं के प्रति भेदभाव के तरीकों का वर्णन कीजिए । *3*

अथवा

आधुनिक भारत में जाति की संरचना और जाति व्यवस्था में आए बदलावों का वर्णन कीजिए । *3*

23. भारत में केन्द्र और राज्यों के बीच सत्ता के बँटवारे की किन्हीं तीन विशेषताओं का वर्णन कीजिए । *1×3=3*

24. "अंतर्राष्ट्रीय व्यापार को राष्ट्र का आर्थिक बैरोमीटर कहा जाता है ।" उदाहरणों सहित इस कथन की पुष्टि कीजिए । *3*

25. निम्नलिखित उद्धरण को पढ़िए और उसके नीचे दिए गए प्रश्नों का उत्तर दीजिए : *1+1+1=3*

स्रोत – बाग़ानों में स्वराज

महात्मा गाँधी के विचारों और स्वराज की अवधारणा के बारे में मज़दूरों की अपनी समझ थी । असम के बाग़ानी मज़दूरों के लिए आज़ादी का मतलब यह था कि वे उन चारदीवारियों से जब चाहे आ-जा सकते हैं जिनमें उनको बंद करके रखा गया था । उनके लिए आज़ादी का मतलब था कि वे अपने गाँवों से संपर्क रख पाएँगे । 1859 के इनलैंड इमिग्रेशन ऐक्ट के तहत बाग़ानों में काम करने वाले मज़दूरों को बिना इजाज़त बाग़ान से बाहर जाने की छूट नहीं होती थी, और यह इजाज़त उन्हें विरले ही कभी मिलती थी । जब उन्होंने असहयोग आंदोलन के बारे में सुना तो हज़ारों मज़दूर अपने अधिकारियों की अवहेलना करने लगे । उन्होंने बाग़ान छोड़ दिए और अपने घर को चल दिए । उनको लगता था कि अब गाँधी राज आ रहा है इसलिए अब तो हरेक को गाँव में ज़मीन मिल जाएगी । लेकिन वे अपनी मंज़िल पर नहीं पहुँच पाए । रेलवे और स्टीमरों की हड़ताल के कारण वे रास्ते में ही फँसे रह गए । उन्हें पुलिस ने पकड़ लिया और उनकी बुरी तरह पिटाई हुई ।

(25.1) असम के बाग़ानी मज़दूरों के लिए 'स्वराज' की अवधारणा को स्पष्ट कीजिए ।

(25.2) बाग़ानी मज़दूरों की आज़ादी में बाधक के रूप में 1859 के इनलैंड इमिग्रेशन ऐक्ट को स्पष्ट कीजिए ।

(25.3) मज़दूरों के असहयोग आंदोलन में हिस्सा लेने के प्रमुख परिणाम को स्पष्ट कीजिए ।

22. Describe the ways of discrimination faced by women in India. *3*

OR

Describe the changes in castes and caste system in modern India. *3*

23. Describe any three characteristics of distribution of power between the Centre and States in India. *1×3=3*

24. "International trade is called the economic barometer for a country." Support the statement with examples. *3*

25. Read the extract given below and answer the questions that follows : *1+1+1=3*

Source – Swaraj in the Plantations

Workers too had their own understanding of Mahatma Gandhi and the notion of Swaraj. For plantation workers in Assam, freedom meant the right to move freely in and out of the confined space in which they were enclosed, and it meant retaining a link with the village from which they had come. Under the Inland Emigration Act of 1859, plantation workers were not permitted to leave the tea gardens without permission, and in fact they were rarely given such permission. When they heard of the Non-Cooperation Movement, thousands of workers defied the authorities, left the plantations and headed home. They believed that Gandhi Raj was coming and everyone would be given land in their own villages. They, however, never reached their destination. Stranded on the way by a railway and steamer strike, they were caught by the police and brutally beaten up.

(25.1) Explain the understanding of 'Swaraj' for plantation workers in Assam.

(25.2) Explain the Inland Emigration Act of 1859 as a barrier to freedom of plantation workers.

(25.3) Explain the main outcome of the participation of workers in the Non-Cooperation Movement.

26. उन्नीसवीं शताब्दी के दौरान अंतर्राष्ट्रीय अर्थशास्त्रियों द्वारा बताए गए तीन प्रकार के प्रवाहों को स्पष्ट कीजिए । *1×3=3*

अथवा

अठारहवीं शताब्दी के अंत में भारत के कपड़ा निर्यात में गिरावट क्यों नहीं आई ? स्पष्ट कीजिए । *3*

27. "शहरी क्षेत्रों के विविध लोगों के विकास के लक्ष्य भिन्न हो सकते हैं ।" इस कथन को स्पष्ट कीजिए । *3*

28. समाज में संसाधनों के न्यायसंगत बँटवारे की महत्ता का वर्णन कीजिए । *3*

अथवा

मानव जीवन के लिए संसाधनों की आवश्यकता का वर्णन कीजिए । *3*

खण्ड ग

29. "स्वयं सहायता समूह ग्रामीण क्षेत्रों के ग़रीबों को संगठित करने में मदद करते हैं ।" उदाहरणों सहित कथन की पुष्टि कीजिए । *5*

अथवा

"मुद्रा का इस्तेमाल हमारे दैनिक जीवन का बहुत बड़ा हिस्सा है ।" उदाहरणों सहित कथन की पुष्टि कीजिए । *5*

30. भारतीय किसानों द्वारा सामना की गई किन्हीं पाँच चुनौतियों का विश्लेषण कीजिए । *1×5=5*

31. लोकतंत्र में राजनीतिक दलों की महत्ता का वर्णन कीजिए । *5*

32. ऐसा क्यों कहा जाता है कि 1830 का दशक यूरोप में भारी कठिनाइयाँ लेकर आया ? कारणों को स्पष्ट कीजिए । *5*

अथवा

साम्राज्यवाद से जुड़कर राष्ट्रवाद किस प्रकार प्रथम विश्व युद्ध का कारण बना ? स्पष्ट कीजिए । *5*

33. "लोकतांत्रिक व्यवस्था राजनीतिक समानता पर आधारित होती है ।" उदाहरणों सहित इस कथन की पुष्टि कीजिए । *5*

26. Explain the three types of movement or flows identified by the international economists in the nineteenth century. *1×3=3*

OR

Why did textile exports from India not decline in the late eighteenth century ? Explain. *3*

27. "Different people of urban areas have different developmental goals." Explain the statement. *3*

28. Describe the importance of an equitable distribution of resources in the society. *3*

OR

Describe the need of resources for human survival. *3*

SECTION C

29. "Self Help Groups (SHGs) are the building blocks of organisation of the rural poor." Support the statement with examples. *5*

OR

"The use of money spans a very large part of our everyday life." Support the statement with examples. *5*

30. Analyse any five challenges faced by the Indian farmers. *1×5=5*

31. Describe the importance of political parties in a democracy. *5*

32. Why is it said that the 1830s were the years of great hardship in Europe ? Explain. *5*

OR

How did nationalism aligned with imperialism become the cause of the First World War ? Explain. *5*

33. "Democracy is based on political equality." Support the statement with examples. *5*

34. निम्नलिखित स्रोतों को पढ़िए और उनके नीचे दिए गए प्रश्नों के उत्तर दीजिए : *5*

स्रोत A – विदेशी व्यापार और बाज़ारों का एकीकरण

व्यापार के खुलने से वस्तुओं का एक बाज़ार से दूसरे बाज़ार में आवागमन होता है । बाज़ार में वस्तुओं के विकल्प बढ़ जाते हैं । दो बाज़ारों में एक ही वस्तु का मूल्य एकसमान होने लगता है । अब दो देशों के उत्पादक एक-दूसरे से हजारों मील दूर होकर भी एक-दूसरे से प्रतिस्पर्धा कर सकते हैं । इस प्रकार, विदेशी व्यापार विभिन्न देशों के बाज़ारों को जोड़ने या एकीकरण में सहायक होता है ।

स्रोत B – वैश्वीकरण

वस्तुओं, सेवाओं, निवेशों और प्रौद्योगिकी के अतिरिक्त विभिन्न देशों को आपस में जोड़ने का एक और माध्यम हो सकता है । यह माध्यम है विभिन्न देशों के बीच लोगों का आवागमन । प्राय: लोग बेहतर आय, बेहतर रोज़गार एवं शिक्षा की तलाश में एक देश से दूसरे देश में आवागमन करते हैं । किन्तु, विगत कुछ दशकों में अनेक प्रतिबंधों के कारण विभिन्न देशों के बीच लोगों के आवागमन में अधिक वृद्धि नहीं हुई है ।

स्रोत C – विश्व व्यापार संगठन

यद्यपि विश्व व्यापार संगठन सभी देशों को मुक्त व्यापार की सुविधा देता है, परंतु व्यवहार में यह देखा गया है कि विकसित देशों ने अनुचित ढंग से व्यापार अवरोधकों को बरकरार रखा है । दूसरी ओर, विश्व व्यापार संगठन के नियमों ने विकासशील देशों के व्यापार अवरोधों को हटाने के लिए विवश किया है । इसका एक उदाहरण कृषि उत्पादों के व्यापार पर वर्तमान बहस है ।

(34.1) **स्रोत A – विदेशी व्यापार और बाज़ारों का एकीकरण**

विदेशी व्यापार बाज़ारों को कैसे एकीकृत करता है ?

(34.2) **स्रोत B – वैश्वीकरण**

वैश्वीकरण कैसे क्षेत्रों और महाद्वीपों में मानव गतिविधि का विस्तार कर रहा है ?

(34.3) **स्रोत C – विश्व व्यापार संगठन**

"विश्व व्यापार संगठन के कार्यों और विधियों ने मज़बूत बहस को जन्म दिया है ।" कथन पर अपने विचार स्पष्ट कीजिए ।

34. Read the following sources and answer the questions that follows : *5*

Source A – Foreign Trade and the Integration of Markets

With the opening of trade, goods travel from one market to another. Choice of goods in the markets rises. Prices of similar goods in the two markets tend to become equal. And, producers in the two countries now closely compete against each other even though they are separated by thousands of miles. Foreign trade thus results in connecting the markets or integration of markets in different countries.

Source B – Globalisation

Besides the movements of goods, services, investments and technology, there is one more way in which the countries can be connected. This is through the movement of people between countries. People usually move from one country to another in search of better income, better jobs or better education. In the past few decades, however, there has not been much increase in the movement of people between countries due to various restrictions.

Source C – World Trade Organisation

Though WTO is supposed to allow free trade for all, in practice, it is seen that the developed countries have unfairly retained trade barriers. On the other hand, WTO rules have forced the developing countries to remove trade barriers. An example of this is the current debate on trade in agricultural products.

(34.1) **Source A – Foreign Trade and the Integration of Markets**

How does foreign trade integrate markets ?

(34.2) **Source B – Globalisation**

How is globalisation expanding human activity across regions and continents ?

(34.3) **Source C – World Trade Organisation**

"The actions and methods of the WTO have evoked strong debate." Elucidate your views on the statement.

खण्ड घ

35. (a) दो स्थान 'A' और 'B' दिए गए **भारत** के राजनीतिक रेखा-मानचित्र (पृष्ठ 19 पर) में अंकित किए गए हैं । इन स्थानों को निम्नलिखित जानकारी की सहायता से पहचानिए और उनके सही नाम उनके निकट खींची गईं रेखाओं पर लिखिए : *1×2=2*

(A) वह स्थान जहाँ गाँधीजी ने नमक कानून तोड़ा ।

(B) वह स्थान जहाँ भारतीय राष्ट्रीय काँग्रेस का अधिवेशन हुआ ।

(b) इसी दिए गए **भारत** के राजनीतिक रेखा-मानचित्र में निम्नलिखित में से ***किन्हीं चार*** को उपयुक्त चिह्नों से दर्शाइए और उनके नाम लिखिए : *1×4=4*

(i) हीराकुड — बाँध

(ii) कानपुर — सूती वस्त्र उद्योग केन्द्र

(iii) काँडला — समुद्री पत्तन

(iv) सेलम — लोहा एवं इस्पात संयंत्र

(v) अमृतसर (राजा सांसी) — अन्तर्राष्ट्रीय हवाई पत्तन

(vi) हैदराबाद — सॉफ्टवेयर टेक्नोलॉजी पार्क

नोट : *निम्नलिखित प्रश्न केवल **दृष्टिबाधित परीक्षार्थियों** के लिए प्रश्न संख्या 35 के स्थान पर हैं । **किन्हीं छः** प्रश्नों के उत्तर लिखिए :*

(35.1) उस स्थान का नाम लिखिए जहाँ गाँधीजी ने नमक कानून तोड़ा ।

(35.2) गुजरात के उस स्थान का नाम लिखिए जहाँ किसानों ने 'सत्याग्रह' किया ।

(35.3) उस राज्य का नाम लिखिए जहाँ हीराकुड बाँध स्थित है ।

(35.4) उस राज्य का नाम लिखिए जहाँ मयूरभंज लौह अयस्क की खानें स्थित हैं ।

(35.5) मुम्बई हाई तेल क्षेत्र से संबंधित राज्य का नाम लिखिए ।

(35.6) उस राज्य का नाम लिखिए जहाँ सेलम लोहा एवं इस्पात संयंत्र स्थित है ।

(35.7) उस राज्य का नाम लिखिए जहाँ राजा सांसी हवाई पत्तन स्थित है ।

(35.8) पंजाब के उस स्थान का नाम लिखिए जहाँ सॉफ्टवेयर टेक्नोलॉजी पार्क स्थित है । *1×6=6*

SECTION D

35. (a) Two places 'A' and 'B' are marked on the given political outline map of **India** (on page 19). Identify these places with the help of the following information and write their correct names on the lines marked near them : *1×2=2*

(A) The place where Gandhiji violated the salt law.

(B) The place where the Indian National Congress Session was held.

(b) Locate and label ***any four*** of the following with appropriate symbols on the same given political outline map of **India** : *1×4=4*

(i) Hirakud — Dam

(ii) Kanpur — Coton Textile Industrial Centre

(iii) Kandla — Sea-port

(iv) Salem — Iron and Steel Plant

(v) Amritsar (Raja Sansi) — International Airport

(vi) Hyderabad — Software Technology Park

Note : *The following questions are for the* ***Visually Impaired Candidates*** *only, in lieu of Q. No. 35. Attempt* ***any six*** *questions :*

(35.1) Write the name of place where Gandhiji violated the salt law.

(35.2) Name the place of Gujarat where the peasants started 'Satyagraha'.

(35.3) Name the State where Hirakud Dam is located.

(35.4) Name the State where Mayurbhanj Iron Ore Mines are located.

(35.5) Name the related State to Mumbai High Oil-field.

(35.6) Name the State where Salem Iron and Steel Plant is located.

(35.7) Name the State where Raja Sansi Airport is located.

(35.8) Name the place in Punjab where a Software Technology Park is located. *1×6=6*

प्रश्न सं. 35 के लिए

For question no. 35

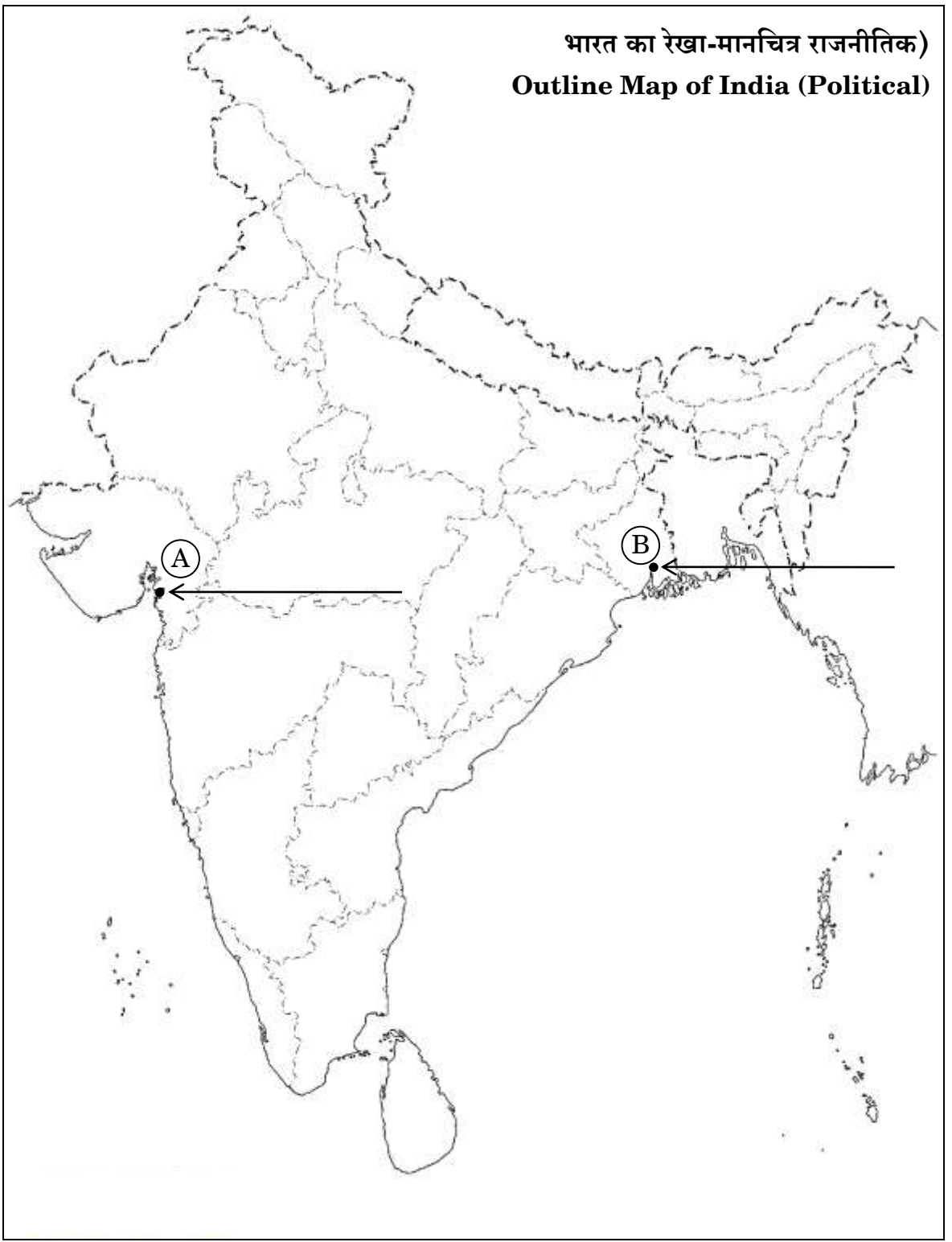

Series JBB/4 **SET-3**

कोड नं.
Code No. **32/4/3**

रोल नं.
Roll No. | | | | | | | | |

परीक्षार्थी कोड को उत्तर-पुस्तिका के मुख-पृष्ठ पर अवश्य लिखें ।

Candidates must write the Code on the title page of the answer-book.

	नोट		NOTE
(I)	कृपया जाँच कर लें कि इस प्रश्न-पत्र में मुद्रित पृष्ठ **17 + 1** मानचित्र हैं ।	(I)	Please check that this question paper contains **17** printed pages **+ 1** Map.
(II)	प्रश्न-पत्र में दाहिने हाथ की ओर दिए गए कोड नम्बर को छात्र उत्तर-पुस्तिका के मुख-पृष्ठ पर लिखें ।	(II)	Code number given on the right hand side of the question paper should be written on the title page of the answer-book by the candidate.
(III)	कृपया जाँच कर लें कि इस प्रश्न-पत्र में **35** प्रश्न हैं ।	(III)	Please check that this question paper contains **35** questions.
(IV)	कृपया प्रश्न का उत्तर लिखना शुरू करने से पहले, उत्तर-पुस्तिका में प्रश्न का क्रमांक अवश्य लिखें ।	(IV)	Please write down the Serial Number of the question in the answer-book before attempting it.
(V)	इस प्रश्न-पत्र को पढ़ने के लिए 15 मिनट का समय दिया गया है । प्रश्न-पत्र का वितरण पूर्वाह्न में 10.15 बजे किया जाएगा । 10.15 बजे से 10.30 बजे तक छात्र केवल प्रश्न-पत्र को पढ़ेंगे और इस अवधि के दौरान वे उत्तर-पुस्तिका पर कोई उत्तर नहीं लिखेंगे ।	(V)	15 minute time has been allotted to read this question paper. The question paper will be distributed at 10.15 a.m. From 10.15 a.m. to 10.30 a.m., the students will read the question paper only and will not write any answer on the answer-book during this period.

सामाजिक विज्ञान

SOCIAL SCIENCE

निर्धारित समय : 3 घण्टे *अधिकतम अंक : 80*

Time allowed : 3 hours *Maximum Marks : 80*

सामान्य निर्देश :

निम्नलिखित निर्देशों को बहुत सावधानी से पढ़िए और उनका सख़्ती से पालन कीजिए :

(i) *प्रश्न-पत्र* ***चार*** *खण्डों में विभाजित किया गया है –* ***क, ख, ग*** *एवं* ***घ*** *। इस प्रश्न-पत्र में प्रश्नों की संख्या* ***35*** *है ।* ***सभी*** *प्रश्न अनिवार्य हैं ।*

(ii) ***खण्ड क*** *में प्रश्न संख्या* ***1*** *से* ***20*** *तक अति लघु-उत्तरीय प्रकार के प्रश्न हैं, प्रत्येक प्रश्न* ***1*** *अंक का है ।*

(iii) ***खण्ड ख*** *में प्रश्न संख्या* ***21*** *से* ***28*** *तक लघु-उत्तरीय प्रकार के प्रश्न हैं, प्रत्येक प्रश्न* ***3*** *अंक का है । प्रत्येक प्रश्न का उत्तर* ***80*** *शब्दों में लिखिए ।*

(iv) ***खण्ड ग*** *में प्रश्न संख्या* ***29*** *से* ***34*** *तक दीर्घ-उत्तरीय प्रकार के प्रश्न हैं, प्रत्येक प्रश्न* ***5*** *अंक का है । प्रत्येक प्रश्न का उत्तर* ***120*** *शब्दों में लिखिए ।*

(v) ***खण्ड घ*** *में प्रश्न संख्या* ***35*** *मानचित्र आधारित है । यह प्रश्न* ***6*** *अंक का है, जो कि इतिहास से (****35(a) – 2*** *अंक) तथा भूगोल (****35(b) – 4*** *अंक) से संबंधित है ।*

(vi) *उत्तर संक्षिप्त तथा बिन्दुवार होने चाहिए और साथ ही उपर्युक्त शब्द सीमा का यथासंभव पालन कीजिए ।*

(vii) *प्रश्न-पत्र में समग्र पर कोई विकल्प नहीं है । तथापि, कुछ प्रश्नों में आंतरिक विकल्प दिए गए हैं । ऐसे प्रश्नों में से* ***केवल एक ही विकल्प का उत्तर*** *लिखिए ।*

(viii) ***मानचित्र*** *को अपनी उत्तर-पुस्तिका के साथ नत्थी कीजिए ।*

(ix) *इसके अतिरिक्त, आवश्यकतानुसार, प्रत्येक खण्ड और प्रश्न के साथ यथोचित निर्देश दिए गए हैं ।*

खण्ड क

1. निम्नलिखित में से सही सुमेलित विकल्प का चयन कीजिए : *1*

	स्तम्भ I (व्यक्ति की श्रेणी)		*स्तम्भ II (विकास के लक्ष्य)*
(A)	किसान जो खेती के लिए केवल वर्षा पर निर्भर हैं	—	काम करने के अधिक दिन तथा बेहतर मज़दूरी
(B)	भूमिहीन ग्रामीण मज़दूर	—	किसानों को उनकी उपज के लिए ज़्यादा समर्थन मूल्य
(C)	पंजाब के समृद्ध किसान	—	नियंत्रित वेतन
(D)	नर्मदा घाटी का एक आदिवासी	—	जीविका उपार्जन की पूर्ति

General Instructions :

Read the following instructions very carefully and strictly follow them :

(i) *Question paper comprises* ***four*** *Sections –* ***A, B, C*** *and* ***D****. There are* ***35*** *questions in the question paper.* ***All*** *questions are compulsory.*

(ii) ***Section A*** *– Question no.* ***1*** *to* ***20*** *are very short answer type questions, carrying* ***1*** *mark each.*

(iii) ***Section B*** *– Question no.* ***21*** *to* ***28*** *are short answer type questions, carrying* ***3*** *marks each. Answer to each question should not exceed* ***80*** *words.*

(iv) ***Section C*** *– Question no.* ***29*** *to* ***34*** *are long answer type questions, carrying* ***5*** *marks each. Answer to each question should not exceed* ***120*** *words.*

(v) ***Section D*** *– Question no.* ***35*** *is map based, carrying* ***6*** *marks with two parts,* ***35(a)*** *from History (****2*** *marks) and* ***35(b)*** *from Geography (****4*** *marks).*

(vi) *Answers should be brief and to the point; also the above word limit be adhered to as far as possible.*

(vii) *There is no overall choice in the question paper. However, an internal choice has been provided in few questions.* ***Only one of the choices*** *in such questions have to be attempted.*

(viii) *Attach* ***map*** *along with your answer-book.*

(ix) *In addition to this, separate instructions are given with each section and question, wherever necessary.*

SECTION A

1. Choose the correctly matched option from the following : *1*

	Column I (Category of Person)		*Column II (Development Goal)*
(A)	Farmers who depend only on rain for growing crops	—	More days of work and better wages
(B)	Landless rural labourers	—	Higher support prices for their crops
(C)	Prosperous farmers from Punjab	—	Regular wages
(D)	An Adivasi from Narmada Valley	—	To fulfil livelihood

2. 1917 में गुजरात के खेड़ा जिले में गाँधीजी ने सत्याग्रह का आयोजन क्यों किया ? प्रमुख कारण लिखिए । *1*

3. भारत में तृतीयक क्षेत्रक इतना महत्त्वपूर्ण क्यों हो रहा है ? प्रमुख कारण स्पष्ट कीजिए । *1*

अथवा

रोज़गार के संदर्भ में संगठित क्षेत्रक की प्रमुख सुविधा को स्पष्ट कीजिए । *1*

4. तालिका का अध्ययन कीजिए तथा नीचे दिए गए प्रश्न का उत्तर दीजिए :

हरियाणा, केरल और बिहार के कुछ तुलनात्मक आँकड़े

राज्य	शिशु मृत्यु दर प्रति 1,000 व्यक्ति (2016)	साक्षरता दर % (2011)	निवल उपस्थिति अनुपात (प्रति 100 व्यक्ति) उच्चतर स्तर (आयु 14 तथा 15 वर्ष) 2013 – 14
हरियाणा	33	82	61
केरल	10	94	83
बिहार	38	62	43

प्रश्न :

किस राज्य का उच्चतर स्तर पर निवल उपस्थिति का अनुपात सबसे कम है ? *1*

5. रिक्त स्थान की पूर्ति कीजिए : *1*

1871 के बाद दक्षिण-पूर्वी यूरोप में गंभीर राष्ट्रवादी तनाव का स्रोत _____ क्षेत्र था ।

6. उन्नीसवीं शताब्दी के आरम्भ में 'शम्सुल अख़बार' निम्नलिखित भाषाओं में से किसमें लिखा गया था ? *1*

(A) उर्दू

(B) फ़ारसी

(C) अरबी

(D) स्वाहिली

7. 868 ई. में छपी जापान की सबसे पुरानी पुस्तक निम्नलिखित में से कौन-सी थी ? *1*

(A) बाइबिल

(B) डायमंड सूत्र

(C) कोकोरो

(D) कोजिकी

2. Why did Gandhiji organize Satyagraha in the Kheda district of Gujarat in 1917 ? Give the main reason. *1*

3. Why is the tertiary sector becoming so important in India ? Explain the main reason. *1*

OR

Explain the main advantage of organised sector in respect of employment. *1*

4. Study the table and answer the question given below :

Some Comparative Data on Haryana, Kerala and Bihar

State	Infant Mortality Rate per 1,000 live births (2016)	Literacy Rate % (2011)	Net Attendance Ratio (per 100 persons) Secondary stage (age 14 and 15 years) 2013 – 14
Haryana	33	82	61
Kerala	10	94	83
Bihar	38	62	43

Question :

Which State has the lowest net attendance ratio at Secondary stage ? *1*

5. Fill in the blank : *1*

The most serious source of nationalist tension in South-eastern Europe after 1871 was the area called _____ .

6. In early nineteenth century 'Shamsul Akhbar' was written in which one of the following languages ? *1*

(A) Urdu
(B) Persian
(C) Arbi
(D) Swahili

7. Which one of the following was the oldest Japanese book printed in 868 AD ? *1*

(A) Bible
(B) Diamond Sutra
(C) Kokoro
(D) Kojiki

8. "भारतीय समाज में जाति प्रथा अभी भी प्रचलित है ।" इसे समाप्त करने के लिए कोई एक उपाय सुझाइए । *1*

अथवा

"भारत में कभी-कभी चुनाव जातियों पर ही निर्भर करते हैं ।" इस स्थिति से छुटकारा कैसे पाया जा सकता है ? *1*

9. श्रीलंका में निम्नलिखित में से कौन-सा बहुसंख्यक वर्ग है ? *1*

(A) तमिल

(B) ईसाई

(C) सिंहली

(D) मुस्लिम

10. सत्ता की साझेदारी क्यों आवश्यक है ? एक कारण स्पष्ट कीजिए । *1*

अथवा

एक लोकतांत्रिक देश के प्रशासन में विविध सामाजिक समूहों को हिस्सेदारी देने की आवश्यकता क्यों है ? कोई एक कारण लिखिए । *1*

11. बेल्जियम की 'सामुदायिक सरकार' में निम्नलिखित में से किसके मध्य सत्ता में साझेदारी है ? *1*

(A) विभिन्न सामाजिक समूहों के मध्य

(B) शासन के विभिन्न अंगों के मध्य

(C) केन्द्र और राज्य सरकार के मध्य

(D) राज्य सरकार और सामुदायिक सरकार के मध्य

12. रिक्त स्थान की पूर्ति कीजिए : *1*

कोयला और पेट्रोलियम ऊर्जा के _____ स्रोत हैं ।

13. मुद्रण युग से पूर्व भारत में पाण्डुलिपियाँ व्यापक उपयोग में क्यों नहीं थीं ? *1*

14. '*हिन्द स्वराज*' के लेखक कौन थे ? *1*

अथवा

'*आनन्दमठ*' उपन्यास के लेखक कौन थे ? *1*

15. निम्नलिखित में से सही सुमेलित जोड़े का चयन कीजिए : *1*

(A) कलोल तेल-क्षेत्र — गुजरात

(B) बॉक्साइट की खानें — महाराष्ट्र

(C) चन्द्रपुर तापीय ऊर्जा संयंत्र — ओडिशा

(D) मयूरभंज लोह अयस्क की खानें — झारखंड

8. "Caste system is still prevalant in the Indian society." Suggest any one measure to abolish it. *1*

OR

"Sometimes elections are all about caste in India." How can this situation be avoided ? *1*

9. Which of the following is the majority group in Sri Lanka ? *1*

(A) Tamils

(B) Christians

(C) Sinhalese

(D) Muslims

10. Why is power sharing desirable ? Explain one reason. *1*

OR

Why is there a need to give space to diverse social groups in the administration of a democratic country ? Give any one reason. *1*

11. Under which of the following is power shared in the 'Community Government' of Belgium ? *1*

(A) Different social groups

(B) Different organs of government

(C) Central and State government

(D) State government and Community government

12. Fill in the blank : *1*

Coal and Petroleum are _____ sources of energy.

13. Why were manuscripts not widely used in India before the age of print ? *1*

14. Who was the author of *'Hind Swaraj'* ? *1*

OR

Who was the author of the novel *'Anandmath'* ? *1*

15. Choose the correctly matched pair from the following : *1*

(A)	Kalol Oil-fields	—	Gujarat
(B)	Bauxite Mines	—	Maharashtra
(C)	Chandrapur Thermal Power Plant	—	Odisha
(D)	Mayurbhanj Iron Ore Mines	—	Jharkhand

16. नरोरा आण्विक ऊर्जा संयंत्र निम्नलिखित में से किस राज्य में स्थित है ? *1*

(A) कर्नाटक

(B) केरल

(C) तमिल नाडु

(D) उत्तर प्रदेश

17. उस समुद्री-पत्तन का नाम लिखिए जिसका विकास मुम्बई पत्तन के बढ़ते भार से छुटकारा पाने के लिए किया गया । *1*

अथवा

उस समुद्री-पत्तन का नाम लिखिए जिसका विकास कोलकाता पत्तन के बढ़ते भार से छुटकारा पाने के लिए किया गया । *1*

18. उपयुक्त सूचना से निम्नलिखित तालिका के रिक्त स्थानों को पूरा कीजिए : $\frac{1}{2}+\frac{1}{2}=1$

समाप्यता के आधार पर संसाधन

संसाधन	**उदाहरण / प्रकार**
(A)	सौर तथा पवन ऊर्जा
(B)	खनिज और जीवाश्म ईंधन

19. भारत में सीमांत कृषकों की आय में वृद्धि का कोई एक उपाय सुझाइए । *1*

20. निम्नलिखित में से किसे 1871 में जर्मनी का प्रथम सम्राट घोषित किया गया ? *1*

(A) विलियम प्रथम

(B) विलियम द्वितीय

(C) फ्रेडरीख विल्हेम प्रथम

(D) फ्रेडरीख विल्हेम चतुर्थ

खण्ड ख

21. भारत में केन्द्र और राज्यों के बीच सत्ता के बँटवारे की किन्हीं तीन विशेषताओं का वर्णन कीजिए । *1×3=3*

16. In which of the following States is Narora Nuclear Power Plant located ? *1*

(A) Karnataka

(B) Kerala

(C) Tamil Nadu

(D) Uttar Pradesh

17. Name the sea-port that was developed to relieve growing pressure on the Mumbai port. *1*

OR

Name the sea-port that was developed to relieve growing pressure on the Kolkata port. *1*

18. Fill in the blanks of the following table with suitable information : $\frac{1}{2}+\frac{1}{2}=1$

Resource on the basis of exhaustibility

Resource	**Examples/Type**
(A)	Solar and Wind energy
(B)	Mineral and Fossil fuels

19. Suggest any one way to increase the income of the marginal farmers in India. *1*

20. Who among the following was proclaimed as the first German Emperor in 1871 ? *1*

(A) William I

(B) William II

(C) Friedrich Wilhelm I

(D) Friedrich Wilhelm IV

SECTION B

21. Describe any three characteristics of distribution of power between the Centre and States in India. $1\times3=3$

22. भारत में महिलाओं के प्रति भेदभाव के तरीकों का वर्णन कीजिए । *3*

अथवा

आधुनिक भारत में जाति की संरचना और जाति व्यवस्था में आए बदलावों का वर्णन कीजिए । *3*

23. "असंगठित क्षेत्रक में श्रमिकों के संरक्षण और सहायता की आवश्यकता है ।" इस कथन का मूल्यांकन कीजिए । *3*

अथवा

"निजी क्षेत्रक की गतिविधियों का प्रमुख उद्देश्य लाभ अर्जित करना होता है ।" इस कथन का मूल्यांकन कीजिए । *3*

24. "भारतीय रेलवे देश की अर्थव्यवस्था के साथ-साथ उद्योग व कृषि के तीव्र गति से विकास के लिए उत्तरदायी है ।" उदाहरणों सहित कथन की पुष्टि कीजिए । *3*

25. उन्नीसवीं शताब्दी के दौरान अंतर्राष्ट्रीय अर्थशास्त्रियों द्वारा बताए गए तीन प्रकार के प्रवाहों को स्पष्ट कीजिए । *1×3=3*

अथवा

अठारहवीं शताब्दी के अंत में भारत के कपड़ा निर्यात में गिरावट क्यों नहीं आई ? स्पष्ट कीजिए । *3*

26. निम्नलिखित उद्धरण को पढ़िए और उसके नीचे दिए गए प्रश्नों का उत्तर दीजिए : *1+1+1=3*

स्रोत – बाग़ानों में स्वराज

महात्मा गाँधी के विचारों और स्वराज की अवधारणा के बारे में मज़दूरों की अपनी समझ थी । असम के बाग़ानी मज़दूरों के लिए आज़ादी का मतलब यह था कि वे उन चारदीवारियों से जब चाहे आ-जा सकते हैं जिनमें उनको बंद करके रखा गया था । उनके लिए आज़ादी का मतलब था कि वे अपने गाँवों से संपर्क रख पाएँगे । 1859 के इनलैंड इमिग्रेशन ऐक्ट के तहत बाग़ानों में काम करने वाले मज़दूरों को बिना इजाज़त बाग़ान से बाहर जाने की छूट नहीं होती थी, और यह इजाज़त उन्हें विरले ही कभी मिलती थी । जब उन्होंने असहयोग आंदोलन के बारे में सुना तो हज़ारों मज़दूर अपने अधिकारियों की अवहेलना करने लगे । उन्होंने बाग़ान छोड़ दिए और अपने घर को चल दिए । उनको लगता था कि अब गाँधी राज आ रहा है इसलिए अब तो हरेक को गाँव में ज़मीन मिल जाएगी । लेकिन वे अपनी मंज़िल पर नहीं पहुँच पाए । रेलवे और स्टीमरों की हड़ताल के कारण वे रास्ते में ही फँसे रह गए । उन्हें पुलिस ने पकड़ लिया और उनकी बुरी तरह पिटाई हुई ।

22. Describe the ways of discrimination faced by women in India. *3*

OR

Describe the changes in castes and caste system in modern India. *3*

23. "There is need for protection and support for the workers in the unorganised sector." Evaluate this statement. *3*

OR

"Activities in the private sector are guided by the main motive to earn profit." Evaluate this statement. *3*

24. "Railways in India bind the economic life of the country as well as accelerate the development of the industry and agriculture." Support the statement with examples. *3*

25. Explain the three types of movement or flows identified by the international economists in the nineteenth century. *1×3=3*

OR

Why did textile exports from India not decline in the late eighteenth century ? Explain. *3*

26. Read the extract given below and answer the questions that follows : *1+1+1=3*

Source – Swaraj in the Plantations

Workers too had their own understanding of Mahatma Gandhi and the notion of Swaraj. For plantation workers in Assam, freedom meant the right to move freely in and out of the confined space in which they were enclosed, and it meant retaining a link with the village from which they had come. Under the Inland Emigration Act of 1859, plantation workers were not permitted to leave the tea gardens without permission, and in fact they were rarely given such permission. When they heard of the Non-Cooperation Movement, thousands of workers defied the authorities, left the plantations and headed home. They believed that Gandhi Raj was coming and everyone would be given land in their own villages. They, however, never reached their destination. Stranded on the way by a railway and steamer strike, they were caught by the police and brutally beaten up.

(26.1) असम के बाग़ानी मज़दूरों के लिए 'स्वराज' की अवधारणा को स्पष्ट कीजिए ।

(26.2) बाग़ानी मज़दूरों की आज़ादी में बाधक के रूप में 1859 के इनलैंड इमिग्रेशन ऐक्ट को स्पष्ट कीजिए ।

(26.3) मज़दूरों के असहयोग आंदोलन में हिस्सा लेने के प्रमुख परिणाम को स्पष्ट कीजिए ।

27. औद्योगिक प्रदूषण किस प्रकार पर्यावरण को क्षति पहुँचाता है ? इसको रोकने के किन्हीं तीन उपायों को स्पष्ट कीजिए । *1+2=3*

28. समाज में संसाधनों के न्यायसंगत बँटवारे की महत्ता का वर्णन कीजिए । *3*

अथवा

मानव जीवन के लिए संसाधनों की आवश्यकता का वर्णन कीजिए । *3*

खण्ड ग

29. "लोकतांत्रिक व्यवस्था राजनीतिक समानता पर आधारित होती है ।" उदाहरणों सहित इस कथन की पुष्टि कीजिए । *5*

30. भारतीय अर्थव्यवस्था और रोज़गार में कृषि के योगदान का विश्लेषण कीजिए । *5*

31. भारत में आंतरिक लोकतंत्र की कमियों को दूर करने के किन्हीं पाँच उपायों का वर्णन कीजिए । *1×5=5*

32. "स्वयं सहायता समूह ग्रामीण क्षेत्रों के ग़रीबों को संगठित करने में मदद करते हैं ।" उदाहरणों सहित कथन की पुष्टि कीजिए । *5*

अथवा

"मुद्रा का इस्तेमाल हमारे दैनिक जीवन का बहुत बड़ा हिस्सा है ।" उदाहरणों सहित कथन की पुष्टि कीजिए । *5*

33. ऐसा क्यों कहा जाता है कि 1830 का दशक यूरोप में भारी कठिनाइयाँ लेकर आया ? कारणों को स्पष्ट कीजिए । *5*

अथवा

साम्राज्यवाद से जुड़कर राष्ट्रवाद किस प्रकार प्रथम विश्व युद्ध का कारण बना ? स्पष्ट कीजिए । *5*

(26.1) Explain the understanding of 'Swaraj' for plantation workers in Assam.

(26.2) Explain the Inland Emigration Act of 1859 as a barrier to freedom of plantation workers.

(26.3) Explain the main outcome of the participation of workers in the Non-Cooperation Movement.

27. How does industrial pollution harm the environment ? Explain any three measures to minimise industrial pollution. *1+2=3*

28. Describe the importance of an equitable distribution of resources in the society. *3*

OR

Describe the need of resources for human survival. *3*

SECTION C

29. "Democracy is based on political equality." Support the statement with examples. *5*

30. Analyse the contribution of agriculture in the Indian economy and employment. *5*

31. Describe any five measures to eradicate shortcomings of inner democracy in India. *1×5=5*

32. "Self Help Groups (SHGs) are the building blocks of organisation of the rural poor." Support the statement with examples. *5*

OR

"The use of money spans a very large part of our everyday life." Support the statement with examples. *5*

33. Why is it said that the 1830s were the years of great hardship in Europe ? Explain. *5*

OR

How did nationalism aligned with imperialism become the cause of the First World War ? Explain. *5*

34. निम्नलिखित स्रोतों को पढ़िए और उनके नीचे दिए गए प्रश्नों के उत्तर दीजिए : *5*

स्रोत A – विदेशी व्यापार और बाज़ारों का एकीकरण

व्यापार के खुलने से वस्तुओं का एक बाज़ार से दूसरे बाज़ार में आवागमन होता है । बाज़ार में वस्तुओं के विकल्प बढ़ जाते हैं । दो बाज़ारों में एक ही वस्तु का मूल्य एकसमान होने लगता है । अब दो देशों के उत्पादक एक-दूसरे से हजारों मील दूर होकर भी एक-दूसरे से प्रतिस्पर्धा कर सकते हैं । इस प्रकार, विदेशी व्यापार विभिन्न देशों के बाज़ारों को जोड़ने या एकीकरण में सहायक होता है ।

स्रोत B – वैश्वीकरण

वस्तुओं, सेवाओं, निवेशों और प्रौद्योगिकी के अतिरिक्त विभिन्न देशों को आपस में जोड़ने का एक और माध्यम हो सकता है । यह माध्यम है विभिन्न देशों के बीच लोगों का आवागमन । प्राय: लोग बेहतर आय, बेहतर रोज़गार एवं शिक्षा की तलाश में एक देश से दूसरे देश में आवागमन करते हैं । किन्तु, विगत कुछ दशकों में अनेक प्रतिबंधों के कारण विभिन्न देशों के बीच लोगों के आवागमन में अधिक वृद्धि नहीं हुई है ।

स्रोत C – विश्व व्यापार संगठन

यद्यपि विश्व व्यापार संगठन सभी देशों को मुक्त व्यापार की सुविधा देता है, परंतु व्यवहार में यह देखा गया है कि विकसित देशों ने अनुचित ढंग से व्यापार अवरोधकों को बरकरार रखा है । दूसरी ओर, विश्व व्यापार संगठन के नियमों ने विकासशील देशों के व्यापार अवरोधों को हटाने के लिए विवश किया है । इसका एक उदाहरण कृषि उत्पादों के व्यापार पर वर्तमान बहस है ।

(34.1) **स्रोत A – विदेशी व्यापार और बाज़ारों का एकीकरण**

विदेशी व्यापार बाज़ारों को कैसे एकीकृत करता है ?

(34.2) **स्रोत B – वैश्वीकरण**

वैश्वीकरण कैसे क्षेत्रों और महाद्वीपों में मानव गतिविधि का विस्तार कर रहा है ?

(34.3) **स्रोत C – विश्व व्यापार संगठन**

"विश्व व्यापार संगठन के कार्यों और विधियों ने मज़बूत बहस को जन्म दिया है ।" कथन पर अपने विचार स्पष्ट कीजिए ।

34. Read the following sources and answer the questions that follows : *5*

Source A – Foreign Trade and the Integration of Markets

With the opening of trade, goods travel from one market to another. Choice of goods in the markets rises. Prices of similar goods in the two markets tend to become equal. And, producers in the two countries now closely compete against each other even though they are separated by thousands of miles. Foreign trade thus results in connecting the markets or integration of markets in different countries.

Source B – Globalisation

Besides the movements of goods, services, investments and technology, there is one more way in which the countries can be connected. This is through the movement of people between countries. People usually move from one country to another in search of better income, better jobs or better education. In the past few decades, however, there has not been much increase in the movement of people between countries due to various restrictions.

Source C – World Trade Organisation

Though WTO is supposed to allow free trade for all, in practice, it is seen that the developed countries have unfairly retained trade barriers. On the other hand, WTO rules have forced the developing countries to remove trade barriers. An example of this is the current debate on trade in agricultural products.

(34.1) **Source A – Foreign Trade and the Integration of Markets**

How does foreign trade integrate markets ?

(34.2) **Source B – Globalisation**

How is globalisation expanding human activity across regions and continents ?

(34.3) **Source C – World Trade Organisation**

"The actions and methods of the WTO have evoked strong debate." Elucidate your views on the statement.

खण्ड घ

35. (a) दो स्थान 'A' और 'B' दिए गए **भारत** के राजनीतिक रेखा-मानचित्र (पृष्ठ 19 पर) में अंकित किए गए हैं । इन स्थानों को निम्नलिखित जानकारी की सहायता से पहचानिए और उनके सही नाम उनके निकट खींची गईं रेखाओं पर लिखिए : *1×2=2*

(A) वह स्थान जहाँ गाँधीजी ने नमक कानून तोड़ा ।

(B) वह स्थान जहाँ भारतीय राष्ट्रीय काँग्रेस का अधिवेशन हुआ ।

(b) इसी दिए गए **भारत** के राजनीतिक रेखा-मानचित्र में निम्नलिखित में से ***किन्हीं चार*** को उपयुक्त चिह्नों से दर्शाइए और उनके नाम लिखिए : *1×4=4*

(i) हीराकुड — बाँध

(ii) कानपुर — सूती वस्त्र उद्योग केन्द्र

(iii) काँडला — समुद्री पत्तन

(iv) सेलम — लोहा एवं इस्पात संयंत्र

(v) अमृतसर (राजा सांसी) — अन्तर्राष्ट्रीय हवाई पत्तन

(vi) हैदराबाद — सॉफ्टवेयर टेक्नोलॉजी पार्क

नोट : *निम्नलिखित प्रश्न केवल **दृष्टिबाधित परीक्षार्थियों** के लिए प्रश्न संख्या 35 के स्थान पर हैं । **किन्हीं छः** प्रश्नों के उत्तर लिखिए :*

(35.1) उस स्थान का नाम लिखिए जहाँ गाँधीजी ने नमक कानून तोड़ा ।

(35.2) गुजरात के उस स्थान का नाम लिखिए जहाँ किसानों ने 'सत्याग्रह' किया ।

(35.3) उस राज्य का नाम लिखिए जहाँ हीराकुड बाँध स्थित है ।

(35.4) उस राज्य का नाम लिखिए जहाँ मयूरभंज लौह अयस्क की खानें स्थित हैं ।

(35.5) मुम्बई हाई तेल क्षेत्र से संबंधित राज्य का नाम लिखिए ।

(35.6) उस राज्य का नाम लिखिए जहाँ सेलम लोहा एवं इस्पात संयंत्र स्थित है ।

(35.7) उस राज्य का नाम लिखिए जहाँ राजा सांसी हवाई पत्तन स्थित है ।

(35.8) पंजाब के उस स्थान का नाम लिखिए जहाँ सॉफ्टवेयर टेक्नोलॉजी पार्क स्थित है । *1×6=6*

SECTION D

35. (a) Two places 'A' and 'B' are marked on the given political outline map of **India** (on page 19). Identify these places with the help of the following information and write their correct names on the lines marked near them : *1×2=2*

(A) The place where Gandhiji violated the salt law.

(B) The place where the Indian National Congress Session was held.

(b) Locate and label ***any four*** of the following with appropriate symbols on the same given political outline map of **India** : *1×4=4*

(i) Hirakud — Dam

(ii) Kanpur — Coton Textile Industrial Centre

(iii) Kandla — Sea-port

(iv) Salem — Iron and Steel Plant

(v) Amritsar (Raja Sansi) — International Airport

(vi) Hyderabad — Software Technology Park

Note : *The following questions are for the* ***Visually Impaired Candidates*** *only, in lieu of Q. No. 35. Attempt* ***any six*** *questions :*

(35.1) Write the name of place where Gandhiji violated the salt law.

(35.2) Name the place of Gujarat where the peasants started 'Satyagraha'.

(35.3) Name the State where Hirakud Dam is located.

(35.4) Name the State where Mayurbhanj Iron Ore Mines are located.

(35.5) Name the related State to Mumbai High Oil-field.

(35.6) Name the State where Salem Iron and Steel Plant is located.

(35.7) Name the State where Raja Sansi Airport is located.

(35.8) Name the place in Punjab where a Software Technology Park is located. *1×6=6*

प्रश्न सं. 35 के लिए

For question no. 35

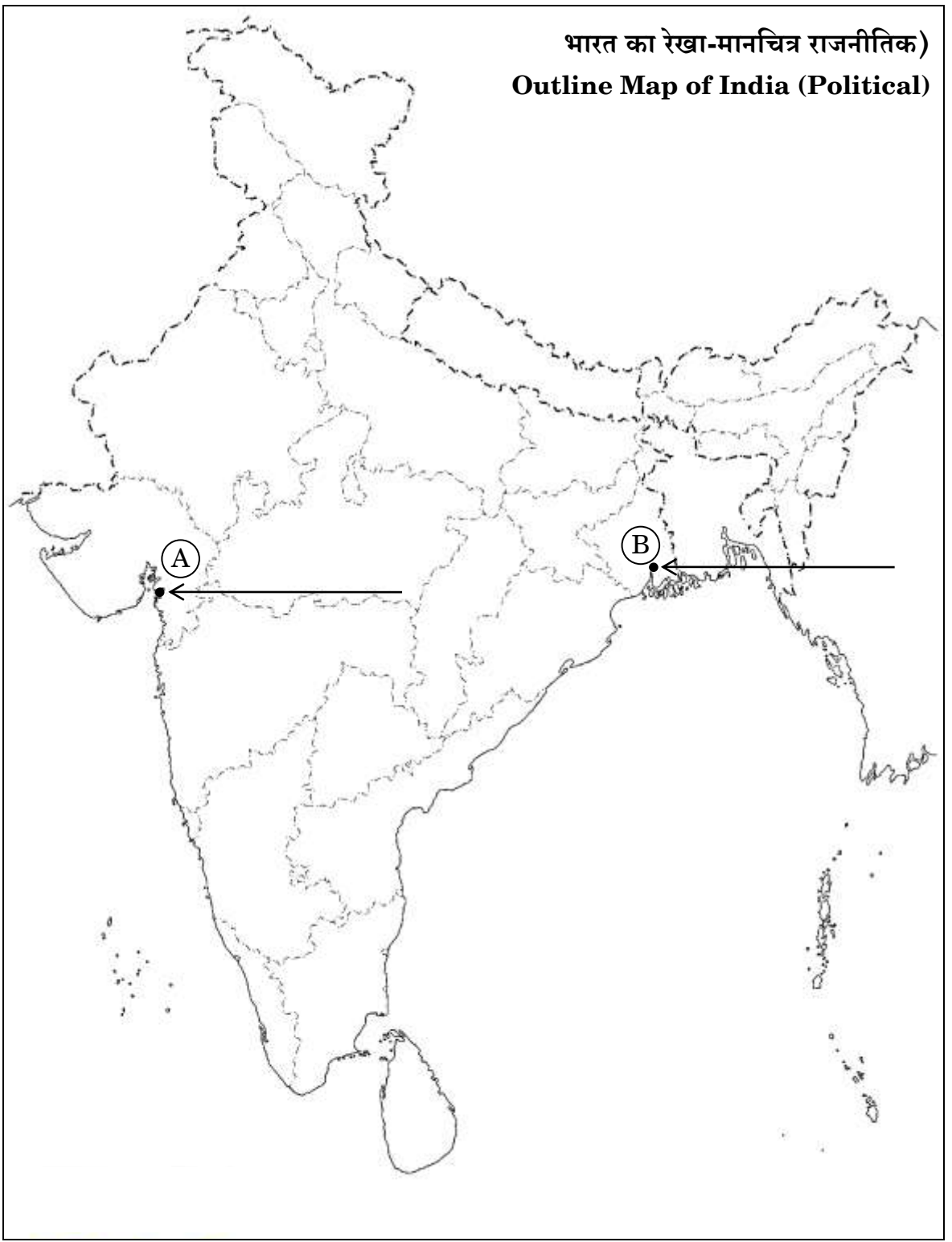

Series JBB/5 **SET-1**

कोड नं.
Code No. **32/5/1**

रोल नं.
Roll No.

परीक्षार्थी कोड को उत्तर-पुस्तिका के मुख-पृष्ठ पर अवश्य लिखें ।

Candidates must write the Code on the title page of the answer-book.

	नोट		NOTE
(I)	कृपया जाँच कर लें कि इस प्रश्न-पत्र में मुद्रित पृष्ठ **17 + 1** मानचित्र हैं ।	(I)	Please check that this question paper contains **17** printed pages **+ 1** Map.
(II)	प्रश्न-पत्र में दाहिने हाथ की ओर दिए गए कोड नम्बर को छात्र उत्तर-पुस्तिका के मुख-पृष्ठ पर लिखें ।	(II)	Code number given on the right hand side of the question paper should be written on the title page of the answer-book by the candidate.
(III)	कृपया जाँच कर लें कि इस प्रश्न-पत्र में **35** प्रश्न हैं ।	(III)	Please check that this question paper contains **35** questions.
(IV)	कृपया प्रश्न का उत्तर लिखना शुरू करने से पहले, उत्तर-पुस्तिका में प्रश्न का क्रमांक अवश्य लिखें ।	(IV)	Please write down the Serial Number of the question in the answer-book before attempting it.
(V)	इस प्रश्न-पत्र को पढ़ने के लिए 15 मिनट का समय दिया गया है । प्रश्न-पत्र का वितरण पूर्वाह्न में 10.15 बजे किया जाएगा । 10.15 बजे से 10.30 बजे तक छात्र केवल प्रश्न-पत्र को पढ़ेंगे और इस अवधि के दौरान वे उत्तर-पुस्तिका पर कोई उत्तर नहीं लिखेंगे ।	(V)	15 minute time has been allotted to read this question paper. The question paper will be distributed at 10.15 a.m. From 10.15 a.m. to 10.30 a.m., the students will read the question paper only and will not write any answer on the answer-book during this period.

सामाजिक विज्ञान

SOCIAL SCIENCE

निर्धारित समय : 3 घण्टे *अधिकतम अंक : 80*

Time allowed : 3 hours *Maximum Marks : 80*

सामान्य निर्देश :

निम्नलिखित निर्देशों को बहुत सावधानी से पढ़िए और उनका सख़्ती से पालन कीजिए :

(i) *प्रश्न–पत्र* ***चार*** *खण्डों में विभाजित किया गया है –* ***क, ख, ग*** *एवं* ***घ*** *। इस प्रश्न–पत्र में प्रश्नों की संख्या* ***35*** *है ।* ***सभी*** *प्रश्न अनिवार्य हैं ।*

(ii) ***खण्ड क*** *में प्रश्न संख्या* ***1*** *से* ***20*** *तक अति लघु-उत्तरीय प्रकार के प्रश्न हैं, प्रत्येक प्रश्न* ***1*** *अंक का है ।*

(iii) ***खण्ड ख*** *में प्रश्न संख्या* ***21*** *से* ***28*** *तक लघु-उत्तरीय प्रकार के प्रश्न हैं, प्रत्येक प्रश्न* ***3*** *अंक का है । प्रत्येक प्रश्न का उत्तर* ***80*** *शब्दों में लिखिए ।*

(iv) ***खण्ड ग*** *में प्रश्न संख्या* ***29*** *से* ***34*** *तक दीर्घ-उत्तरीय प्रकार के प्रश्न हैं, प्रत्येक प्रश्न* ***5*** *अंक का है । प्रत्येक प्रश्न का उत्तर* ***120*** *शब्दों में लिखिए ।*

(v) ***खण्ड घ*** *में प्रश्न संख्या* ***35*** *मानचित्र आधारित है । यह प्रश्न* ***6*** *अंक का है, जो कि इतिहास से (****35(a) – 2*** *अंक) तथा भूगोल (****35(b) – 4*** *अंक) से संबंधित है ।*

(vi) *उत्तर संक्षिप्त तथा बिन्दुवार होने चाहिए और साथ ही उपर्युक्त शब्द सीमा का यथासंभव पालन कीजिए ।*

(vii) *प्रश्न–पत्र में समग्र पर कोई विकल्प नहीं है । तथापि, कुछ प्रश्नों में आंतरिक विकल्प दिए गए हैं । ऐसे प्रश्नों में से* ***केवल एक ही विकल्प का उत्तर*** *लिखिए ।*

(viii) ***मानचित्र*** *को अपनी उत्तर–पुस्तिका के साथ नत्थी कीजिए ।*

(ix) *इसके अतिरिक्त, आवश्यकतानुसार, प्रत्येक खण्ड और प्रश्न के साथ यथोचित निर्देश दिए गए हैं ।*

खण्ड क

1. निम्नलिखित में से सही सुमेलित जोड़े का चयन कीजिए : *1*

(A) ऑटो वॉन बिस्मार्क — जर्मनी

(B) नेपोलियन — स्पेन

(C) ज्युसेपे गैरीबॉल्डी — फ्रांस

(D) बूर्बों राजा — इटली

General Instructions :

Read the following instructions very carefully and strictly follow them :

(i) *Question paper comprises* ***four*** *Sections –* ***A, B, C*** *and* ***D****. There are* ***35*** *questions in the question paper.* ***All*** *questions are compulsory.*

(ii) ***Section A*** *– Question no.* ***1*** *to* ***20*** *are very short answer type questions, carrying* ***1*** *mark each.*

(iii) ***Section B*** *– Question no.* ***21*** *to* ***28*** *are short answer type questions, carrying* ***3*** *marks each. Answer to each question should not exceed* ***80*** *words.*

(iv) ***Section C*** *– Question no.* ***29*** *to* ***34*** *are long answer type questions, carrying* ***5*** *marks each. Answer to each question should not exceed* ***120*** *words.*

(v) ***Section D*** *– Question no.* ***35*** *is map based, carrying* ***6*** *marks with two parts,* ***35(a)*** *from History (****2*** *marks) and* ***35(b)*** *from Geography (****4*** *marks).*

(vi) *Answers should be brief and to the point; also the above word limit be adhered to as far as possible.*

(vii) *There is no overall choice in the question paper. However, an internal choice has been provided in few questions.* ***Only one of the choices*** *in such questions have to be attempted.*

(viii) *Attach* ***map*** *along with your answer-book.*

(ix) *In addition to this, separate instructions are given with each section and question, wherever necessary.*

SECTION A

1. Choose the correctly matched pair from the following : *1*

(A) Otto Von Bismarck — Germany

(B) Napoleon — Spain

(C) Giuseppe Garibaldi — France

(D) Bourbon Kings — Italy

2. नीचे दिए गए विकल्पों में से सविनय अवज्ञा आंदोलन में औद्योगिक श्रमिकों की ग़ैर-भागीदारी के उचित कारण की पहचान कीजिए । *1*

(A) उद्योगपति काँग्रेस के करीब थे

(B) अंग्रेज़ों ने उन्हें अच्छा वेतन प्रस्तावित किया

(C) वे विदेशी सामान के बहिष्कार के प्रति अनिच्छुक थे

(D) समाजवाद का विकास

3. राजा राम मोहन राय द्वारा प्रकाशित किताब का नाम लिखिए । *1*

अथवा

'*अमर जीवन*' किताब के लेखक का नाम लिखिए । *1*

4. फ्रेड्रिक सॉरयू के चित्र 'विश्वव्यापी प्रजातांत्रिक और सामाजिक गणराज्यों का स्वप्न' में स्वतंत्रता की प्रतिमा के महत्त्व की परख कीजिए । *1*

5. सन् 1919 में गठित हुई 'खिलाफत समिति' के दो मुख्य नेताओं के नाम लिखिए । *1*

6. साइमन कमीशन भारत में क्यों आया था ? निम्नलिखित विकल्पों में से सही कारण की पहचान कीजिए । *1*

(A) अंग्रेज़ों के विरुद्ध शहरों में अभियान को नियंत्रित करने के लिए

(B) अंग्रेज़ों के कामकाज पर ध्यान देने के लिए

(C) भारत में नमक कानून को आरंभ करने के लिए

(D) भारत में संवैधानिक व्यवस्था की कार्यशैली में परिवर्तन के सुझाव देने के लिए

7. प्रिंटिंग प्रेस का आविष्कार किसने किया था ? *1*

अथवा

तेरहवीं शताब्दी के दौरान, इटली में वुडब्लॉक वाली छपाई की तकनीक का ज्ञान कौन लाया था ? *1*

8. निम्नलिखित में से कौन-सा एक निजी क्षेत्रक का उद्योग है ? *1*

(A) बी.एच.ई.एल. (BHEL)

(B) टिस्को (TISCO)

(C) ओ.आई.एल. (OIL)

(D) सेल (SAIL)

9. लेटराइट मृदा में कृषियोग्य मुख्य व्यावसायिक फ़सल का एक उदाहरण लिखिए । *1*

अथवा

सामुदायिक स्वामित्व वाले संसाधनों का कोई एक उदाहरण लिखिए । *1*

2. Identify the appropriate reason from the following options, for the non-participation of industrial workers in the Civil Disobedience Movement. *1*

(A) Industrialists were close to the Congress

(B) British offered them good salaries

(C) They were reluctant towards the boycott of foreign goods

(D) Growth of Socialism

3. Name the book published by Raja Ram Mohan Roy. *1*

OR

Name the author of *'Amar Jiban'*. *1*

4. Examine the significance of the Statue of Liberty in Frédéric Sorrieu's paintings, 'The Dream of Worldwide Democratic and Social Republics'. *1*

5. Name the two main leaders of 'Khilafat Committee' formed in the year 1919. *1*

6. Why did the Simon Commission come to India ? Identify the correct reason from the following options. *1*

(A) To control the campaign against the British in cities

(B) To look into the functioning of the British

(C) To initiate salt law in India

(D) To suggest changes in the functioning of the constitutional system in India

7. Who invented the Printing Press ? *1*

OR

Who brought the knowledge of woodblock printing technique to Italy during the 13th century ? *1*

8. Which one of the following is a private sector industry ? *1*

(A) BHEL

(B) TISCO

(C) OIL

(D) SAIL

9. Give one example of the main commercial crop cultivable in laterite soil. *1*

OR

Give one example of the Community Owned Resources. *1*

10. निम्नलिखित तालिका को A और B के लिए सही जानकारी के साथ पूरा कीजिए : *1*

गन्ने की फ़सल	अपेक्षित वार्षिक वर्षा	जलवायु	इसकी वृद्धि के लिए अपेक्षित तापमान (डिग्री में)
	A – ?	उष्ण और आर्द्र	B – ?

11. भारतीय रेल के माध्यम से तीर्थ पर्यटन को बढ़ाने का कोई एक तरीका सुझाइए । *1*

12. भारत में हाथ से बुनी खादी को बढ़ावा देने का कोई एक उपाय सुझाइए । *1*

13. निम्नलिखित कथन को सही कर, दुबारा लिखिए : *1*

बहुजन समाज पार्टी (बी.एस.पी.) का गठन मायावती के नेतृत्व में हुआ ।

14. तानाशाही शासन में आर्थिक विकास का कोई एक उदाहरण लिखिए । *1*

15. रिक्त स्थान की पूर्ति कीजिए : *1*

आधुनिक भारत में जाति की संरचना और जाति व्यवस्था में भारी बदलाव आया है क्योंकि _____ ।

अथवा

भारतीय संविधान सभी नागरिकों और समुदायों को किसी भी धर्म का पालन करने और प्रचार करने की आज़ादी देता है क्योंकि _____ ।

16. भारत में स्थानीय प्रशासन में महिलाओं को कितना प्रतिशत आरक्षण दिया जाता है ? *1*

अथवा

भारत में प्रत्येक राज्य में पंचायत और नगरपालिका चुनाव कराने के लिए कौन-सी संस्था बनाई गई है ? *1*

17. रिक्त स्थान की पूर्ति कीजिए : *1*

भारत में मानव विकास सूचकांक (एच.डी.आई.) का स्तर _____ के माध्यम से सुधारा जा सकता है ।

10. Complete the following table with correct information for A and B : *1*

Sugarcane Crop	Annual Rainfall required	Climate	Temperature required for its growth (in degrees)
	A – ?	Hot and Humid	B – ?

11. Suggest any one way to enhance pilgrimage tourism through Indian Railways. *1*

12. Suggest any one measure to promote handspun khadi in India. *1*

13. Correct the following statement and rewrite it : *1*

Bahujan Samaj Party (BSP) was formed under the leadership of Mayawati.

14. Give any one example of economic development in dictatorial regimes. *1*

15. Fill in the blank : *1*

Castes and Caste system in modern India have undergone a great change because _____ .

OR

The Indian Constitution provides to all individuals and communities freedom to profess, practise and propagate any religion because _____ .

16. What percentage of reservation is given to women in local administration in India ? *1*

OR

Which institution has been created in each State of India to conduct Panchayat and Municipal elections ? *1*

17. Fill in the blank : *1*

Human Development Index (HDI) level in India can be improved through _____ .

18. भारत में वैश्वीकरण के कारकों के संबंध में सही कथन का चयन कीजिए : *1*

I. परिवहन प्रौद्योगिकी में सुधार ।

II. विदेशी व्यापार और विदेशी निवेश का उदारीकरण ।

III. विकसित देशों की तुलना में भारत के प्रति विश्व व्यापार संगठन के अनुकूल नियम ।

नीचे दिए गए कोड में से सही विकल्प का चयन कीजिए :

(A) केवल I और II

(B) केवल I और III

(C) केवल II और III

(D) केवल III

19. नीचे दो कथन दिए गए हैं जिन्हें दृढ़कथन (A) और कारण (R) के रूप में चिह्नित किया गया है । कथनों को पढ़िए और सही विकल्प का चयन कीजिए । *1*

दृढ़कथन (A) : भारत में सरकार किसानों से उचित मूल्य पर गेहूँ और चावल खरीदती है ।

कारण (R) : सार्वजनिक क्षेत्रक आर्थिक विकास में योगदान देता है ।

विकल्प :

(A) (A) और (R) दोनों सही हैं और (R), (A) की सही व्याख्या है ।

(B) (A) और (R) दोनों सही हैं, परन्तु (R), (A) की सही व्याख्या नहीं है ।

(C) (A) सही है, परन्तु (R) ग़लत है ।

(D) (A) ग़लत है, परन्तु (R) सही है ।

20. कृष्णा निकट के खेत में कृषि मज़दूर के रूप में बहुत कम मज़दूरी पर काम करती है । अचानक बीमार पड़ने पर या परिवार में किसी समारोह पर खर्च करने के लिए भी उसे कर्ज लेना पड़ता है । भूस्वामी उसे 5 प्रतिशत मासिक ब्याज दर पर ऋण देता है । वर्तमान में उसे भूस्वामी के ₹ 5,000 देने हैं ।

ऊपर दी गई ऋण व्यवस्था का विश्लेषण कीजिए । *1*

18. Choose the correct statement about factors regarding globalization in India : *1*

I. Improvement in transportation technology.

II. Liberalization of foreign trade and foreign investment.

III. Favourable rules of WTO towards India in comparison to developed countries.

Choose the correct options from the codes given below :

(A) Only I and II

(B) Only I and III

(C) Only II and III

(D) Only III

19. Given below are two statements marked as Assertion (A) and Reason (R). Read the statements and choose the correct option. *1*

Assertion (A) : The Government of India buys wheat and rice from farmers at fair price.

Reason (R) : Public sector contributes to the economic development.

Options :

(A) Both (A) and (R) are true and (R) is the correct explanation of (A).

(B) Both (A) and (R) are true, but (R) is not the correct explanation of (A).

(C) (A) is true, but (R) is false.

(D) (A) is false, but (R) is true.

20. Krishna is working in a neighboring field with very less wages. Expenses on sudden illnesses or functions in the family are also met through loans. The landowner charges an interest rate of 5 percent per month. At present she owes the landowner ₹ 5,000.

Analyse the credit arrangements given above. *1*

खण्ड ख

21. यूरोप में उन्नीसवीं सदी के शुरुआती दशकों में राष्ट्रीय एकता से संबंधित विचारों को उदारवाद की विचारधारा से किस प्रकार करीब से जोड़ा गया ? स्पष्ट कीजिए । *3*

22. नीचे दिए गए उद्धरण को पढ़िए और उसके नीचे दिए गए प्रश्नों का उत्तर दीजिए : *1+2=3*

उन्नीसवीं सदी की शुरुआत से ही धार्मिक मसलों को लेकर बहसों का बाज़ार गर्म था । अलग-अलग समूह औपनिवेशिक समाज में हो रहे बदलावों से जूझते हुए, धर्म की अपनी-अपनी व्याख्या पेश कर रहे थे । कुछ तो मौजूदा रीति-रिवाजों की आलोचना करते हुए उनमें सुधार चाहते थे, जबकि कुछ अन्य समाज-सुधारकों के तर्कों के ख़िलाफ़ खड़े थे । ये सारे वाद-विवाद प्रिंट में, सरेआम पब्लिक में हुए । छपी हुई पुस्तिकाओं और अख़बारों ने न केवल नए विचारों का प्रचार-प्रसार किया, बल्कि उन्होंने बहस की शक्ल भी तय की । इन बहसों में व्यापक जन-समुदाय भी हिस्सा ले सकता था, अपने मत ज़ाहिर कर सकता था । इस तरह के मत-मतांतर से नए विचार उभरे । यह वह समय था जब समाज और धर्म-सुधारकों तथा हिन्दू रूढ़िवादियों के बीच विधवा-दाह, एकेश्वरवाद, ब्राह्मण पुजारीवर्ग और मूर्ति-पूजा जैसे मुद्दों को लेकर तेज़ बहस ठनी हुई थी । बंगाल में जैसे-जैसे बहस चली, लगातार बढ़ती तादाद में पुस्तिकाओं और अख़बारों के ज़रिए तरह-तरह के तर्क समाज के बीच आने लगे । ज़्यादा से ज़्यादा लोगों तक पहुँचने के ख़याल से इन्हें आम बोलचाल की भाषा में छापा गया ।

(22.1) धार्मिक मसलों पर हुई बहस के किसी एक मुद्दे का विश्लेषण कीजिए ।

(22.2) इन बहसों में प्रिंट मीडिया की भूमिका की परख कीजिए ।

23. "खनिज हमारे जीवन के अपरिहार्य भाग हैं ।" इस कथन की उदाहरणों सहित पुष्टि कीजिए । *3*

अथवा

"खनिज अनेक रूपों में पाए जाते हैं ।" इस कथन की उदाहरणों सहित पुष्टि कीजिए । *3*

24. भारतीय सरकार द्वारा कृषि के क्षेत्र में उठाए गए किन्हीं तीन संस्थागत सुधारों का वर्णन कीजिए । *1×3=3*

25. भारत में पंचायती राज व्यवस्था की प्रकृति का वर्णन कीजिए । *3*

SECTION B

21. How were the ideas of national unity in early nineteenth century Europe closely allied to the ideology of liberalism ? Explain. *3*

22. Read the extract given below and answer the questions that follow : *1+2=3*

From the early nineteenth century, there were intense debates around religious issues. Different groups confronted the changes happening within colonial society in different ways, and offered a variety of new interpretations of the beliefs of different religions. Some criticised existing practices and campaigned for reform, while others countered the arguments of reformers. These debates were carried out in public and in print. Printed tracts and newspapers not only spread the new ideas, but they shaped the nature of the debate. A wider public could now participate in these public discussions and express their views. New ideas emerged through these clashes of opinions. This was a time of intense controversies between social and religious reformers and the Hindu orthodoxy over matters like widow immolation, monotheism, Brahmanical priesthood and idolatry. In Bengal, as the debate developed, tracts and newspapers proliferated, circulating a variety of arguments. To reach a wider audience, the ideas were printed in the everyday, spoken language of ordinary people.

(22.1) Analyse any one issue of intense debate around religious issues.

(22.2) Examine the role of print media in these debates.

23. "Minerals are an indispensable part of our lives." Support this statement with examples. *3*

OR

"Minerals occur in various forms." Support this statement with examples. *3*

24. Describe any three institutional reforms taken by the Indian Government in the field of agriculture. *1×3=3*

25. Describe the nature of the Panchayati Raj system in India. *3*

26. विविधताओं को समायोजित करने में बेल्जियम के मॉडल के तत्त्वों का वर्णन कीजिए । *3*

अथवा

सत्ता की साझेदारी में क्षैतिज प्रचलित स्वरूप का वर्णन कीजिए । *3*

27. माँग जमाएँ किस प्रकार मुद्रा के महत्त्वपूर्ण लक्षणों को समाहित किए हुए हैं ? स्पष्ट कीजिए । *3*

अथवा

उधारदाता उधार देते समय समर्थक ऋणाधार की माँग क्यों करते हैं ? स्पष्ट कीजिए । *3*

28. कृषि के क्षेत्र में अल्प बेरोज़गारी को कम करने के कोई तीन उपाय सुझाइए । *1×3=3*

खण्ड ग

29. द्वितीय विश्व युद्धोत्तर बंदोबस्त में ब्रेटन वुड्स संस्थानों की भूमिका को स्पष्ट कीजिए । *5*

अथवा

उन तरीकों की व्याख्या कीजिए जिनके द्वारा ब्रिटिश निर्माताओं ने सम्पूर्ण भारतीय बाज़ार पर कब्जा करने के प्रयास किए । *5*

30. भारतीय रेल जाल के वितरण प्रतिरूप को प्रभावित करने वाले भू-आकृतिक और आर्थिक कारकों का वर्णन कीजिए । *5*

अथवा

सड़क परिवहन की बढ़ती महत्ता का वर्णन कीजिए । *5*

31. 'राजनीतिक दल' शब्द को परिभाषित कीजिए । भारत में राजनीतिक दलों की आवश्यकता को उदाहरणों के साथ स्पष्ट कीजिए । *1+4=5*

32. "लोकतंत्र नागरिकों की गरिमा और आज़ादी को बढ़ावा देता है ।" कथन की परख कीजिए । *5*

अथवा

"लोकतंत्र बेहतर परिणाम देने के लिए सबसे उपयुक्त है ।" कथन की परख कीजिए । *5*

33. "पैसा उन सभी वस्तुओं और सेवाओं को नहीं खरीद सकता है जो बेहतर जीवन के लिए आवश्यक हैं ।" कथन की व्याख्या कीजिए । *5*

26. Describe the elements of Belgian model for accommodating diversities. *3*

OR

Describe the horizontal power sharing arrangements. *3*

27. How do demand deposits have the essential features of money ? Explain. *3*

OR

Why do lenders ask for collateral while lending ? Explain. *3*

28. Suggest any three measures through which underemployment in agriculture sector can be minimised. *1×3=3*

SECTION C

29. Explain the role of Bretton Woods institutions in post-Second World War settlement. *5*

OR

Explain the ways through which British manufacturers attempted to take over the Indian market. *5*

30. Describe the physical and economic factors that influenced the distribution pattern of the Indian Railways network. *5*

OR

Describe the growing importance of road transport. *5*

31. Define the term 'Political Party'. Explain with examples, the need of political parties in India. *1+4=5*

32. "Democracy promotes dignity and freedom of the people." Examine the statement. *5*

OR

"Democracy is best suited to produce better results." Examine the statement. *5*

33. "Money cannot buy all the goods and services that you may need to live well." Explain the statement. *5*

34. नीचे दिए गए स्रोतों को पढ़िए और उनसे संबंधित प्रश्नों के उत्तर लिखिए : *1+2+2=5*

स्रोत A – वैश्वीकरण और भारतीय अर्थव्यवस्था

आज के विश्व में, उपभोक्ता के रूप में हम में से कुछ के सामने वस्तुओं और सेवाओं के विस्तृत विकल्प हैं । विश्व के शीर्षस्थ विनिर्माताओं द्वारा निर्मित डिजिटल कैमरे, मोबाइल फ़ोन और टेलीविज़न के नवीनतम मॉडल हमारे लिए सुलभ हैं । हमेशा भारत की सड़कों पर गाड़ियों के नए मॉडल देखे जा सकते हैं ।

स्रोत B – विदेशी व्यापार और बाज़ारों का एकीकरण

विदेशी व्यापार घरेलू बाज़ारों अर्थात् अपने देश के बाज़ारों से बाहर के बाज़ारों में पहुँचने के लिए उत्पादकों को एक अवसर प्रदान करता है । उत्पादक केवल अपने देश के बाज़ारों में ही अपने उत्पाद नहीं बेच सकते हैं, बल्कि विश्व के अन्य देशों के बाज़ारों में भी प्रतिस्पर्धा कर सकते हैं । इसी प्रकार, दूसरे देशों में उत्पादित वस्तुओं के आयात से खरीददारों के समक्ष उन वस्तुओं के घरेलू उत्पादन के अन्य विकल्पों का विस्तार होता है ।

स्रोत C – न्यायसंगत वैश्वीकरण के लिए संघर्ष

विगत कुछ वर्षों में, बड़े अभियानों और जनसंगठनों के प्रतिनिधियों ने विश्व व्यापार संगठन के व्यापार और निवेश से संबंधित महत्त्वपूर्ण निर्णयों को प्रभावित किया है । यह प्रदर्शित करता है कि जनता भी न्यायसंगत वैश्वीकरण के संघर्ष में महत्त्वपूर्ण भूमिका निभा सकती है ।

(34.1) **स्रोत A – वैश्वीकरण और भारतीय अर्थव्यवस्था**

वैश्वीकरण का प्रभाव उपभोक्ताओं पर कैसे दिखाई पड़ता है ?

(34.2) **स्रोत B – विदेशी व्यापार और बाज़ारों का एकीकरण**

विदेशी व्यापार बाज़ारों को किस प्रकार एकीकृत करता है ? स्पष्ट कीजिए ।

(34.3) **स्रोत C – न्यायसंगत वैश्वीकरण के लिए संघर्ष**

न्यायसंगत वैश्वीकरण के संघर्ष में लोग कैसे महत्त्वपूर्ण भूमिका निभाते हैं ? स्पष्ट कीजिए ।

34. Read the sources given below and answer the questions related to them : *1+2+2=5*

Source A – Globalisation and the Indian economy

As consumers in today's world, some of us have a wide choice of goods and services before us. The latest models of digital cameras, mobile phones and televisions made by the leading manufacturers of the world are within our reach. Every season, new models of automobiles can be seen on Indian roads.

Source B – Foreign trade and integration of markets

Foreign trade creates an opportunity for the producers to reach beyond the domestic markets, i.e., markets of their own countries. Producers can sell their produce not only in markets located within the country but can also compete in markets located in other countries of the world. Similarly, for the buyers, import of goods produced in another country is one way of expanding the choice of goods beyond what is domestically produced.

Source C – The struggle for fair globalisation

In the past few years, massive campaigns and representation by people's organisations have influenced important decisions relating to trade and investments at the WTO. This has demonstrated that people also can play an important role in the struggle for fair globalisation.

(34.1) **Source A – Globalisation and the Indian economy**

How is the impact of globalisation visible on consumers ?

(34.2) **Source B – Foreign trade and integration of markets**

How does foreign trade integrate the markets ? Explain.

(34.3) **Source C – The struggle for fair globalisation**

How do people play an important role in the struggle for fair globalisation ? Explain.

खण्ड घ

35. (a) दो स्थान 'A' और 'B' दिए गए **भारत** के राजनीतिक रेखा-मानचित्र (पृष्ठ 19 पर) में अंकित किए गए हैं । इन स्थानों को निम्नलिखित जानकारी की सहायता से पहचानिए और उनके सही नाम उनके निकट खींची गईं रेखाओं पर लिखिए : *1×2=2*

(A) वह स्थान जहाँ भारतीय राष्ट्रीय काँग्रेस का 1927 में अधिवेशन हुआ था ।

(B) वह स्थान जहाँ असहयोग आंदोलन को हिंसा के कारण बीच में रोकना पड़ा ।

(b) इसी दिए गए **भारत** के राजनीतिक रेखा-मानचित्र में निम्नलिखित में से ***किन्हीं चार*** को उपयुक्त चिह्नों से दर्शाइए और उनके नाम लिखिए : *1×4=4*

(i) हल्दिया — समुद्री पत्तन

(ii) पुणे — सॉफ्टवेयर टेक्नोलॉजी पार्क

(iii) भिलाई — लोहा एवं इस्पात संयंत्र

(iv) काकरापारा — आण्विक ऊर्जा संयंत्र

(v) हीराकुड — बाँध

(vi) इंदिरा गाँधी हवाई पत्तन — अन्तर्राष्ट्रीय हवाई पत्तन

नोट : *निम्नलिखित प्रश्न केवल **दृष्टिबाधित परीक्षार्थियों** के लिए प्रश्न संख्या 35 के स्थान पर हैं । **किन्हीं छः** प्रश्नों के उत्तर लिखिए :*

(35.1) उस राज्य का नाम लिखिए जहाँ नील की खेती करने वाले किसानों ने सत्याग्रह किया ।

(35.2) उस राज्य का नाम लिखिए जहाँ असहयोग आंदोलन को हिंसा के कारण बीच में रोकना पड़ा ।

(35.3) उस स्थान का नाम लिखिए जहाँ भारतीय राष्ट्रीय काँग्रेस का 1927 में अधिवेशन हुआ ।

(35.4) उस राज्य का नाम लिखिए जहाँ हल्दिया समुद्री पत्तन स्थित है ।

(35.5) उस राज्य का नाम लिखिए जहाँ पुणे सॉफ्टवेयर टेक्नोलॉजी पार्क स्थित है ।

(35.6) उस राज्य का नाम लिखिए जहाँ काकरापारा आण्विक ऊर्जा संयंत्र स्थित है ।

(35.7) उस राज्य का नाम लिखिए जहाँ हीराकुड बाँध स्थित है ।

(35.8) भारत के सबसे उत्तरी अन्तर्राष्ट्रीय हवाई पत्तन का नाम लिखिए । *1×6=6*

SECTION D

35. (a) Two places 'A' and 'B' are marked on the given political outline map of **India** (on page 19). Identify these places with the help of the following information and write their correct names on the lines marked near them : *1×2=2*

(A) The place where the Indian National Congress session was held in 1927.

(B) The place where the Non-Cooperation Movement ended abruptly due to violence.

(b) Locate and label ***any four*** of the following with appropriate symbols on the same given political outline map of **India** : *1×4=4*

(i) Haldia — Sea-port

(ii) Pune — Software Technology Park

(iii) Bhilai — Iron and Steel Plant

(iv) Kakrapara — Nuclear Power Plant

(v) Hirakud — Dam

(vi) Indira Gandhi Airport — International Airport

Note : *The following questions are for the* ***Visually Impaired Candidates*** *only, in lieu of Q. No. 35. Attempt* ***any six*** *questions :*

(35.1) Name the State where the Indigo planters organized Satyagraha.

(35.2) Name the State where the Non-Cooperation Movement ended abruptly due to violence.

(35.3) Name the place where the Indian National Congress session was held in 1927.

(35.4) Name the State where Haldia sea-port is located.

(35.5) Name the State where Pune Software Technology Park is located.

(35.6) Name the State where Kakrapara Nuclear Power Plant is located.

(35.7) Name the State where Hirakud Dam is located.

(35.8) Name the northernmost International Airport of India. *1×6=6*

प्रश्न सं. 35 के लिए

For question no. 35

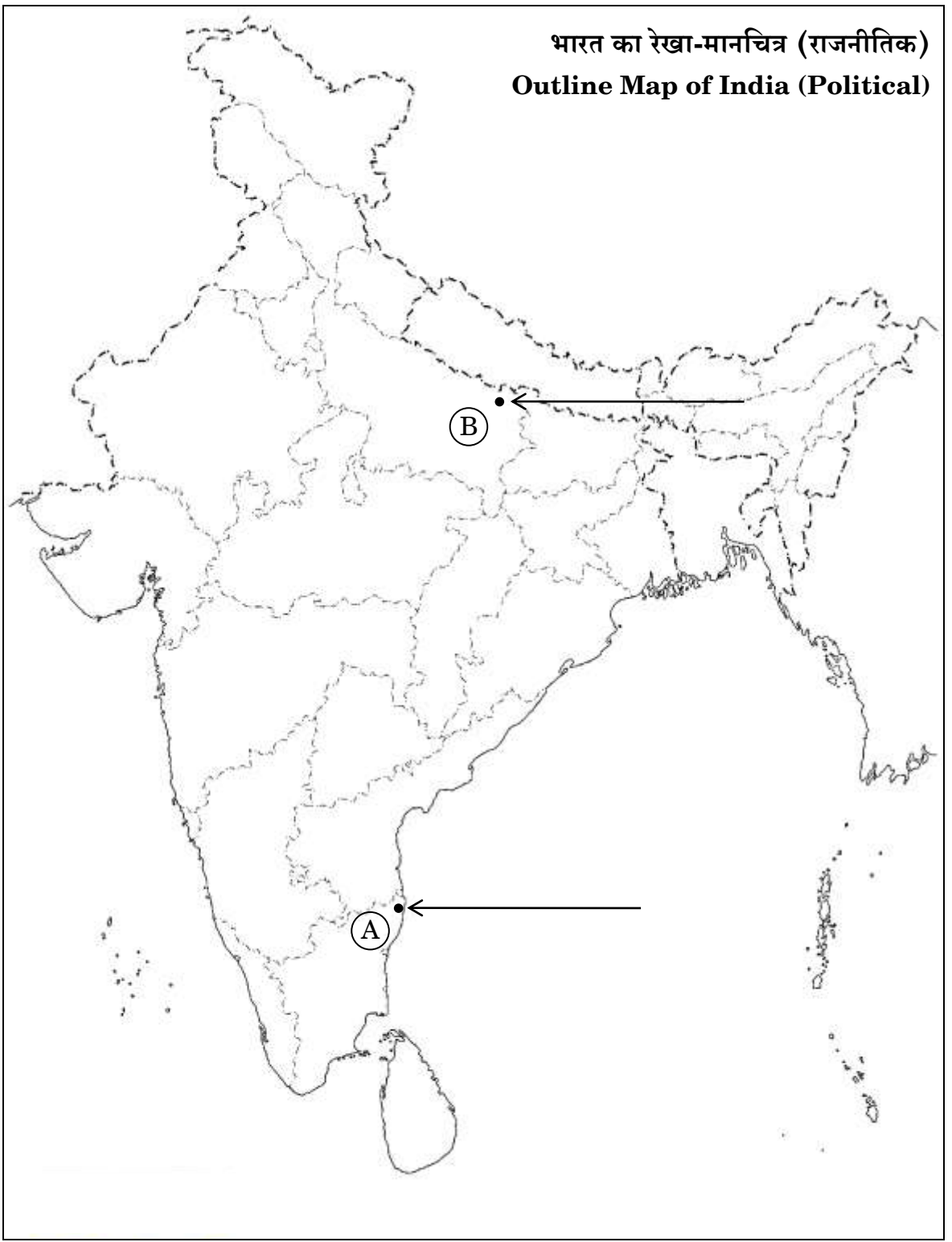

Series JBB/5 **SET-2**

कोड नं.
Code No. **32/5/2**

रोल नं.
Roll No.

परीक्षार्थी कोड को उत्तर-पुस्तिका के मुख-पृष्ठ पर अवश्य लिखें ।

Candidates must write the Code on the title page of the answer-book.

	नोट		NOTE
(I)	कृपया जाँच कर लें कि इस प्रश्न-पत्र में मुद्रित पृष्ठ **17 + 1** मानचित्र हैं ।	(I)	Please check that this question paper contains **17** printed pages **+ 1** Map.
(II)	प्रश्न-पत्र में दाहिने हाथ की ओर दिए गए कोड नम्बर को छात्र उत्तर-पुस्तिका के मुख-पृष्ठ पर लिखें ।	(II)	Code number given on the right hand side of the question paper should be written on the title page of the answer-book by the candidate.
(III)	कृपया जाँच कर लें कि इस प्रश्न-पत्र में **35** प्रश्न हैं ।	(III)	Please check that this question paper contains **35** questions.
(IV)	कृपया प्रश्न का उत्तर लिखना शुरू करने से पहले, उत्तर-पुस्तिका में प्रश्न का क्रमांक अवश्य लिखें ।	(IV)	Please write down the Serial Number of the question in the answer-book before attempting it.
(V)	इस प्रश्न-पत्र को पढ़ने के लिए 15 मिनट का समय दिया गया है । प्रश्न-पत्र का वितरण पूर्वाह्न में 10.15 बजे किया जाएगा । 10.15 बजे से 10.30 बजे तक छात्र केवल प्रश्न-पत्र को पढ़ेंगे और इस अवधि के दौरान वे उत्तर-पुस्तिका पर कोई उत्तर नहीं लिखेंगे ।	(V)	15 minute time has been allotted to read this question paper. The question paper will be distributed at 10.15 a.m. From 10.15 a.m. to 10.30 a.m., the students will read the question paper only and will not write any answer on the answer-book during this period.

सामाजिक विज्ञान

SOCIAL SCIENCE

निर्धारित समय : 3 घण्टे *अधिकतम अंक : 80*

Time allowed : 3 hours *Maximum Marks : 80*

सामान्य निर्देश :

निम्नलिखित निर्देशों को बहुत सावधानी से पढ़िए और उनका सख़्ती से पालन कीजिए :

(i) *प्रश्न–पत्र* ***चार*** *खण्डों में विभाजित किया गया है –* ***क, ख, ग*** *एवं* ***घ*** *। इस प्रश्न–पत्र में प्रश्नों की संख्या* ***35*** *है ।* ***सभी*** *प्रश्न अनिवार्य हैं ।*

(ii) ***खण्ड क*** *में प्रश्न संख्या* ***1*** *से* ***20*** *तक अति लघु-उत्तरीय प्रकार के प्रश्न हैं, प्रत्येक प्रश्न* ***1*** *अंक का है ।*

(iii) ***खण्ड ख*** *में प्रश्न संख्या* ***21*** *से* ***28*** *तक लघु-उत्तरीय प्रकार के प्रश्न हैं, प्रत्येक प्रश्न* ***3*** *अंक का है । प्रत्येक प्रश्न का उत्तर* ***80*** *शब्दों में लिखिए ।*

(iv) ***खण्ड ग*** *में प्रश्न संख्या* ***29*** *से* ***34*** *तक दीर्घ-उत्तरीय प्रकार के प्रश्न हैं, प्रत्येक प्रश्न* ***5*** *अंक का है । प्रत्येक प्रश्न का उत्तर* ***120*** *शब्दों में लिखिए ।*

(v) ***खण्ड घ*** *में प्रश्न संख्या* ***35*** *मानचित्र आधारित है । यह प्रश्न* ***6*** *अंक का है, जो कि इतिहास से (****35(a) – 2*** *अंक) तथा भूगोल (****35(b) – 4*** *अंक) से संबंधित है ।*

(vi) *उत्तर संक्षिप्त तथा बिन्दुवार होने चाहिए और साथ ही उपर्युक्त शब्द सीमा का यथासंभव पालन कीजिए ।*

(vii) *प्रश्न–पत्र में समग्र पर कोई विकल्प नहीं है । तथापि, कुछ प्रश्नों में आंतरिक विकल्प दिए गए हैं । ऐसे प्रश्नों में से* ***केवल एक ही विकल्प का उत्तर*** *लिखिए ।*

(viii) ***मानचित्र*** *को अपनी उत्तर–पुस्तिका के साथ नत्थी कीजिए ।*

(ix) *इसके अतिरिक्त, आवश्यकतानुसार, प्रत्येक खण्ड और प्रश्न के साथ यथोचित निर्देश दिए गए हैं ।*

खण्ड क

1. कृष्णा निकट के खेत में कृषि मज़दूर के रूप में बहुत कम मज़दूरी पर काम करती है । अचानक बीमार पड़ने पर या परिवार में किसी समारोह पर खर्च करने के लिए भी उसे कर्ज लेना पड़ता है । भूस्वामी उसे 5 प्रतिशत मासिक ब्याज दर पर ऋण देता है । वर्तमान में उसे भूस्वामी के ₹ 5,000 देने हैं ।

ऊपर दी गई ऋण व्यवस्था का विश्लेषण कीजिए । *1*

General Instructions :

Read the following instructions very carefully and strictly follow them :

(i) *Question paper comprises* ***four*** *Sections –* ***A, B, C*** *and* ***D****. There are* ***35*** *questions in the question paper.* ***All*** *questions are compulsory.*

(ii) ***Section A*** *– Question no.* ***1*** *to* ***20*** *are very short answer type questions, carrying* ***1*** *mark each.*

(iii) ***Section B*** *– Question no.* ***21*** *to* ***28*** *are short answer type questions, carrying* ***3*** *marks each. Answer to each question should not exceed* ***80*** *words.*

(iv) ***Section C*** *– Question no.* ***29*** *to* ***34*** *are long answer type questions, carrying* ***5*** *marks each. Answer to each question should not exceed* ***120*** *words.*

(v) ***Section D*** *– Question no.* ***35*** *is map based, carrying* ***6*** *marks with two parts,* ***35(a)*** *from History (****2*** *marks) and* ***35(b)*** *from Geography (****4*** *marks).*

(vi) *Answers should be brief and to the point; also the above word limit be adhered to as far as possible.*

(vii) *There is no overall choice in the question paper. However, an internal choice has been provided in few questions.* ***Only one of the choices*** *in such questions have to be attempted.*

(viii) *Attach* ***map*** *along with your answer-book.*

(ix) *In addition to this, separate instructions are given with each section and question, wherever necessary.*

SECTION A

1. Krishna is working in a neighboring field with very less wages. Expenses on sudden illnesses or functions in the family are also met through loans. The landowner charges an interest rate of 5 percent per month. At present she owes the landowner ₹ 5,000.

Analyse the credit arrangements given above. *1*

2. नीचे दो कथन दिए गए हैं जिन्हें दृढ़कथन (A) और कारण (R) के रूप में चिह्नित किया गया है । कथनों को पढ़िए और सही विकल्प का चयन कीजिए । *1*

दृढ़कथन (A) : भारत में सरकार किसानों से उचित मूल्य पर गेहूँ और चावल खरीदती है ।

कारण (R) : सार्वजनिक क्षेत्रक आर्थिक विकास में योगदान देता है ।

विकल्प :

(A) (A) और (R) दोनों सही हैं और (R), (A) की सही व्याख्या है ।

(B) (A) और (R) दोनों सही हैं, परन्तु (R), (A) की सही व्याख्या नहीं है ।

(C) (A) सही है, परन्तु (R) ग़लत है ।

(D) (A) ग़लत है, परन्तु (R) सही है ।

3. भारत में वैश्वीकरण के कारकों के संबंध में सही कथन का चयन कीजिए : *1*

I. परिवहन प्रौद्योगिकी में सुधार ।

II. विदेशी व्यापार और विदेशी निवेश का उदारीकरण ।

III. विकसित देशों की तुलना में भारत के प्रति विश्व व्यापार संगठन के अनुकूल नियम ।

नीचे दिए गए कोड में से सही विकल्प का चयन कीजिए :

(A) केवल I और II

(B) केवल I और III

(C) केवल II और III

(D) केवल III

4. भारत में स्थानीय प्रशासन में महिलाओं को कितना प्रतिशत आरक्षण दिया जाता है ? *1*

अथवा

भारत में प्रत्येक राज्य में पंचायत और नगरपालिका चुनाव कराने के लिए कौन-सी संस्था बनाई गई है ? *1*

5. *'आनन्दमठ'* उपन्यास के लेखक का नाम लिखिए । *1*

6. रिक्त स्थान की पूर्ति कीजिए : *1*

आधुनिक भारत में जाति की संरचना और जाति व्यवस्था में भारी बदलाव आया है क्योंकि _____ ।

अथवा

भारतीय संविधान सभी नागरिकों और समुदायों को किसी भी धर्म का पालन करने और प्रचार करने की आज़ादी देता है क्योंकि _____ ।

2. Given below are two statements marked as Assertion (A) and Reason (R). Read the statements and choose the correct option. *1*

Assertion (A) : The Government of India buys wheat and rice from farmers at fair price.

Reason (R) : Public sector contributes to the economic development.

Options :

(A) Both (A) and (R) are true and (R) is the correct explanation of (A).

(B) Both (A) and (R) are true, but (R) is not the correct explanation of (A).

(C) (A) is true, but (R) is false.

(D) (A) is false, but (R) is true.

3. Choose the correct statement about factors regarding globalization in India : *1*

I. Improvement in transportation technology.

II. Liberalization of foreign trade and foreign investment.

III. Favourable rules of WTO towards India in comparison to developed countries.

Choose the correct options from the codes given below :

(A) Only I and II

(B) Only I and III

(C) Only II and III

(D) Only III

4. What percentage of reservation is given to women in local administration in India ? *1*

OR

Which institution has been created in each State of India to conduct Panchayat and Municipal elections ? *1*

5. Name the author of the novel *'Anandmath'*. *1*

6. Fill in the blank : *1*

Castes and Caste system in modern India have undergone a great change because _____ .

OR

The Indian Constitution provides to all individuals and communities freedom to profess, practise and propagate any religion because _____ .

7. निम्नलिखित कथन को सही कर, दुबारा लिखिए : *1*

बहुजन समाज पार्टी (बी.एस.पी.) का गठन मायावती के नेतृत्व में हुआ ।

8. निम्नलिखित तालिका को A और B के लिए सही जानकारी के साथ पूरा कीजिए : *1*

गन्ने की फ़सल	अपेक्षित वार्षिक वर्षा	जलवायु	इसकी वृद्धि के लिए अपेक्षित तापमान (डिग्री में)
	A – ?	उष्ण और आर्द्र	B – ?

9. भारतीय रेल के माध्यम से तीर्थ पर्यटन को बढ़ाने का कोई एक तरीका सुझाइए । *1*

10. निम्नलिखित में से सही सुमेलित जोड़े का चयन कीजिए : *1*

(A) ऑटो वॉन बिस्मार्क — जर्मनी

(B) नेपोलियन — स्पेन

(C) ज्युसेपे गैरीबॉल्डी — फ्रांस

(D) बूर्बों राजा — इटली

11. रिक्त स्थान की पूर्ति कीजिए : *1*

भारत में मानव विकास सूचकांक (एच.डी.आई.) का स्तर _____ के माध्यम से सुधारा जा सकता है ।

12. भारत में पटसन वस्त्र उद्योग को बढ़ावा देने का कोई एक तरीका सुझाइए । *1*

13. तानाशाही शासन में आर्थिक विकास का कोई एक उदाहरण लिखिए । *1*

14. नीचे दिए गए विकल्पों में से सविनय अवज्ञा आंदोलन में औद्योगिक श्रमिकों की ग़ैर-भागीदारी के उचित कारण की पहचान कीजिए । *1*

(A) उद्योगपति काँग्रेस के करीब थे

(B) अंग्रेज़ों ने उन्हें अच्छा वेतन प्रस्तावित किया

(C) वे विदेशी सामान के बहिष्कार के प्रति अनिच्छुक थे

(D) समाजवाद का विकास

7. Correct the following statement and rewrite it : *1*

Bahujan Samaj Party (BSP) was formed under the leadership of Mayawati.

8. Complete the following table with correct information for A and B : *1*

Sugarcane Crop	Annual Rainfall required	Climate	Temperature required for its growth (in degrees)
	A – ?	Hot and Humid	B – ?

9. Suggest any one way to enhance pilgrimage tourism through Indian Railways. *1*

10. Choose the correctly matched pair from the following : *1*

(A) Otto Von Bismarck — Germany

(B) Napoleon — Spain

(C) Giuseppe Garibaldi — France

(D) Bourbon Kings — Italy

11. Fill in the blank : *1*

Human Development Index (HDI) level in India can be improved through _____ .

12. Suggest any one way to promote jute textile industry in India. *1*

13. Give any one example of economic development in dictatorial regimes. *1*

14. Identify the appropriate reason from the following options, for the non-participation of industrial workers in the Civil Disobedience Movement. *1*

(A) Industrialists were close to the Congress

(B) British offered them good salaries

(C) They were reluctant towards the boycott of foreign goods

(D) Growth of Socialism

15. राजा राम मोहन राय द्वारा प्रकाशित किताब का नाम लिखिए । *1*

अथवा

'*अमर जीवन*' किताब के लेखक का नाम लिखिए । *1*

16. फ्रेड्रिक सॉरयू के चित्र 'विश्वव्यापी प्रजातांत्रिक और सामाजिक गणराज्यों का स्वप्न' में स्वतंत्रता की प्रतिमा के महत्त्व की परख कीजिए । *1*

17. साइमन कमीशन भारत में क्यों आया था ? निम्नलिखित विकल्पों में से सही कारण की पहचान कीजिए । *1*

(A) अंग्रेज़ों के विरुद्ध शहरों में अभियान को नियंत्रित करने के लिए

(B) अंग्रेज़ों के कामकाज पर ध्यान देने के लिए

(C) भारत में नमक कानून को आरंभ करने के लिए

(D) भारत में संवैधानिक व्यवस्था की कार्यशैली में परिवर्तन के सुझाव देने के लिए

18. प्रिंटिंग प्रेस का आविष्कार किसने किया था ? *1*

अथवा

तेरहवीं शताब्दी के दौरान, इटली में वुडब्लॉक वाली छपाई की तकनीक का ज्ञान कौन लाया था ? *1*

19. निम्नलिखित में से कौन-सा एक निजी क्षेत्रक का उद्योग है ? *1*

(A) बी.एच.ई.एल. (BHEL)

(B) टिस्को (TISCO)

(C) ओ.आई.एल. (OIL)

(D) सेल (SAIL)

20. लेटराइट मृदा में कृषियोग्य मुख्य व्यावसायिक फ़सल का एक उदाहरण लिखिए । *1*

अथवा

सामुदायिक स्वामित्व वाले संसाधनों का कोई एक उदाहरण लिखिए । *1*

15. Name the book published by Raja Ram Mohan Roy. *1*

OR

Name the author of *'Amar Jiban'*. *1*

16. Examine the significance of the Statue of Liberty in Frédéric Sorrieu's paintings, 'The Dream of Worldwide Democratic and Social Republics'. *1*

17. Why did the Simon Commission come to India ? Identify the correct reason from the following options. *1*

(A) To control the campaign against the British in cities

(B) To look into the functioning of the British

(C) To initiate salt law in India

(D) To suggest changes in the functioning of the constitutional system in India

18. Who invented the Printing Press ? *1*

OR

Who brought the knowledge of woodblock printing technique to Italy during the 13th century ? *1*

19. Which one of the following is a private sector industry ? *1*

(A) BHEL

(B) TISCO

(C) OIL

(D) SAIL

20. Give one example of the main commercial crop cultivable in laterite soil. *1*

OR

Give one example of the Community Owned Resources. *1*

खण्ड ख

21. फ्रांसीसी लोगों में एक सामूहिक पहचान की भावना पैदा करने के लिए फ्रांसीसी क्रांतिकारियों द्वारा उठाए गए किन्हीं तीन कदमों को उजागर कीजिए । *1×3=3*

22. नीचे दिए गए उद्धरण को पढ़िए और उसके नीचे दिए गए प्रश्नों का उत्तर दीजिए : *1+2=3*

उन्नीसवीं सदी की शुरुआत से ही धार्मिक मसलों को लेकर बहसों का बाज़ार गर्म था । अलग-अलग समूह औपनिवेशिक समाज में हो रहे बदलावों से जूझते हुए, धर्म की अपनी-अपनी व्याख्या पेश कर रहे थे । कुछ तो मौजूदा रीति-रिवाजों की आलोचना करते हुए उनमें सुधार चाहते थे, जबकि कुछ अन्य समाज-सुधारकों के तर्कों के ख़िलाफ़ खड़े थे । ये सारे वाद-विवाद प्रिंट में, सरेआम पब्लिक में हुए । छपी हुई पुस्तिकाओं और अख़बारों ने न केवल नए विचारों का प्रचार-प्रसार किया, बल्कि उन्होंने बहस की शक्ल भी तय की । इन बहसों में व्यापक जन-समुदाय भी हिस्सा ले सकता था, अपने मत ज़ाहिर कर सकता था । इस तरह के मत-मतांतर से नए विचार उभरे । यह वह समय था जब समाज और धर्म-सुधारकों तथा हिन्दू रूढ़िवादियों के बीच विधवा-दाह, एकेश्वरवाद, ब्राह्मण पुजारीवर्ग और मूर्ति-पूजा जैसे मुद्दों को लेकर तेज़ बहस ठनी हुई थी । बंगाल में जैसे-जैसे बहस चली, लगातार बढ़ती तादाद में पुस्तिकाओं और अख़बारों के ज़रिए तरह-तरह के तर्क समाज के बीच आने लगे । ज़्यादा से ज़्यादा लोगों तक पहुँचने के ख़याल से इन्हें आम बोलचाल की भाषा में छापा गया ।

(22.1) धार्मिक मसलों पर हुई बहस के किसी एक मुद्दे का विश्लेषण कीजिए ।

(22.2) इन बहसों में प्रिंट मीडिया की भूमिका की परख कीजिए ।

23. "खनिज हमारे जीवन के अपरिहार्य भाग हैं ।" इस कथन की उदाहरणों सहित पुष्टि कीजिए । *3*

अथवा

"खनिज अनेक रूपों में पाए जाते हैं ।" इस कथन की उदाहरणों सहित पुष्टि कीजिए । *3*

24. भारतीय सरकार द्वारा कृषि के क्षेत्र में लाए गए प्रौद्योगिकीय सुधारों का वर्णन कीजिए । *3*

25. संघवाद की किन्हीं तीन विशेषताओं का वर्णन कीजिए । *1×3=3*

26. विविधताओं को समायोजित करने में बेल्जियम के मॉडल के तत्त्वों का वर्णन कीजिए । *3*

अथवा

सत्ता की साझेदारी में क्षैतिज प्रचलित स्वरूप का वर्णन कीजिए । *3*

SECTION B

21. Highlight any three measures and practices that French revolutionaries introduced to create a sense of collective identity among the French people. *1×3=3*

22. Read the extract given below and answer the questions that follow : *1+2=3*

From the early nineteenth century, there were intense debates around religious issues. Different groups confronted the changes happening within colonial society in different ways, and offered a variety of new interpretations of the beliefs of different religions. Some criticised existing practices and campaigned for reform, while others countered the arguments of reformers. These debates were carried out in public and in print. Printed tracts and newspapers not only spread the new ideas, but they shaped the nature of the debate. A wider public could now participate in these public discussions and express their views. New ideas emerged through these clashes of opinions. This was a time of intense controversies between social and religious reformers and the Hindu orthodoxy over matters like widow immolation, monotheism, Brahmanical priesthood and idolatry. In Bengal, as the debate developed, tracts and newspapers proliferated, circulating a variety of arguments. To reach a wider audience, the ideas were printed in the everyday, spoken language of ordinary people.

(22.1) Analyse any one issue of intense debate around religious issues.

(22.2) Examine the role of print media in these debates.

23. "Minerals are an indispensable part of our lives." Support this statement with examples. *3*

OR

"Minerals occur in various forms." Support this statement with examples. *3*

24. Describe the technological reforms taken by the Indian Government in the field of agriculture. *3*

25. Describe any three features of federalism. *1×3=3*

26. Describe the elements of Belgian model for accommodating diversities. *3*

OR

Describe the horizontal power sharing arrangements. *3*

27. माँग जमाएँ किस प्रकार मुद्रा के महत्त्वपूर्ण लक्षणों को समाहित किए हुए हैं ? स्पष्ट कीजिए । *3*

अथवा

उधारदाता उधार देते समय समर्थक ऋणाधार की माँग क्यों करते हैं ? स्पष्ट कीजिए । *3*

28. असंगठित क्षेत्र के श्रमिकों को शोषण से बचाने के लिए कोई तीन तरीके सुझाइए । *1×3=3*

खण्ड ग

29. "लोकतंत्र नागरिकों की गरिमा और आज़ादी को बढ़ावा देता है ।" कथन की परख कीजिए । *5*

अथवा

"लोकतंत्र बेहतर परिणाम देने के लिए सबसे उपयुक्त है ।" कथन की परख कीजिए । *5*

30. नीचे दिए गए स्रोतों को पढ़िए और उनसे संबंधित प्रश्नों के उत्तर लिखिए : *1+2+2=5*

स्रोत A – वैश्वीकरण और भारतीय अर्थव्यवस्था

आज के विश्व में, उपभोक्ता के रूप में हम में से कुछ के सामने वस्तुओं और सेवाओं के विस्तृत विकल्प हैं । विश्व के शीर्षस्थ विनिर्माताओं द्वारा निर्मित डिजिटल कैमरे, मोबाइल फ़ोन और टेलीविज़न के नवीनतम मॉडल हमारे लिए सुलभ हैं । हमेशा भारत की सड़कों पर गाड़ियों के नए मॉडल देखे जा सकते हैं ।

स्रोत B – विदेशी व्यापार और बाज़ारों का एकीकरण

विदेशी व्यापार घरेलू बाज़ारों अर्थात् अपने देश के बाज़ारों से बाहर के बाज़ारों में पहुँचने के लिए उत्पादकों को एक अवसर प्रदान करता है । उत्पादक केवल अपने देश के बाज़ारों में ही अपने उत्पाद नहीं बेच सकते हैं, बल्कि विश्व के अन्य देशों के बाज़ारों में भी प्रतिस्पर्धा कर सकते हैं । इसी प्रकार, दूसरे देशों में उत्पादित वस्तुओं के आयात से खरीददारों के समक्ष उन वस्तुओं के घरेलू उत्पादन के अन्य विकल्पों का विस्तार होता है ।

स्रोत C – न्यायसंगत वैश्वीकरण के लिए संघर्ष

विगत कुछ वर्षों में, बड़े अभियानों और जनसंगठनों के प्रतिनिधियों ने विश्व व्यापार संगठन के व्यापार और निवेश से संबंधित महत्त्वपूर्ण निर्णयों को प्रभावित किया है । यह प्रदर्शित करता है कि जनता भी न्यायसंगत वैश्वीकरण के संघर्ष में महत्त्वपूर्ण भूमिका निभा सकती है ।

27. How do demand deposits have the essential features of money ? Explain. *3*

OR

Why do lenders ask for collateral while lending ? Explain. *3*

28. Suggest any three ways to save workers of unorganized sector from exploitation. *1×3=3*

SECTION C

29. "Democracy promotes dignity and freedom of the people." Examine the statement. *5*

OR

"Democracy is best suited to produce better results." Examine the statement. *5*

30. Read the sources given below and answer the questions related to them : *1+2+2=5*

Source A – Globalisation and the Indian economy

As consumers in today's world, some of us have a wide choice of goods and services before us. The latest models of digital cameras, mobile phones and televisions made by the leading manufacturers of the world are within our reach. Every season, new models of automobiles can be seen on Indian roads.

Source B – Foreign trade and integration of markets

Foreign trade creates an opportunity for the producers to reach beyond the domestic markets, i.e., markets of their own countries. Producers can sell their produce not only in markets located within the country but can also compete in markets located in other countries of the world. Similarly, for the buyers, import of goods produced in another country is one way of expanding the choice of goods beyond what is domestically produced.

Source C – The struggle for fair globalisation

In the past few years, massive campaigns and representation by people's organisations have influenced important decisions relating to trade and investments at the WTO. This has demonstrated that people also can play an important role in the struggle for fair globalisation.

(30.1) **स्रोत A – वैश्वीकरण और भारतीय अर्थव्यवस्था**

वैश्वीकरण का प्रभाव उपभोक्ताओं पर कैसे दिखाई पड़ता है ?

(30.2) **स्रोत B – विदेशी व्यापार और बाज़ारों का एकीकरण**

विदेशी व्यापार बाज़ारों को किस प्रकार एकीकृत करता है ? स्पष्ट कीजिए ।

(30.3) **स्रोत C – न्यायसंगत वैश्वीकरण के लिए संघर्ष**

न्यायसंगत वैश्वीकरण के संघर्ष में लोग कैसे महत्त्वपूर्ण भूमिका निभाते हैं ? स्पष्ट कीजिए ।

31. "लोकतंत्र का प्रभावी उपकरण बने रहने के लिए राजनीतिक दलों को कई चुनौतियों का सामना करना पड़ता है ।" इस कथन की उदाहरणों सहित व्याख्या कीजिए । *5*

32. भारतीय रेल जाल के वितरण प्रतिरूप को प्रभावित करने वाले भू-आकृतिक और आर्थिक कारकों का वर्णन कीजिए । *5*

अथवा

सड़क परिवहन की बढ़ती महत्ता का वर्णन कीजिए । *5*

33. धारणीयता का विषय विकास के लिए महत्त्वपूर्ण क्यों है ? स्पष्ट कीजिए । *5*

34. द्वितीय विश्व युद्धोत्तर बंदोबस्त में ब्रेटन वुड्स संस्थानों की भूमिका को स्पष्ट कीजिए । *5*

अथवा

उन तरीकों की व्याख्या कीजिए जिनके द्वारा ब्रिटिश निर्माताओं ने सम्पूर्ण भारतीय बाज़ार पर कब्जा करने के प्रयास किए । *5*

खण्ड घ

35. (a) दो स्थान 'A' और 'B' दिए गए **भारत** के राजनीतिक रेखा-मानचित्र (पृष्ठ 19 पर) में अंकित किए गए हैं । इन स्थानों को निम्नलिखित जानकारी की सहायता से पहचानिए और उनके सही नाम उनके निकट खींची गईं रेखाओं पर लिखिए : *1×2=2*

(A) वह स्थान जहाँ भारतीय राष्ट्रीय काँग्रेस का 1927 में अधिवेशन हुआ था ।

(B) वह स्थान जहाँ असहयोग आंदोलन को हिंसा के कारण बीच में रोकना पड़ा ।

(30.1) **Source A – Globalisation and the Indian economy**

How is the impact of globalisation visible on consumers ?

(30.2) **Source B – Foreign trade and integration of markets**

How does foreign trade integrate the markets ? Explain.

(30.3) **Source C – The struggle for fair globalisation**

How do people play an important role in the struggle for fair globalisation ? Explain.

31. "Political parties need to face certain challenges in order to remain effective instruments of democracy." Explain the statement with examples. *5*

32. Describe the physical and economic factors that influenced the distribution pattern of the Indian Railways network. *5*

OR

Describe the growing importance of road transport. *5*

33. Why is the issue of sustainability important for development ? Explain. *5*

34. Explain the role of Bretton Woods institutions in post-Second World War settlement. *5*

OR

Explain the ways through which British manufacturers attempted to take over the Indian market. *5*

SECTION D

35. (a) Two places 'A' and 'B' are marked on the given political outline map of **India** (on page 19). Identify these places with the help of the following information and write their correct names on the lines marked near them : *1×2=2*

(A) The place where the Indian National Congress session was held in 1927.

(B) The place where the Non-Cooperation Movement ended abruptly due to violence.

(b) इसी दिए गए **भारत** के राजनीतिक रेखा-मानचित्र में निम्नलिखित में से ***किन्हीं चार*** को उपयुक्त चिह्नों से दर्शाइए और उनके नाम लिखिए : *1×4=4*

(i) हल्दिया — समुद्री पत्तन

(ii) पुणे — सॉफ्टवेयर टेक्नोलॉजी पार्क

(iii) भिलाई — लोहा एवं इस्पात संयंत्र

(iv) काकरापारा — आण्विक ऊर्जा संयंत्र

(v) हीराकुड — बाँध

(vi) इंदिरा गाँधी हवाई पत्तन — अन्तर्राष्ट्रीय हवाई पत्तन

नोट : *निम्नलिखित प्रश्न केवल **दृष्टिबाधित परीक्षार्थियों** के लिए प्रश्न संख्या 35 के स्थान पर हैं । **किन्हीं छः** प्रश्नों के उत्तर लिखिए :*

(35.1) उस राज्य का नाम लिखिए जहाँ नील की खेती करने वाले किसानों ने सत्याग्रह किया ।

(35.2) उस राज्य का नाम लिखिए जहाँ असहयोग आंदोलन को हिंसा के कारण बीच में रोकना पड़ा ।

(35.3) उस स्थान का नाम लिखिए जहाँ भारतीय राष्ट्रीय काँग्रेस का 1927 में अधिवेशन हुआ ।

(35.4) उस राज्य का नाम लिखिए जहाँ हल्दिया समुद्री पत्तन स्थित है ।

(35.5) उस राज्य का नाम लिखिए जहाँ पुणे सॉफ्टवेयर टेक्नोलॉजी पार्क स्थित है ।

(35.6) उस राज्य का नाम लिखिए जहाँ काकरापारा आण्विक ऊर्जा संयंत्र स्थित है ।

(35.7) उस राज्य का नाम लिखिए जहाँ हीराकुड बाँध स्थित है ।

(35.8) भारत के सबसे उत्तरी अंतर्राष्ट्रीय हवाई पत्तन का नाम लिखिए । *1×6=6*

(b) Locate and label ***any four*** of the following with appropriate symbols on the same given political outline map of **India** : *1×4=4*

(i) Haldia — Sea-port

(ii) Pune — Software Technology Park

(iii) Bhilai — Iron and Steel Plant

(iv) Kakrapara — Nuclear Power Plant

(v) Hirakud — Dam

(vi) Indira Gandhi Airport — International Airport

Note : *The following questions are for the* ***Visually Impaired Candidates*** *only, in lieu of Q. No. 35. Attempt* ***any six*** *questions :*

(35.1) Name the State where the Indigo planters organized Satyagraha.

(35.2) Name the State where the Non-Cooperation Movement ended abruptly due to violence.

(35.3) Name the place where the Indian National Congress session was held in 1927.

(35.4) Name the State where Haldia sea-port is located.

(35.5) Name the State where Pune Software Technology Park is located.

(35.6) Name the State where Kakrapara Nuclear Power Plant is located.

(35.7) Name the State where Hirakud Dam is located.

(35.8) Name the northernmost International Airport of India. *1×6=6*

प्रश्न सं. 35 के लिए

For question no. 35

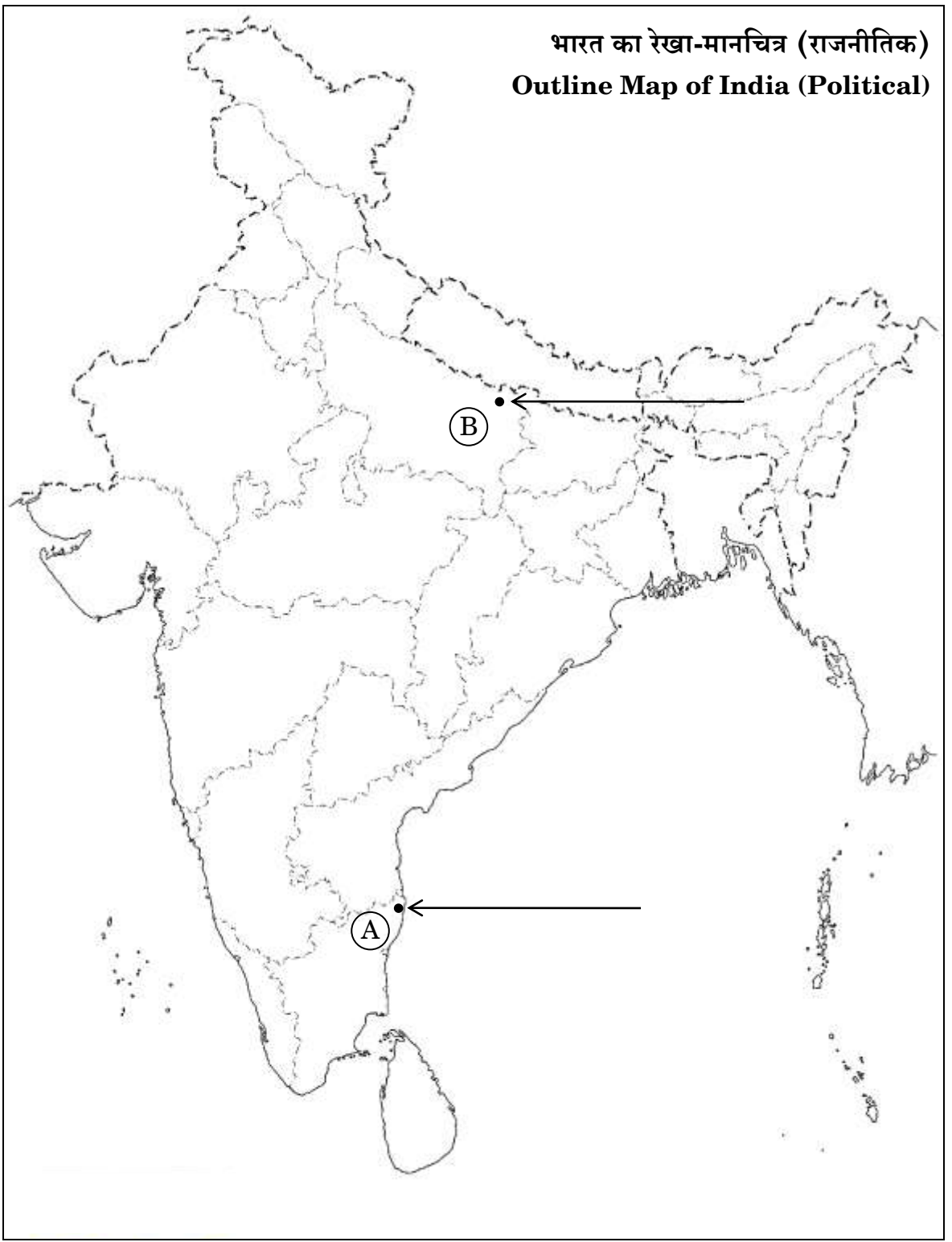

Series JBB/5 **SET-3**

कोड नं.
Code No. **32/5/3**

रोल नं.
Roll No.

परीक्षार्थी कोड को उत्तर-पुस्तिका के मुख-पृष्ठ पर अवश्य लिखें ।

Candidates must write the Code on the title page of the answer-book.

	नोट		NOTE
(I)	कृपया जाँच कर लें कि इस प्रश्न-पत्र में मुद्रित पृष्ठ **17 + 1** मानचित्र हैं ।	(I)	Please check that this question paper contains **17** printed pages **+ 1** Map.
(II)	प्रश्न-पत्र में दाहिने हाथ की ओर दिए गए कोड नम्बर को छात्र उत्तर-पुस्तिका के मुख-पृष्ठ पर लिखें ।	(II)	Code number given on the right hand side of the question paper should be written on the title page of the answer-book by the candidate.
(III)	कृपया जाँच कर लें कि इस प्रश्न-पत्र में **35** प्रश्न हैं ।	(III)	Please check that this question paper contains **35** questions.
(IV)	कृपया प्रश्न का उत्तर लिखना शुरू करने से पहले, उत्तर-पुस्तिका में प्रश्न का क्रमांक अवश्य लिखें ।	(IV)	Please write down the Serial Number of the question in the answer-book before attempting it.
(V)	इस प्रश्न-पत्र को पढ़ने के लिए 15 मिनट का समय दिया गया है । प्रश्न-पत्र का वितरण पूर्वाह्न में 10.15 बजे किया जाएगा । 10.15 बजे से 10.30 बजे तक छात्र केवल प्रश्न-पत्र को पढ़ेंगे और इस अवधि के दौरान वे उत्तर-पुस्तिका पर कोई उत्तर नहीं लिखेंगे ।	(V)	15 minute time has been allotted to read this question paper. The question paper will be distributed at 10.15 a.m. From 10.15 a.m. to 10.30 a.m., the students will read the question paper only and will not write any answer on the answer-book during this period.

सामाजिक विज्ञान

SOCIAL SCIENCE

निर्धारित समय : 3 घण्टे *अधिकतम अंक : 80*

Time allowed : 3 hours *Maximum Marks : 80*

सामान्य निर्देश :

निम्नलिखित निर्देशों को बहुत सावधानी से पढ़िए और उनका सख़्ती से पालन कीजिए :

(i) *प्रश्न–पत्र* ***चार*** *खण्डों में विभाजित किया गया है –* ***क, ख, ग*** *एवं* ***घ*** *। इस प्रश्न–पत्र में प्रश्नों की संख्या* ***35*** *है ।* ***सभी*** *प्रश्न अनिवार्य हैं ।*

(ii) ***खण्ड क*** *में प्रश्न संख्या* ***1*** *से* ***20*** *तक अति लघु-उत्तरीय प्रकार के प्रश्न हैं, प्रत्येक प्रश्न* ***1*** *अंक का है ।*

(iii) ***खण्ड ख*** *में प्रश्न संख्या* ***21*** *से* ***28*** *तक लघु-उत्तरीय प्रकार के प्रश्न हैं, प्रत्येक प्रश्न* ***3*** *अंक का है । प्रत्येक प्रश्न का उत्तर* ***80*** *शब्दों में लिखिए ।*

(iv) ***खण्ड ग*** *में प्रश्न संख्या* ***29*** *से* ***34*** *तक दीर्घ-उत्तरीय प्रकार के प्रश्न हैं, प्रत्येक प्रश्न* ***5*** *अंक का है । प्रत्येक प्रश्न का उत्तर* ***120*** *शब्दों में लिखिए ।*

(v) ***खण्ड घ*** *में प्रश्न संख्या* ***35*** *मानचित्र आधारित है । यह प्रश्न* ***6*** *अंक का है, जो कि इतिहास से* ***(35(a) – 2*** *अंक) तथा भूगोल (****35(b) – 4*** *अंक) से संबंधित है ।*

(vi) *उत्तर संक्षिप्त तथा बिन्दुवार होने चाहिए और साथ ही उपर्युक्त शब्द सीमा का यथासंभव पालन कीजिए ।*

(vii) *प्रश्न–पत्र में समग्र पर कोई विकल्प नहीं है । तथापि, कुछ प्रश्नों में आंतरिक विकल्प दिए गए हैं । ऐसे प्रश्नों में से* ***केवल एक ही विकल्प का उत्तर*** *लिखिए ।*

(viii) ***मानचित्र*** *को अपनी उत्तर–पुस्तिका के साथ नत्थी कीजिए ।*

(ix) *इसके अतिरिक्त, आवश्यकतानुसार, प्रत्येक खण्ड और प्रश्न के साथ यथोचित निर्देश दिए गए हैं ।*

खण्ड क

1. निम्नलिखित तालिका को A और B के लिए सही जानकारी के साथ पूरा कीजिए : *1*

गन्ने की फ़सल	अपेक्षित वार्षिक वर्षा	जलवायु	इसकी वृद्धि के लिए अपेक्षित तापमान (डिग्री में)
	A – ?	उष्ण और आर्द्र	B – ?

2. लेटराइट मृदा में कृषियोग्य मुख्य व्यावसायिक फ़सल का एक उदाहरण लिखिए । *1*

अथवा

सामुदायिक स्वामित्व वाले संसाधनों का कोई एक उदाहरण लिखिए । *1*

General Instructions :

Read the following instructions very carefully and strictly follow them :

(i) *Question paper comprises* ***four*** *Sections –* ***A, B, C*** *and* ***D****. There are* ***35*** *questions in the question paper.* ***All*** *questions are compulsory.*

(ii) ***Section A*** *– Question no.* ***1*** *to* ***20*** *are very short answer type questions, carrying* ***1*** *mark each.*

(iii) ***Section B*** *– Question no.* ***21*** *to* ***28*** *are short answer type questions, carrying* ***3*** *marks each. Answer to each question should not exceed* ***80*** *words.*

(iv) ***Section C*** *– Question no.* ***29*** *to* ***34*** *are long answer type questions, carrying* ***5*** *marks each. Answer to each question should not exceed* ***120*** *words.*

(v) ***Section D*** *– Question no.* ***35*** *is map based, carrying* ***6*** *marks with two parts,* ***35(a)*** *from History (****2*** *marks) and* ***35(b)*** *from Geography (****4*** *marks).*

(vi) *Answers should be brief and to the point; also the above word limit be adhered to as far as possible.*

(vii) *There is no overall choice in the question paper. However, an internal choice has been provided in few questions.* ***Only one of the choices*** *in such questions have to be attempted.*

(viii) *Attach* ***map*** *along with your answer-book.*

(ix) *In addition to this, separate instructions are given with each section and question, wherever necessary.*

SECTION A

1. Complete the following table with correct information for A and B : *1*

Sugarcane Crop	Annual Rainfall required	Climate	Temperature required for its growth (in degrees)
	A – ?	Hot and Humid	B – ?

2. Give one example of the main commercial crop cultivable in laterite soil. *1*

OR

Give one example of the Community Owned Resources. *1*

3. निम्नलिखित में से कौन-सा एक निजी क्षेत्रक का उद्योग है ? *1*

(A) बी.एच.ई.एल. (BHEL)

(B) टिस्को (TISCO)

(C) ओ.आई.एल. (OIL)

(D) सेल (SAIL)

4. प्रिंटिंग प्रेस का आविष्कार किसने किया था ? *1*

अथवा

तेरहवीं शताब्दी के दौरान, इटली में वुडब्लॉक वाली छपाई की तकनीक का ज्ञान कौन लाया था ? *1*

5. 1930 में डॉ. बी.आर. अम्बेडकर द्वारा दलितों के लिए बनाई गई एसोसिएशन का नाम लिखिए । *1*

6. निम्नलिखित कथन को सही कर, दुबारा लिखिए : *1*

बहुजन समाज पार्टी (बी.एस.पी.) का गठन मायावती के नेतृत्व में हुआ ।

7. कृष्णा निकट के खेत में कृषि मज़दूर के रूप में बहुत कम मज़दूरी पर काम करती है । अचानक बीमार पड़ने पर या परिवार में किसी समारोह पर खर्च करने के लिए भी उसे कर्ज लेना पड़ता है । भूस्वामी उसे 5 प्रतिशत मासिक ब्याज दर पर ऋण देता है । वर्तमान में उसे भूस्वामी के ₹ 5,000 देने हैं ।

ऊपर दी गई ऋण व्यवस्था का विश्लेषण कीजिए । *1*

3. Which one of the following is a private sector industry ? *1*

(A) BHEL

(B) TISCO

(C) OIL

(D) SAIL

4. Who invented the Printing Press ? *1*

OR

Who brought the knowledge of woodblock printing technique to Italy during the 13th century ? *1*

5. Name the association formed by Dr. B.R. Ambedkar for Dalits in 1930. *1*

6. Correct the following statement and rewrite it : *1*

Bahujan Samaj Party (BSP) was formed under the leadership of Mayawati.

7. Krishna is working in a neighboring field with very less wages. Expenses on sudden illnesses or functions in the family are also met through loans. The landowner charges an interest rate of 5 percent per month. At present she owes the landowner ₹ 5,000.

Analyse the credit arrangements given above. *1*

8. नीचे दो कथन दिए गए हैं जिन्हें दृढ़कथन (A) और कारण (R) के रूप में चिह्नित किया गया है । कथनों को पढ़िए और सही विकल्प का चयन कीजिए । *1*

दृढ़कथन (A) : भारत में सरकार किसानों से उचित मूल्य पर गेहूँ और चावल खरीदती है ।

कारण (R) : सार्वजनिक क्षेत्रक आर्थिक विकास में योगदान देता है ।

विकल्प :

(A) (A) और (R) दोनों सही हैं और (R), (A) की सही व्याख्या है ।

(B) (A) और (R) दोनों सही हैं, परन्तु (R), (A) की सही व्याख्या नहीं है ।

(C) (A) सही है, परन्तु (R) ग़लत है ।

(D) (A) ग़लत है, परन्तु (R) सही है ।

9. भारत में वैश्वीकरण के कारकों के संबंध में सही कथन का चयन कीजिए : *1*

I. परिवहन प्रौद्योगिकी में सुधार ।

II. विदेशी व्यापार और विदेशी निवेश का उदारीकरण ।

III. विकसित देशों की तुलना में भारत के प्रति विश्व व्यापार संगठन के अनुकूल नियम ।

नीचे दिए गए कोड में से सही विकल्प का चयन कीजिए :

(A) केवल I और II

(B) केवल I और III

(C) केवल II और III

(D) केवल III

10. रिक्त स्थान की पूर्ति कीजिए : *1*

भारत में मानव विकास सूचकांक (एच.डी.आई.) का स्तर _____ के माध्यम से सुधारा जा सकता है ।

11. भारत में डाक व्यवस्था को बेहतर बनाने का कोई एक उपाय सुझाइए । *1*

12. भारत में प्राकृतिक गैस के उपयोग को बढ़ाने का कोई एक उपाय सुझाइए । *1*

13. भारत में स्थानीय प्रशासन में महिलाओं को कितना प्रतिशत आरक्षण दिया जाता है ? *1*

अथवा

भारत में प्रत्येक राज्य में पंचायत और नगरपालिका चुनाव कराने के लिए कौन-सी संस्था बनाई गई है ? *1*

8. Given below are two statements marked as Assertion (A) and Reason (R). Read the statements and choose the correct option. *1*

Assertion (A) : The Government of India buys wheat and rice from farmers at fair price.

Reason (R) : Public sector contributes to the economic development.

Options :

(A) Both (A) and (R) are true and (R) is the correct explanation of (A).

(B) Both (A) and (R) are true, but (R) is not the correct explanation of (A).

(C) (A) is true, but (R) is false.

(D) (A) is false, but (R) is true.

9. Choose the correct statement about factors regarding globalization in India : *1*

I. Improvement in transportation technology.

II. Liberalization of foreign trade and foreign investment.

III. Favourable rules of WTO towards India in comparison to developed countries.

Choose the correct options from the codes given below :

(A) Only I and II

(B) Only I and III

(C) Only II and III

(D) Only III

10. Fill in the blank : *1*

Human Development Index (HDI) level in India can be improved through _____ .

11. Suggest any one way to improve the postal system in India. *1*

12. Suggest any one way to enhance the use of Natural Gas in India. *1*

13. What percentage of reservation is given to women in local administration in India ? *1*

OR

Which institution has been created in each State of India to conduct Panchayat and Municipal elections ? *1*

14. रिक्त स्थान की पूर्ति कीजिए : *1*

आधुनिक भारत में जाति की संरचना और जाति व्यवस्था में भारी बदलाव आया है क्योंकि _____ ।

अथवा

भारतीय संविधान सभी नागरिकों और समुदायों को किसी भी धर्म का पालन करने और प्रचार करने की आज़ादी देता है क्योंकि _____ ।

15. नीचे दिए गए विकल्पों में से सविनय अवज्ञा आंदोलन में औद्योगिक श्रमिकों की ग़ैर-भागीदारी के उचित कारण की पहचान कीजिए । *1*

(A) उद्योगपति काँग्रेस के करीब थे

(B) अंग्रेज़ों ने उन्हें अच्छा वेतन प्रस्तावित किया

(C) वे विदेशी सामान के बहिष्कार के प्रति अनिच्छुक थे

(D) समाजवाद का विकास

16. फ्रेड्रिक सॉरयू के चित्र 'विश्वव्यापी प्रजातांत्रिक और सामाजिक गणराज्यों का स्वप्न' में स्वतंत्रता की प्रतिमा के महत्त्व की परख कीजिए । *1*

17. साइमन कमीशन भारत में क्यों आया था ? निम्नलिखित विकल्पों में से सही कारण की पहचान कीजिए । *1*

(A) अंग्रेज़ों के विरुद्ध शहरों में अभियान को नियंत्रित करने के लिए

(B) अंग्रेज़ों के कामकाज पर ध्यान देने के लिए

(C) भारत में नमक कानून को आरंभ करने के लिए

(D) भारत में संवैधानिक व्यवस्था की कार्यशैली में परिवर्तन के सुझाव देने के लिए

18. राजा राम मोहन राय द्वारा प्रकाशित किताब का नाम लिखिए । *1*

अथवा

'*अमर जीवन*' किताब के लेखक का नाम लिखिए । *1*

19. तानाशाही शासन में आर्थिक विकास का कोई एक उदाहरण लिखिए । *1*

20. निम्नलिखित में से सही सुमेलित जोड़े का चयन कीजिए : *1*

(A) ऑटो वॉन बिस्मार्क — जर्मनी

(B) नेपोलियन — स्पेन

(C) ज्युसेपे गैरीबॉल्डी — फ्रांस

(D) बूर्बों राजा — इटली

14. Fill in the blank : *1*

Castes and Caste system in modern India have undergone a great change because _____ .

OR

The Indian Constitution provides to all individuals and communities freedom to profess, practise and propagate any religion because _____ .

15. Identify the appropriate reason from the following options, for the non-participation of industrial workers in the Civil Disobedience Movement. *1*

(A) Industrialists were close to the Congress

(B) British offered them good salaries

(C) They were reluctant towards the boycott of foreign goods

(D) Growth of Socialism

16. Examine the significance of the Statue of Liberty in Frédéric Sorrieu's paintings, 'The Dream of Worldwide Democratic and Social Republics'. *1*

17. Why did the Simon Commission come to India ? Identify the correct reason from the following options. *1*

(A) To control the campaign against the British in cities

(B) To look into the functioning of the British

(C) To initiate salt law in India

(D) To suggest changes in the functioning of the constitutional system in India

18. Name the book published by Raja Ram Mohan Roy. *1*

OR

Name the author of *'Amar Jiban'*. *1*

19. Give any one example of economic development in dictatorial regimes. *1*

20. Choose the correctly matched pair from the following : *1*

(A) Otto Von Bismarck — Germany

(B) Napoleon — Spain

(C) Giuseppe Garibaldi — France

(D) Bourbon Kings — Italy

खण्ड ख

21. राष्ट्र के विचार के निर्माण में संस्कृति ने एक अहम भूमिका किस प्रकार निभाई ? अठारहवीं शताब्दी के यूरोपीयन रूमानीवाद के संदर्भ में स्पष्ट कीजिए । *3*

22. "खनिज हमारे जीवन के अपरिहार्य भाग हैं ।" इस कथन की उदाहरणों सहित पुष्टि कीजिए । *3*

अथवा

"खनिज अनेक रूपों में पाए जाते हैं ।" इस कथन की उदाहरणों सहित पुष्टि कीजिए । *3*

23. नीचे दिए गए उद्धरण को पढ़िए और उसके नीचे दिए गए प्रश्नों का उत्तर दीजिए : *1+2=3*

उन्नीसवीं सदी की शुरुआत से ही धार्मिक मसलों को लेकर बहसों का बाज़ार गर्म था । अलग-अलग समूह औपनिवेशिक समाज में हो रहे बदलावों से जूझते हुए, धर्म की अपनी-अपनी व्याख्या पेश कर रहे थे । कुछ तो मौजूदा रीति-रिवाजों की आलोचना करते हुए उनमें सुधार चाहते थे, जबकि कुछ अन्य समाज-सुधारकों के तर्कों के ख़िलाफ़ खड़े थे । ये सारे वाद-विवाद प्रिंट में, सरेआम पब्लिक में हुए । छपी हुई पुस्तिकाओं और अख़बारों ने न केवल नए विचारों का प्रचार-प्रसार किया, बल्कि उन्होंने बहस की शक्ल भी तय की । इन बहसों में व्यापक जन-समुदाय भी हिस्सा ले सकता था, अपने मत ज़ाहिर कर सकता था । इस तरह के मत-मतांतर से नए विचार उभरे । यह वह समय था जब समाज और धर्म-सुधारकों तथा हिन्दू रूढ़िवादियों के बीच विधवा-दाह, एकेश्वरवाद, ब्राह्मण पुजारीवर्ग और मूर्ति-पूजा जैसे मुद्दों को लेकर तेज़ बहस ठनी हुई थी । बंगाल में जैसे-जैसे बहस चली, लगातार बढ़ती तादाद में पुस्तिकाओं और अख़बारों के ज़रिए तरह-तरह के तर्क समाज के बीच आने लगे । ज़्यादा से ज़्यादा लोगों तक पहुँचने के ख़याल से इन्हें आम बोलचाल की भाषा में छापा गया ।

(23.1) धार्मिक मसलों पर हुई बहस के किसी एक मुद्दे का विश्लेषण कीजिए ।

(23.2) इन बहसों में प्रिंट मीडिया की भूमिका की परख कीजिए ।

24. भारत में रबी शस्य ऋतु की किन्हीं तीन विशेषताओं का उल्लेख कीजिए । *1×3=3*

25. भारत में संघवाद की किन्हीं तीन विशेषताओं का उल्लेख कीजिए । *1×3=3*

26. माँग जमाएँ किस प्रकार मुद्रा के महत्त्वपूर्ण लक्षणों को समाहित किए हुए हैं ? स्पष्ट कीजिए । *3*

अथवा

उधारदाता उधार देते समय समर्थक ऋणाधार की माँग क्यों करते हैं ? स्पष्ट कीजिए । *3*

SECTION B

21. How did culture play an important role in creating the idea of the nation ? Explain in the context of European Romanticism of the nineteenth century. *3*

22. "Minerals are an indispensable part of our lives." Support this statement with examples. *3*

OR

"Minerals occur in various forms." Support this statement with examples. *3*

23. Read the extract given below and answer the questions that follow : *1+2=3*

From the early nineteenth century, there were intense debates around religious issues. Different groups confronted the changes happening within colonial society in different ways, and offered a variety of new interpretations of the beliefs of different religions. Some criticised existing practices and campaigned for reform, while others countered the arguments of reformers. These debates were carried out in public and in print. Printed tracts and newspapers not only spread the new ideas, but they shaped the nature of the debate. A wider public could now participate in these public discussions and express their views. New ideas emerged through these clashes of opinions. This was a time of intense controversies between social and religious reformers and the Hindu orthodoxy over matters like widow immolation, monotheism, Brahmanical priesthood and idolatry. In Bengal, as the debate developed, tracts and newspapers proliferated, circulating a variety of arguments. To reach a wider audience, the ideas were printed in the everyday, spoken language of ordinary people.

(23.1) Analyse any one issue of intense debate around religious issues.

(23.2) Examine the role of print media in these debates.

24. State any three features of Rabi cropping season in India. *1×3=3*

25. State any three key features of federalism in India. *1×3=3*

26. How do demand deposits have the essential features of money ? Explain. *3*

OR

Why do lenders ask for collateral while lending ? Explain. *3*

27. विविधताओं को समायोजित करने में बेल्जियम के मॉडल के तत्त्वों का वर्णन कीजिए । *3*

अथवा

सत्ता की साझेदारी में क्षैतिज प्रचलित स्वरूप का वर्णन कीजिए । *3*

28. मूलभूत स्तर पर सार्वजनिक क्षेत्रक की हालत बेहतर बनाने के लिए कोई तीन उपाय सुझाइए । *1×3=3*

खण्ड ग

29. नीचे दिए गए स्रोतों को पढ़िए और उनसे संबंधित प्रश्नों के उत्तर लिखिए : *1+2+2=5*

स्रोत A – वैश्वीकरण और भारतीय अर्थव्यवस्था

आज के विश्व में, उपभोक्ता के रूप में हम में से कुछ के सामने वस्तुओं और सेवाओं के विस्तृत विकल्प हैं । विश्व के शीर्षस्थ विनिर्माताओं द्वारा निर्मित डिजिटल कैमरे, मोबाइल फ़ोन और टेलीविज़न के नवीनतम मॉडल हमारे लिए सुलभ हैं । हमेशा भारत की सड़कों पर गाड़ियों के नए मॉडल देखे जा सकते हैं ।

स्रोत B – विदेशी व्यापार और बाज़ारों का एकीकरण

विदेशी व्यापार घरेलू बाज़ारों अर्थात् अपने देश के बाज़ारों से बाहर के बाज़ारों में पहुँचने के लिए उत्पादकों को एक अवसर प्रदान करता है । उत्पादक केवल अपने देश के बाज़ारों में ही अपने उत्पाद नहीं बेच सकते हैं, बल्कि विश्व के अन्य देशों के बाज़ारों में भी प्रतिस्पर्धा कर सकते हैं । इसी प्रकार, दूसरे देशों में उत्पादित वस्तुओं के आयात से खरीददारों के समक्ष उन वस्तुओं के घरेलू उत्पादन के अन्य विकल्पों का विस्तार होता है ।

स्रोत C – न्यायसंगत वैश्वीकरण के लिए संघर्ष

विगत कुछ वर्षों में, बड़े अभियानों और जनसंगठनों के प्रतिनिधियों ने विश्व व्यापार संगठन के व्यापार और निवेश से संबंधित महत्त्वपूर्ण निर्णयों को प्रभावित किया है । यह प्रदर्शित करता है कि जनता भी न्यायसंगत वैश्वीकरण के संघर्ष में महत्त्वपूर्ण भूमिका निभा सकती है ।

27. Describe the elements of Belgian model for accommodating diversities. *3*

OR

Describe the horizontal power sharing arrangements. *3*

28. Suggest any three ways to improve the condition of the public sector at grassroot level. *1×3=3*

SECTION C

29. Read the sources given below and answer the questions related to them : *1+2+2=5*

Source A – Globalisation and the Indian economy

As consumers in today's world, some of us have a wide choice of goods and services before us. The latest models of digital cameras, mobile phones and televisions made by the leading manufacturers of the world are within our reach. Every season, new models of automobiles can be seen on Indian roads.

Source B – Foreign trade and integration of markets

Foreign trade creates an opportunity for the producers to reach beyond the domestic markets, i.e., markets of their own countries. Producers can sell their produce not only in markets located within the country but can also compete in markets located in other countries of the world. Similarly, for the buyers, import of goods produced in another country is one way of expanding the choice of goods beyond what is domestically produced.

Source C – The struggle for fair globalisation

In the past few years, massive campaigns and representation by people's organisations have influenced important decisions relating to trade and investments at the WTO. This has demonstrated that people also can play an important role in the struggle for fair globalisation.

(29.1) **स्रोत A – वैश्वीकरण और भारतीय अर्थव्यवस्था**

वैश्वीकरण का प्रभाव उपभोक्ताओं पर कैसे दिखाई पड़ता है ?

(29.2) **स्रोत B – विदेशी व्यापार और बाज़ारों का एकीकरण**

विदेशी व्यापार बाज़ारों को किस प्रकार एकीकृत करता है ? स्पष्ट कीजिए ।

(29.3) **स्रोत C – न्यायसंगत वैश्वीकरण के लिए संघर्ष**

न्यायसंगत वैश्वीकरण के संघर्ष में लोग कैसे महत्त्वपूर्ण भूमिका निभाते हैं ? स्पष्ट कीजिए ।

30. भारतीय रेल जाल के वितरण प्रतिरूप को प्रभावित करने वाले भू-आकृतिक और आर्थिक कारकों का वर्णन कीजिए । *5*

अथवा

सड़क परिवहन की बढ़ती महत्ता का वर्णन कीजिए । *5*

31. "लोकतंत्र में राजनीतिक दल एक महत्त्वपूर्ण भूमिका निभाते हैं ।" कथन की पुष्टि उदाहरण सहित कीजिए । *5*

32. द्वितीय विश्व युद्धोत्तर बंदोबस्त में ब्रेटन वुड्स संस्थानों की भूमिका को स्पष्ट कीजिए । *5*

अथवा

उन तरीकों की व्याख्या कीजिए जिनके द्वारा ब्रिटिश निर्माताओं ने सम्पूर्ण भारतीय बाज़ार पर कब्जा करने के प्रयास किए । *5*

33. "विभिन्न लोगों के विकास के विभिन्न लक्ष्य होते हैं ।" इस कथन को स्पष्ट कीजिए । *5*

34. "लोकतंत्र नागरिकों की गरिमा और आज़ादी को बढ़ावा देता है ।" कथन की परख कीजिए । *5*

अथवा

"लोकतंत्र बेहतर परिणाम देने के लिए सबसे उपयुक्त है ।" कथन की परख कीजिए । *5*

खण्ड घ

35. (a) दो स्थान 'A' और 'B' दिए गए **भारत** के राजनीतिक रेखा-मानचित्र (पृष्ठ 19 पर) में अंकित किए गए हैं । इन स्थानों को निम्नलिखित जानकारी की सहायता से पहचानिए और उनके सही नाम उनके निकट खींची गईं रेखाओं पर लिखिए : *1×2=2*

(A) वह स्थान जहाँ भारतीय राष्ट्रीय काँग्रेस का 1927 में अधिवेशन हुआ था ।

(B) वह स्थान जहाँ असहयोग आंदोलन को हिंसा के कारण बीच में रोकना पड़ा ।

(29.1) **Source A – Globalisation and the Indian economy**

How is the impact of globalisation visible on consumers ?

(29.2) **Source B – Foreign trade and integration of markets**

How does foreign trade integrate the markets ? Explain.

(29.3) **Source C – The struggle for fair globalisation**

How do people play an important role in the struggle for fair globalisation ? Explain.

30. Describe the physical and economic factors that influenced the distribution pattern of the Indian Railways network. *5*

OR

Describe the growing importance of road transport. *5*

31. "Political parties play an important role in democracy." Support the statement with examples. *5*

32. Explain the role of Bretton Woods institutions in post-Second World War settlement. *5*

OR

Explain the ways through which British manufacturers attempted to take over the Indian market. *5*

33. "Different people have different goals of development." Explain the statement. *5*

34. "Democracy promotes dignity and freedom of the people." Examine the statement. *5*

OR

"Democracy is best suited to produce better results." Examine the statement. *5*

SECTION D

35. (a) Two places 'A' and 'B' are marked on the given political outline map of **India** (on page 19). Identify these places with the help of the following information and write their correct names on the lines marked near them : *1×2=2*

(A) The place where the Indian National Congress session was held in 1927.

(B) The place where the Non-Cooperation Movement ended abruptly due to violence.

(b) इसी दिए गए **भारत** के राजनीतिक रेखा-मानचित्र में निम्नलिखित में से ***किन्हीं चार*** को उपयुक्त चिह्नों से दर्शाइए और उनके नाम लिखिए : *1×4=4*

(i) हल्दिया — समुद्री पत्तन

(ii) पुणे — सॉफ्टवेयर टेक्नोलॉजी पार्क

(iii) भिलाई — लोहा एवं इस्पात संयंत्र

(iv) काकरापारा — आण्विक ऊर्जा संयंत्र

(v) हीराकुड — बाँध

(vi) इंदिरा गाँधी हवाई पत्तन — अन्तर्राष्ट्रीय हवाई पत्तन

नोट : *निम्नलिखित प्रश्न केवल **दृष्टिबाधित परीक्षार्थियों** के लिए प्रश्न संख्या 35 के स्थान पर हैं । **किन्हीं छः** प्रश्नों के उत्तर लिखिए :*

(35.1) उस राज्य का नाम लिखिए जहाँ नील की खेती करने वाले किसानों ने सत्याग्रह किया ।

(35.2) उस राज्य का नाम लिखिए जहाँ असहयोग आंदोलन को हिंसा के कारण बीच में रोकना पड़ा ।

(35.3) उस स्थान का नाम लिखिए जहाँ भारतीय राष्ट्रीय काँग्रेस का 1927 में अधिवेशन हुआ ।

(35.4) उस राज्य का नाम लिखिए जहाँ हल्दिया समुद्री पत्तन स्थित है ।

(35.5) उस राज्य का नाम लिखिए जहाँ पुणे सॉफ्टवेयर टेक्नोलॉजी पार्क स्थित है ।

(35.6) उस राज्य का नाम लिखिए जहाँ काकरापारा आण्विक ऊर्जा संयंत्र स्थित है ।

(35.7) उस राज्य का नाम लिखिए जहाँ हीराकुड बाँध स्थित है ।

(35.8) भारत के सबसे उत्तरी अन्तर्राष्ट्रीय हवाई पत्तन का नाम लिखिए । *1×6=6*

(b) Locate and label ***any four*** of the following with appropriate symbols on the same given political outline map of **India** : *1×4=4*

(i) Haldia — Sea-port

(ii) Pune — Software Technology Park

(iii) Bhilai — Iron and Steel Plant

(iv) Kakrapara — Nuclear Power Plant

(v) Hirakud — Dam

(vi) Indira Gandhi Airport — International Airport

Note : *The following questions are for the* ***Visually Impaired Candidates*** *only, in lieu of Q. No. 35. Attempt* ***any six*** *questions :*

(35.1) Name the State where the Indigo planters organized Satyagraha.

(35.2) Name the State where the Non-Cooperation Movement ended abruptly due to violence.

(35.3) Name the place where the Indian National Congress session was held in 1927.

(35.4) Name the State where Haldia sea-port is located.

(35.5) Name the State where Pune Software Technology Park is located.

(35.6) Name the State where Kakrapara Nuclear Power Plant is located.

(35.7) Name the State where Hirakud Dam is located.

(35.8) Name the northernmost International Airport of India. *1×6=6*

प्रश्न सं. 35 के लिए

For question no. 35

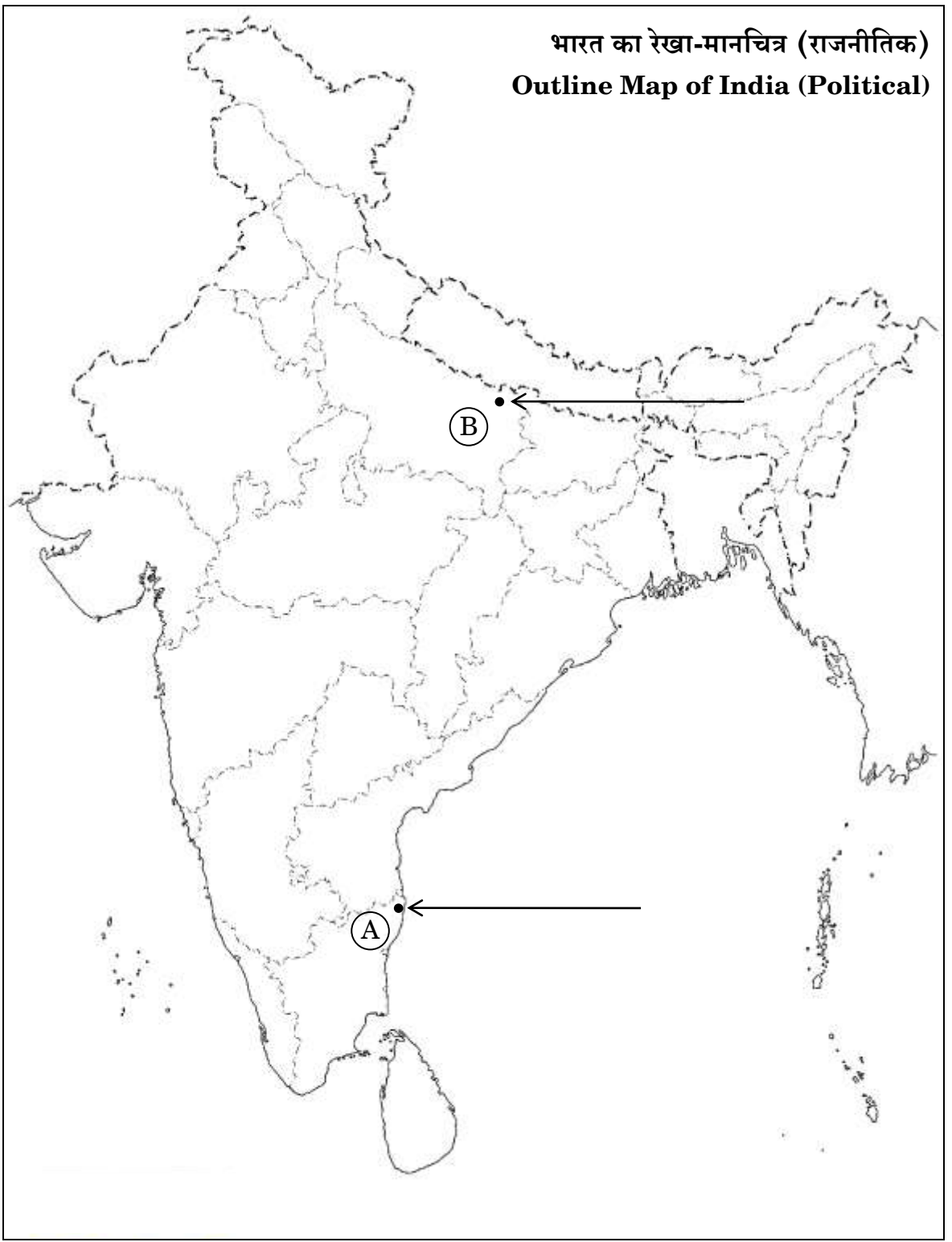